1 **Являются ли тротуары и обочины элементом дороги?**

1. Являются.
2. Являются только обочины.
3. Не являются.

2

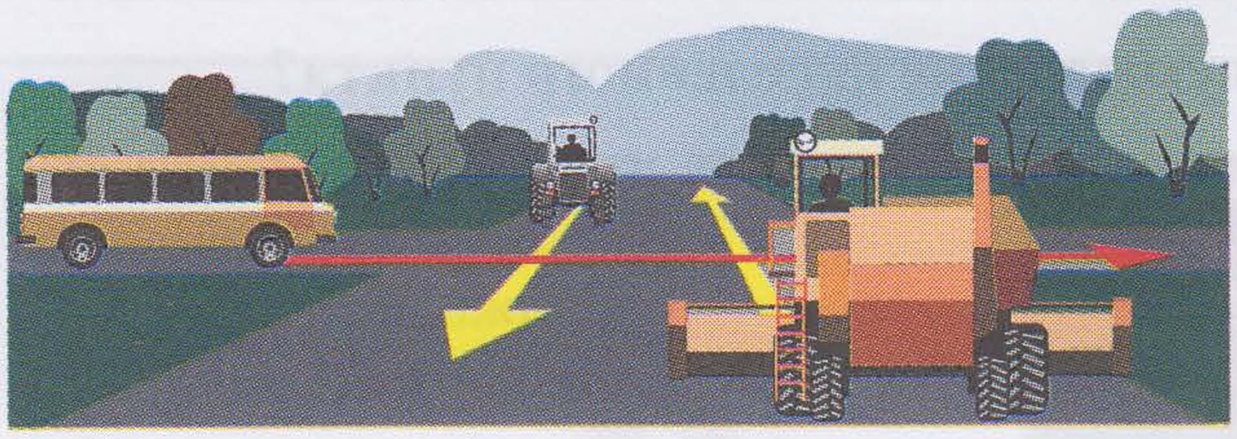

Транспортные средства проедут перекресток в следующем порядке:

1. Автобус, трактор, комбайн.
2. Комбайн, автобус, трактор.
3. Комбайн, одновременно с ним трактор, автобус.

3

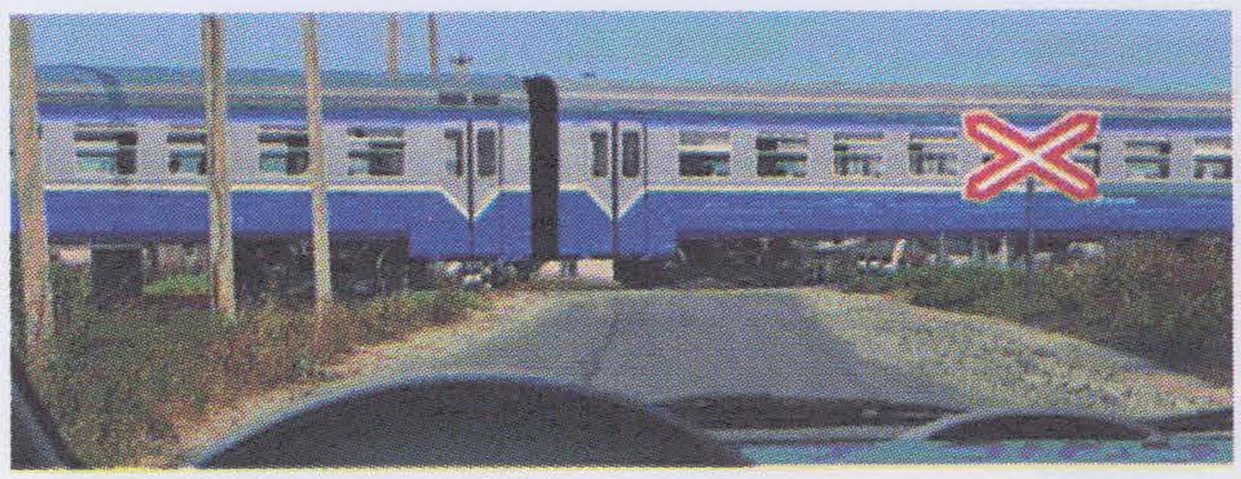

В каком месте должен остановиться водитель самоходной машины в случаях, когда движение через переезд запрещено?

1. Не ближе 5 м до ближайшего рельса.
2. Не ближе 10 м до ближайшего рельса.
3. Непосредственно перед железнодорожным переездом.

4

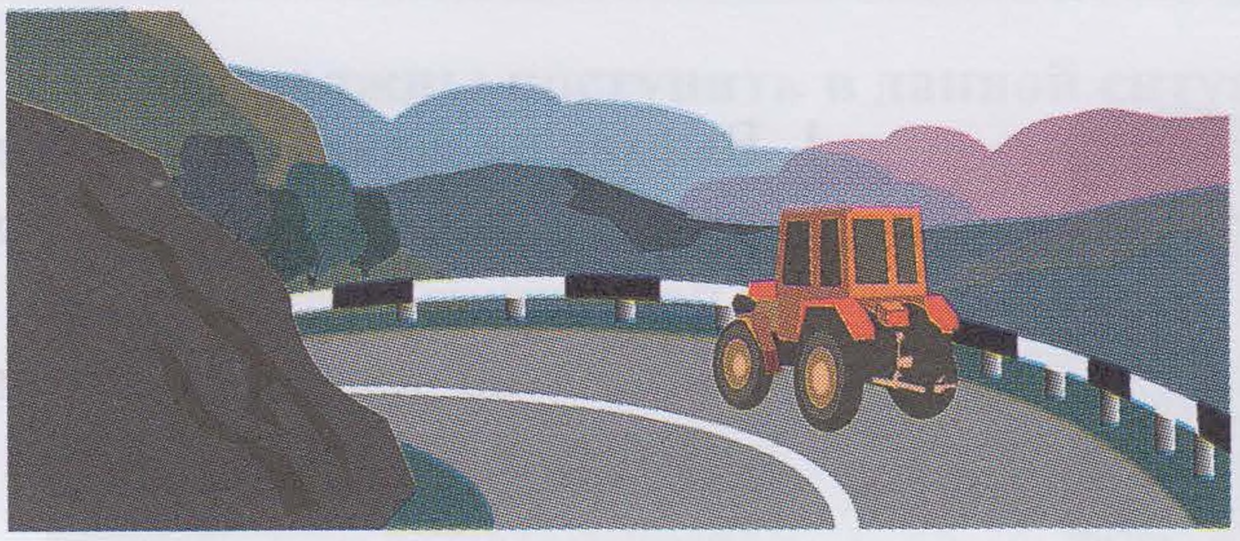

Что обозначает данная вертикальная разметка?

1. Край проезжей части.
2. Радиус поворота.
3. Боковые поверхности ограждений дорог на закруглениях малого радиуса, крутых спусках, других опасных участках.

5

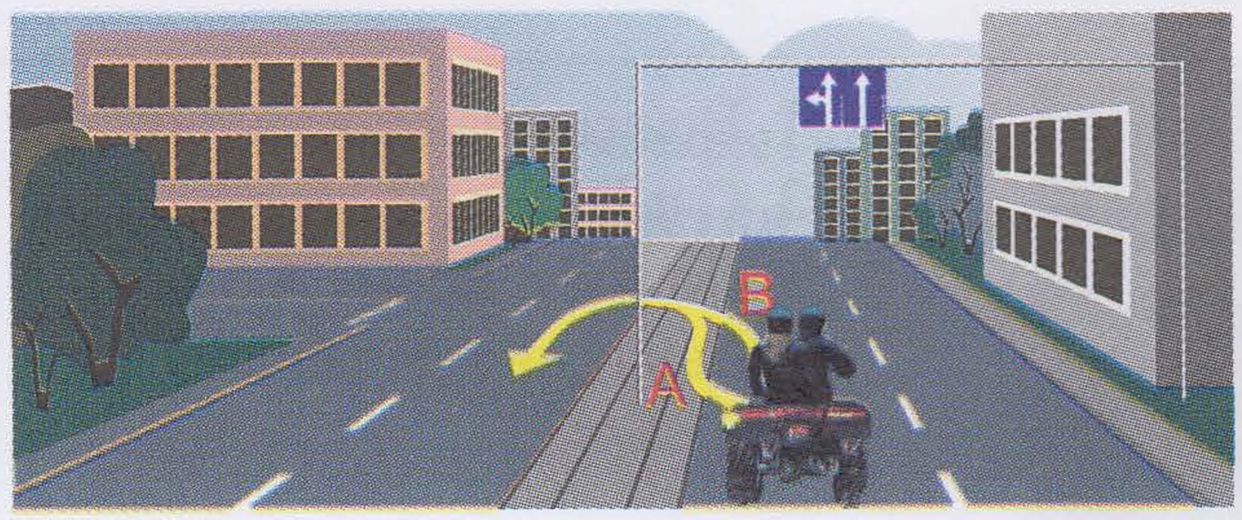

По какой траектории водитель правильно выполнит разворот?

1. А.
2. В.
3. По любой.

6

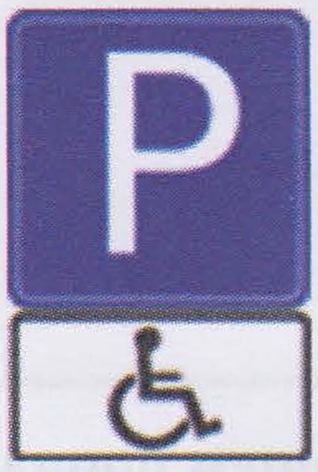

Что означают данные знаки?

1. Парковочное место для мотоколясок и автомобилей, на которых установлен опознавательный знак «Инвалид».
2. Парковочное место, кроме мотоколясок и автомобилей, на которых установлен опознавательный знак «Инвалид».

7

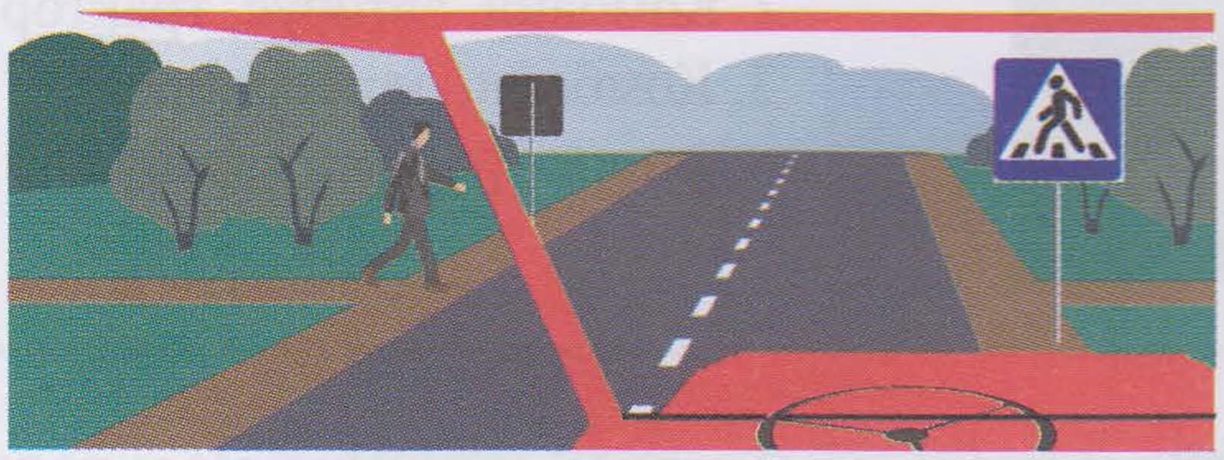

Должны ли Вы уступить дорогу пешеходам вне населенного пункта?

1. Должны.
2. Не должны.

8

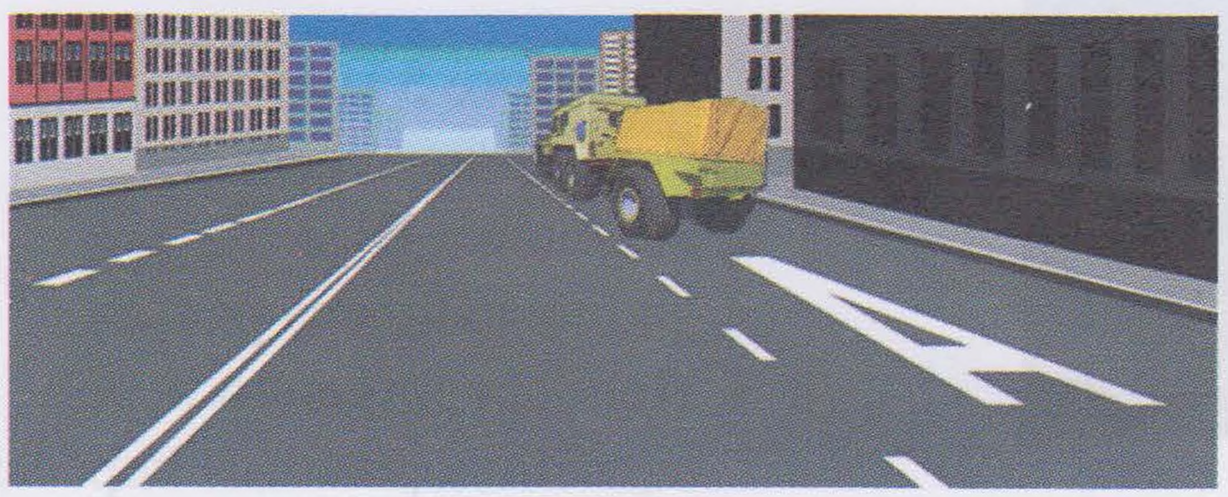

Разрешено ли движение по данной полосе?

1. Разрешено.
2. Запрещено.

9

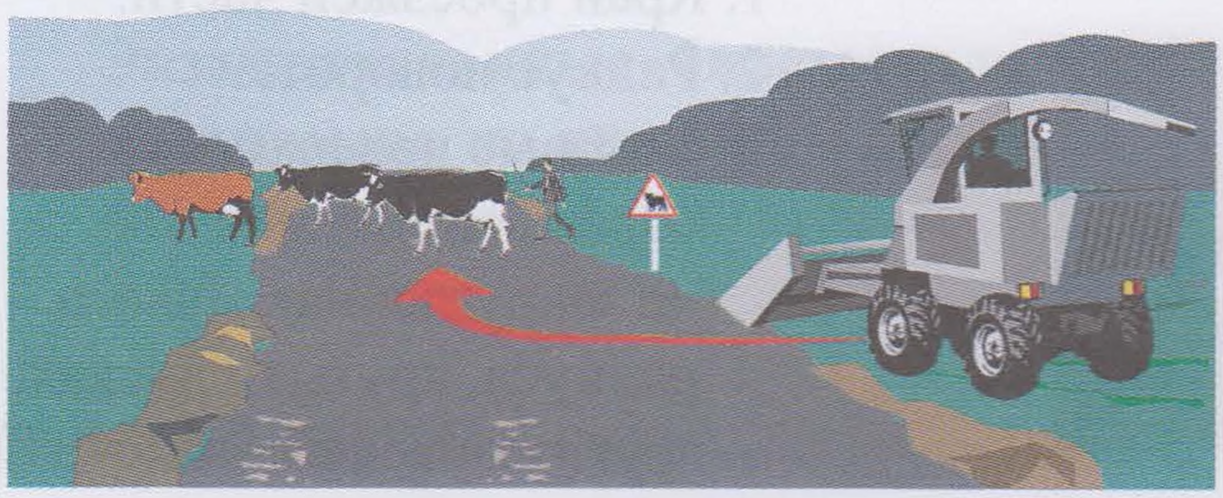

Как должен поступить водитель самоходной машины при выезде на дорогу в данной ситуации?

1. Выехав на дорогу, пропустить движущихся по ней животных и погонщика.
2. Выехать на дорогу, не уступая животным и погонщику.

10

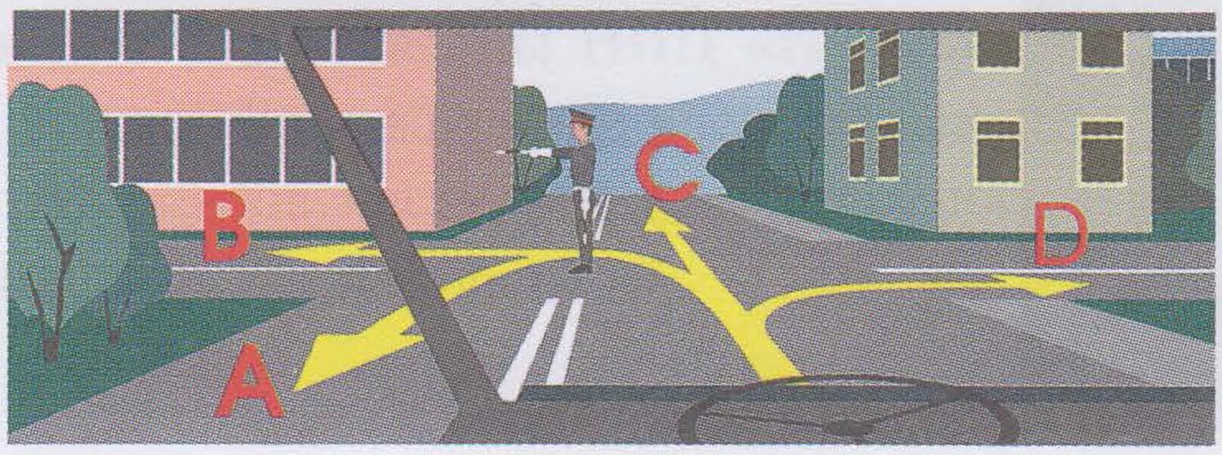

В каких направлениях разрешено продолжить движение?

1. Во всех направлениях.
2. C и D.
3. По всем, кроме A.
4. Движение запрещено.

11

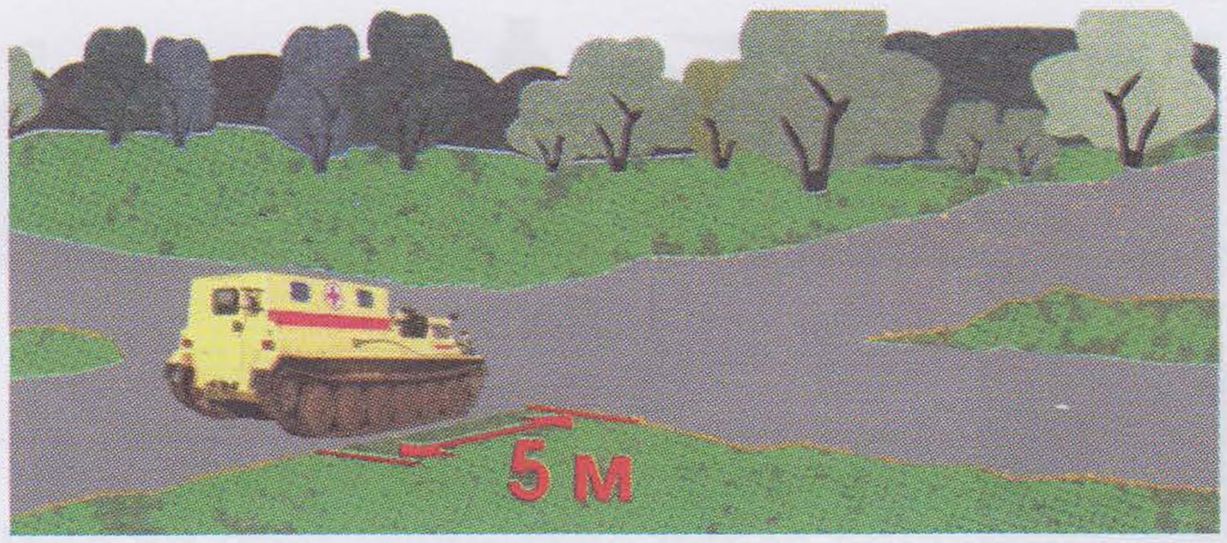

Разрешена ли водителю самоходной машины остановка в данном месте?

1. Разрешена.
2. Запрещена.

12

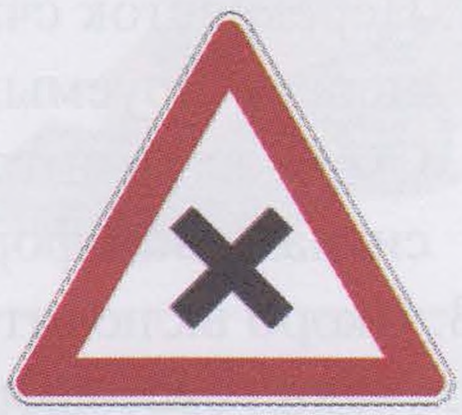

На каком расстоянии до пересечения дорог устанавливается этот знак вне населенного пункта?

1. 20 – 50 м.
2. 50 – 100 м.
3. 100 – 150 м.
4. 150 – 300 м.

13

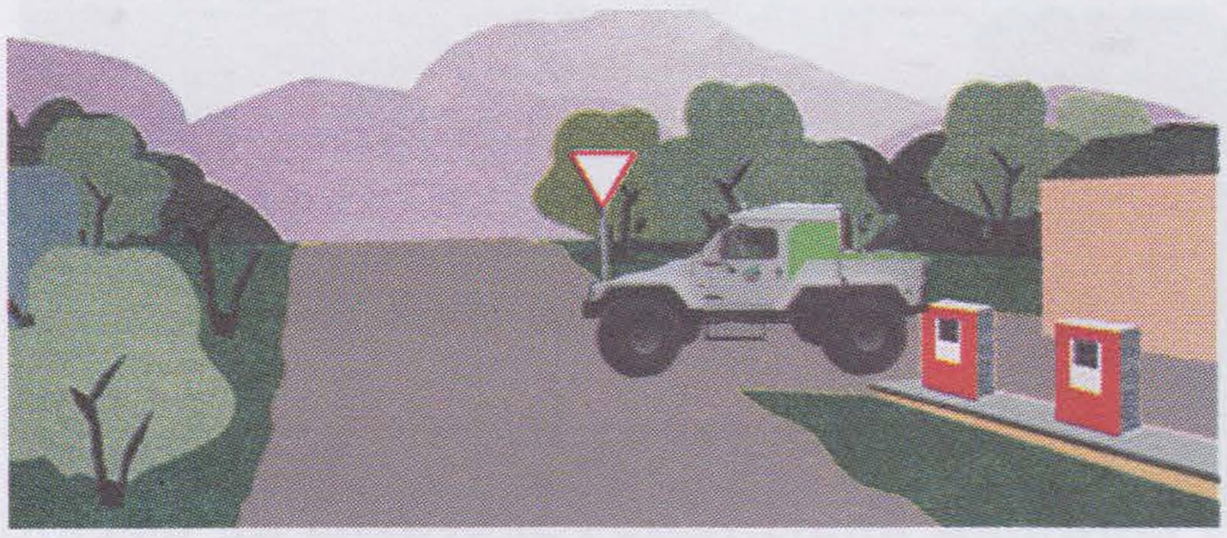

Обязан ли водитель включать указатели поворота, выезжая с бензоколонки?

1. Обязан.
2. Не обязан.
3. По своему усмотрению.

14

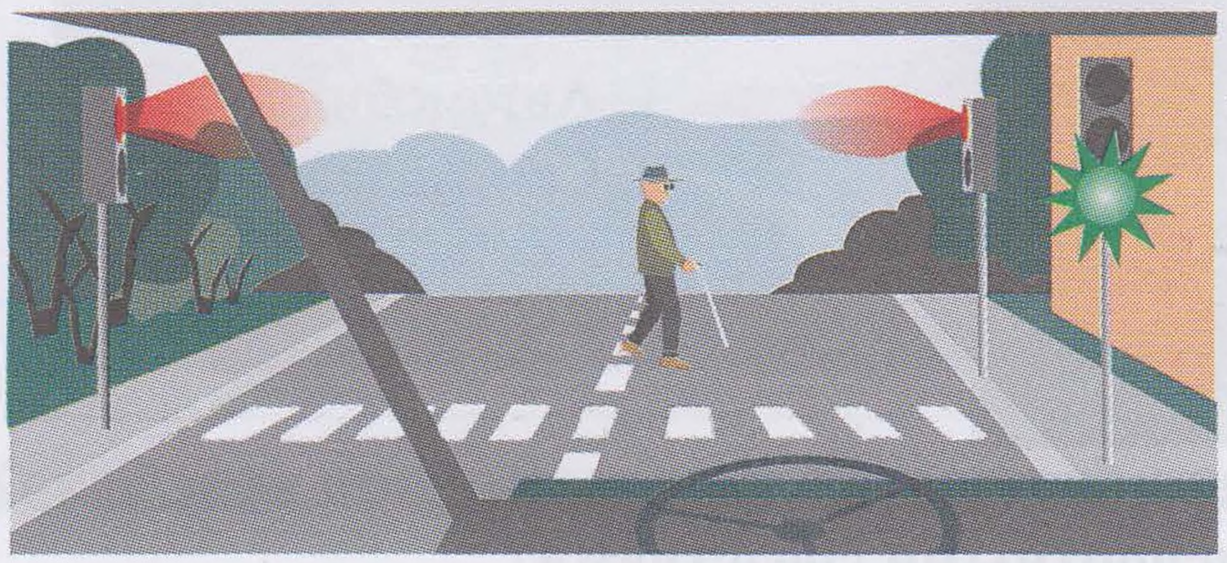

Как Вы должны поступить в данной ситуации?

1. Снизить скорость перед пешеходным переходом.
2. Обязаны пропустить слепых пешеходов, подающих сигнал белой тростью.
3. Продолжить движение, так как горит зеленый, разрешающий, сигнал светофора.

15 **Чем необходимо руководствоваться, если значения временных дорожных знаков и линий разметки противоречат друг другу?**

1. Требованиями линий разметки.
2. Требованиями временных дорожных знаков.
3. Правила эту ситуацию не регламентируют.

16

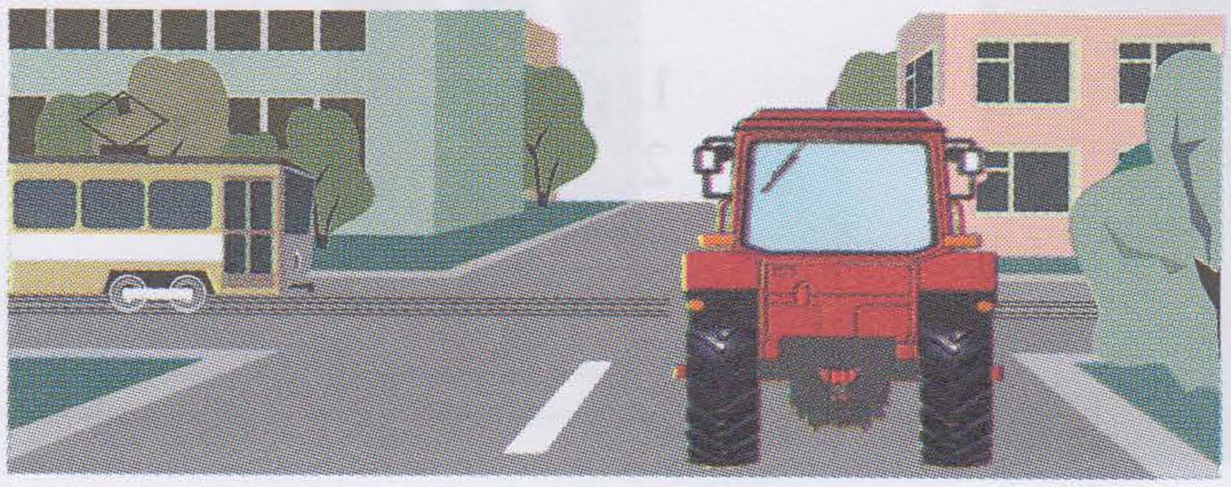

Должен ли водитель трактора уступить дорогу трамваю, приближающемуся слева?

1. Должен.
2. Не должен.

17

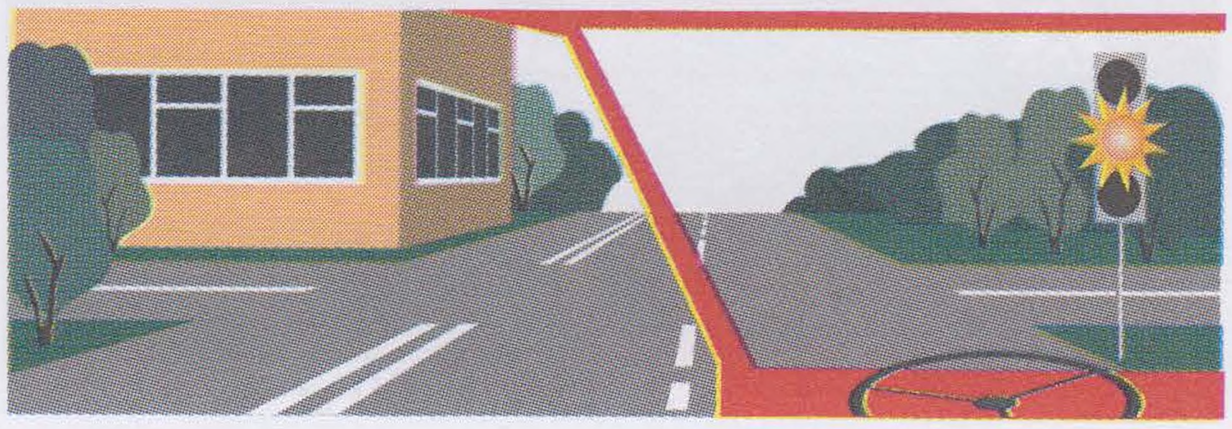

Что означает желтый мигающий сигнал светофора?

1. Перекресток считается нерегулируемым.
2. Скоро включится красный сигнал светофора.
3. Скоро включится зеленый сигнал светофора.

18

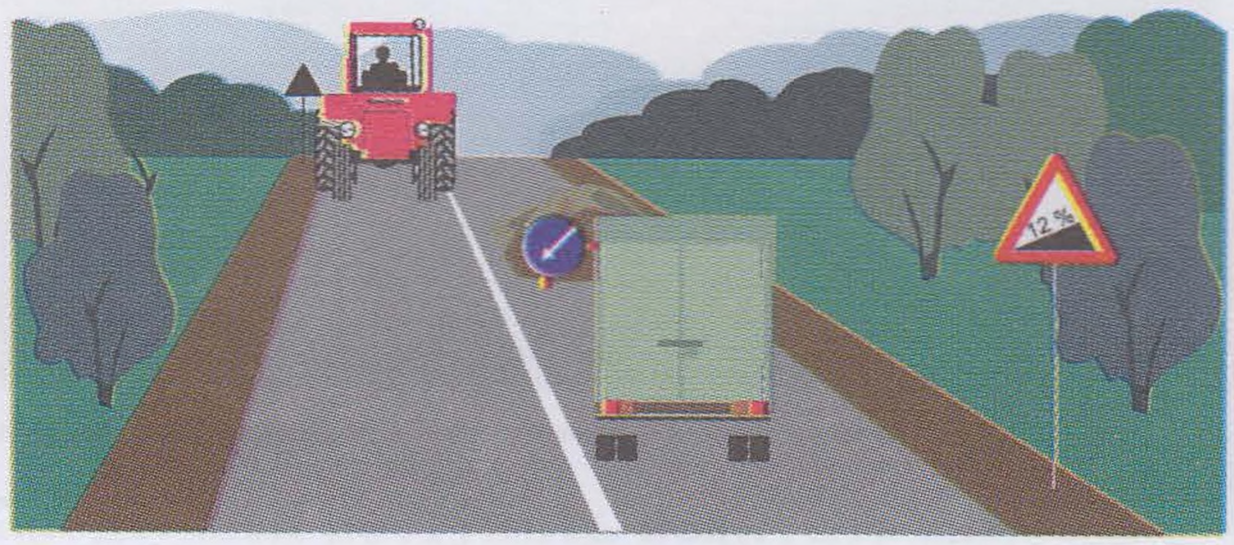

Водитель какого транспортного средства должен проехать первым?

1. Водитель трактора.
2. Водитель грузового автомобиля.

19

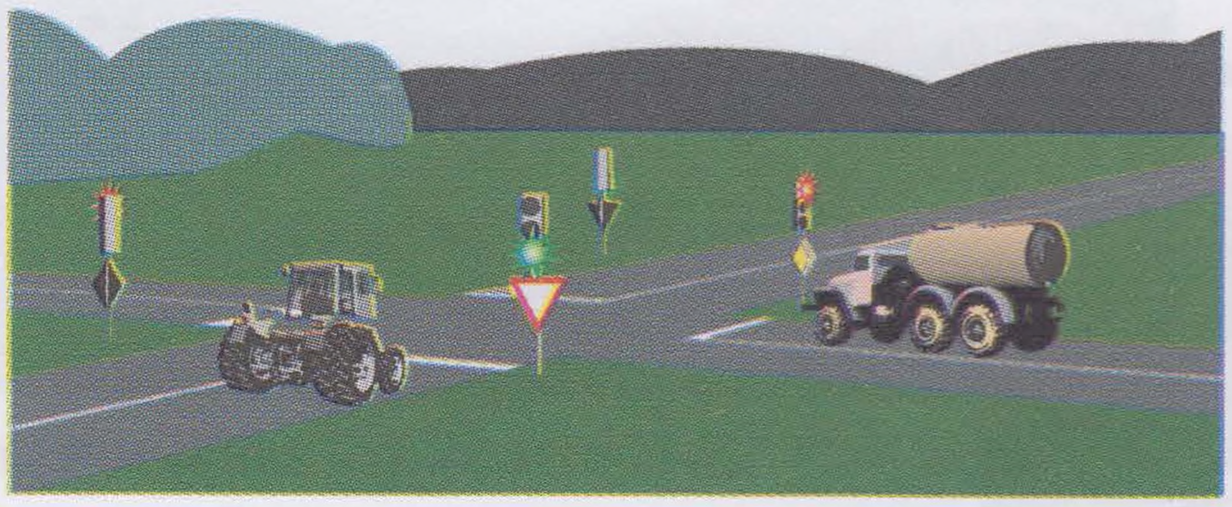

Какое транспортное средство первым проедет перекресток?

1. Автомобиль.
2. Самоходная машина.

20

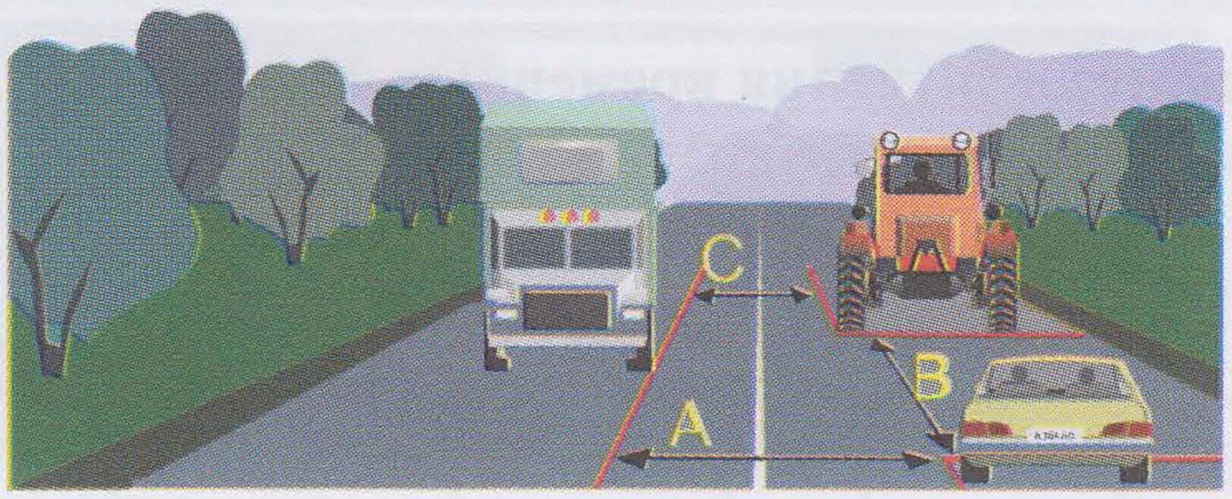

Где указана дистанция между транспортными средствами?

1. А и С.
2. В.
3. А, В и С.

1

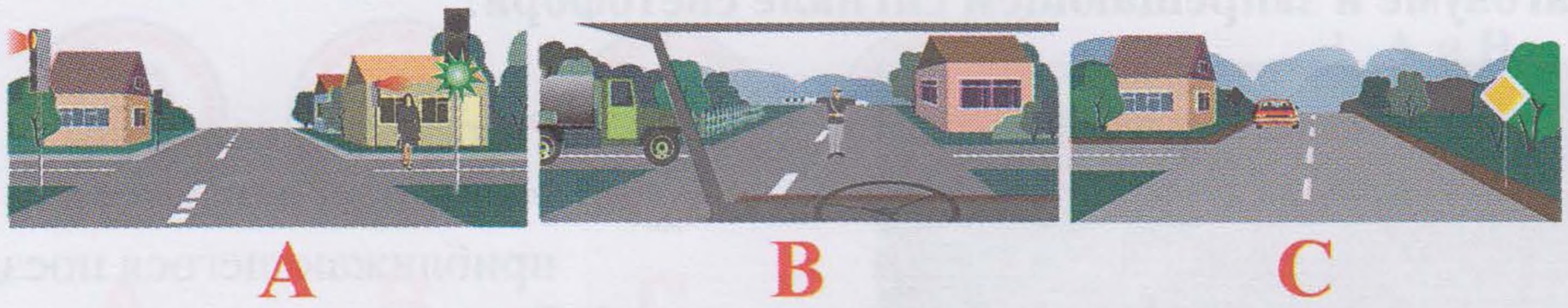

На каком рисунке изображен регулируемый перекресток?

1. A.
2. B.
3. C.
4. A и B.

2

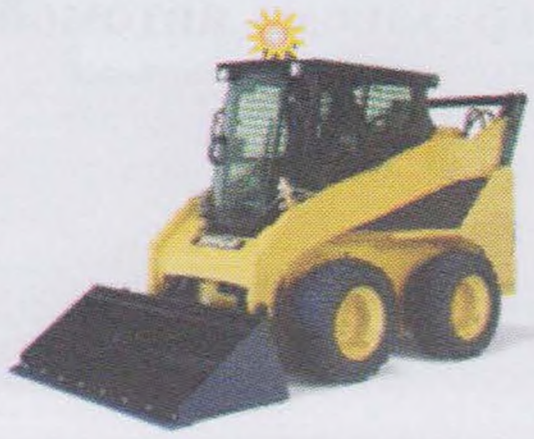

Дает ли преимущество перед другими участниками движения включенный проблесковый маячок оранжевого или желтого цвета?

1. Дает.
2. Не дает.

3

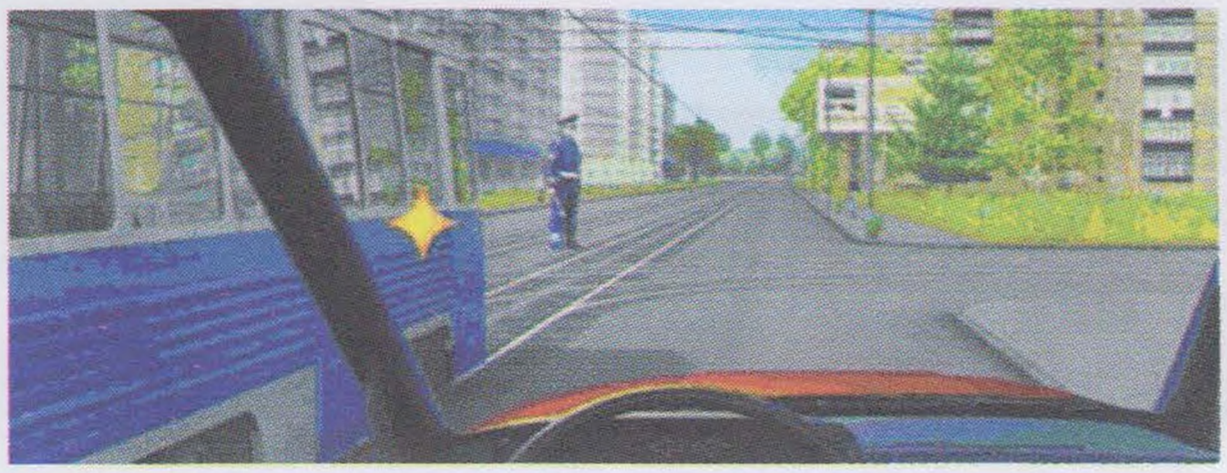

Вы намерены проехать перекресток в прямом направлении.

1. Проедете перекресток первым.
2. Уступите дорогу трамваю.

4

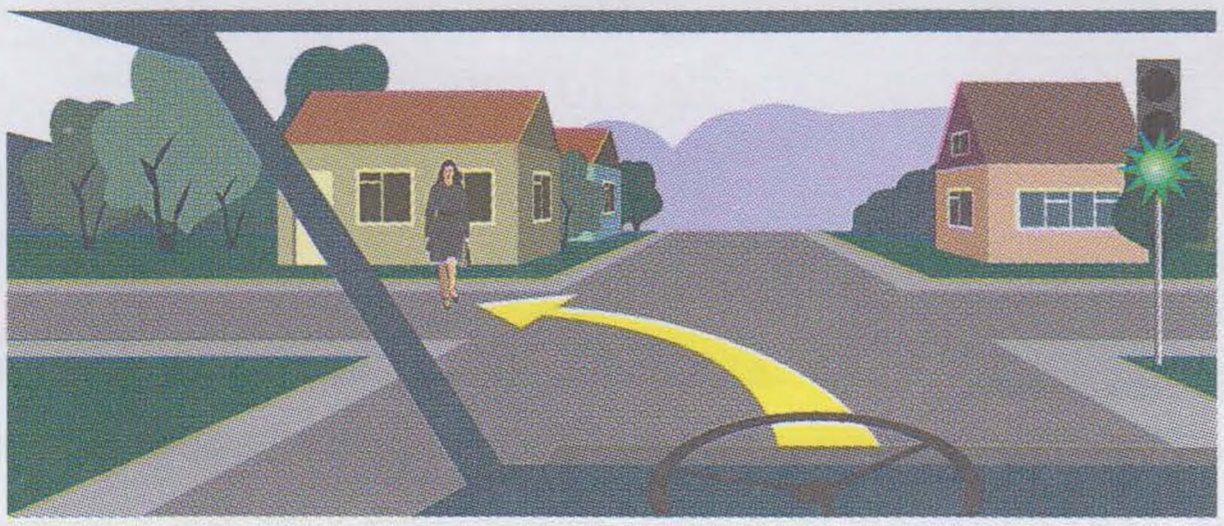

Должен ли водитель самоходной машины уступить дорогу пешеходам при повороте налево?

1. Должен.
2. Не должен.

5

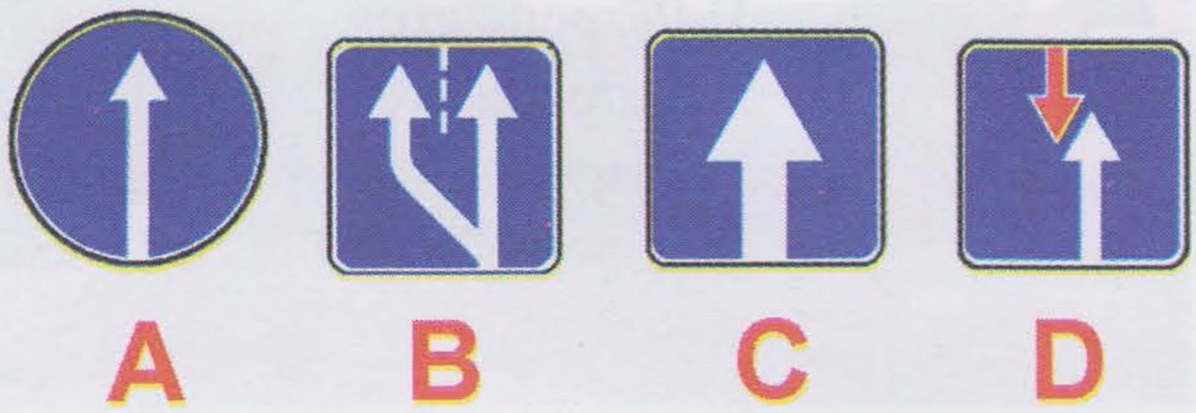

Какой знак означает дорогу с односторонним движением?

1. A.
2. B.
3. C.
4. D.

6

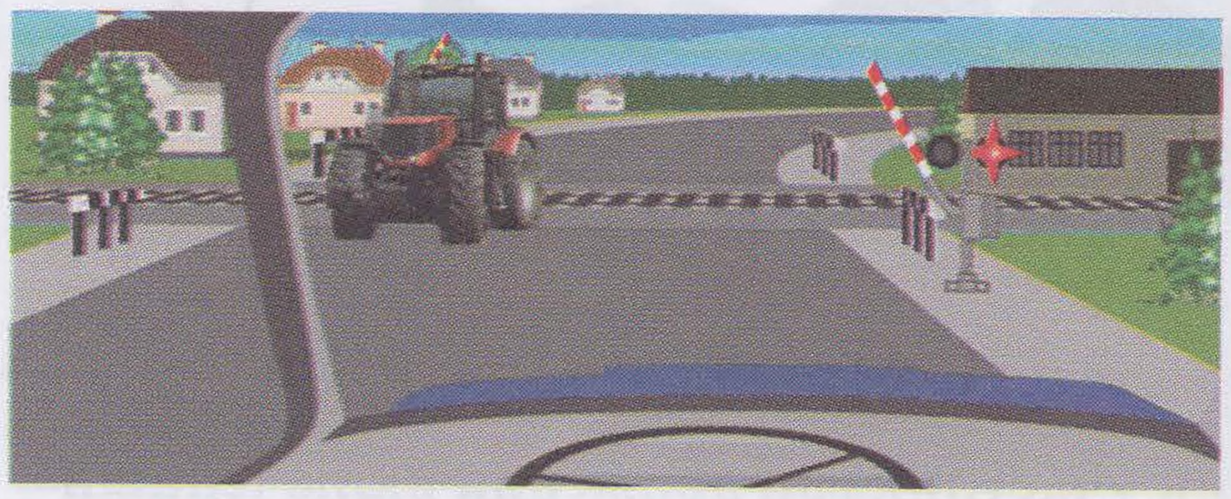

Разрешено ли продолжение движения через железнодорожный переезд при открытом шлагбауме и запрещающем сигнале светофора?

1. Разрешено, если Вы убедились в отсутствии приближающегося поезда.
2. Запрещено.

7

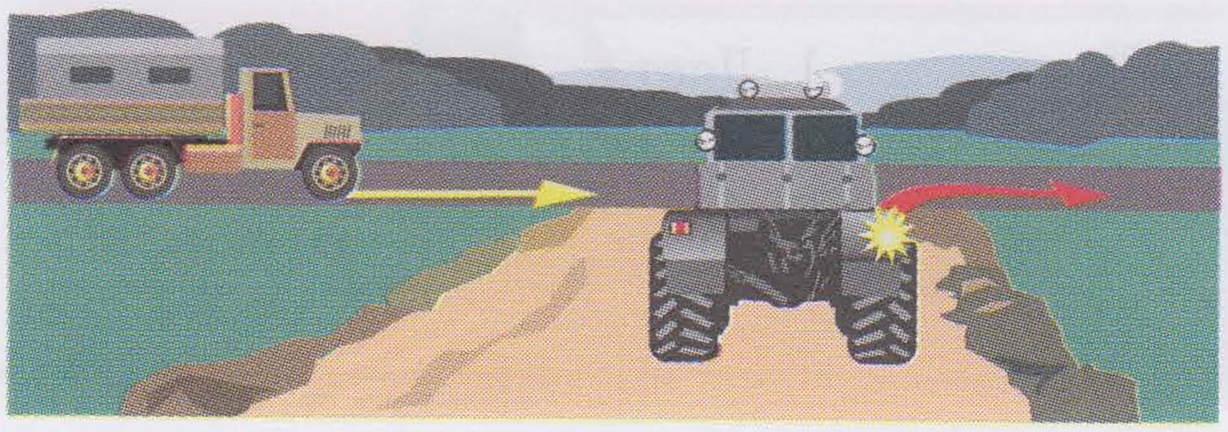

Должен ли водитель трактора уступить дорогу грузовому автомобилю?

1. Должен.
2. Не должен.

8

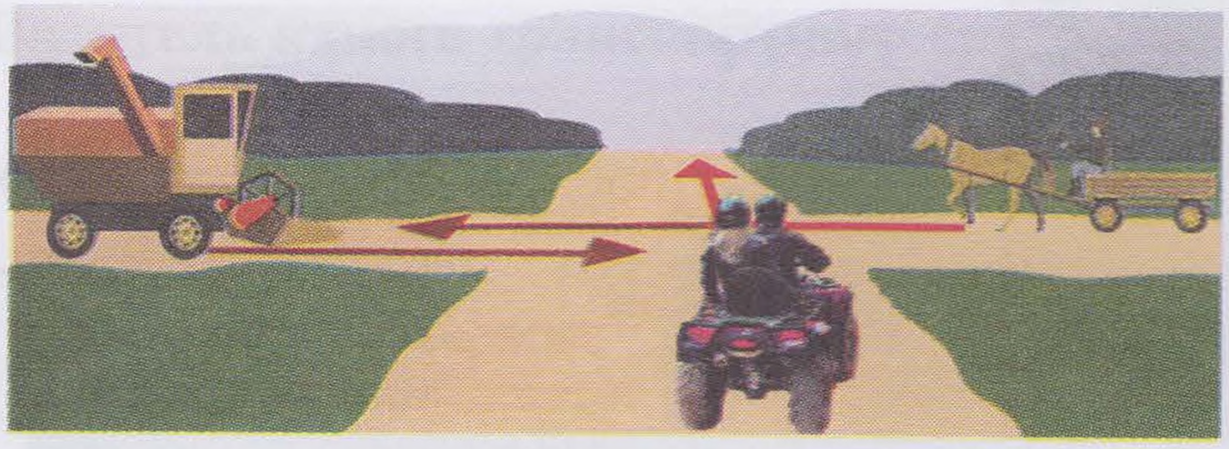

Последним перекресток проедет:

1. Гужевая повозка.
2. Комбайн.
3. Внедорожное мотосредство.

9

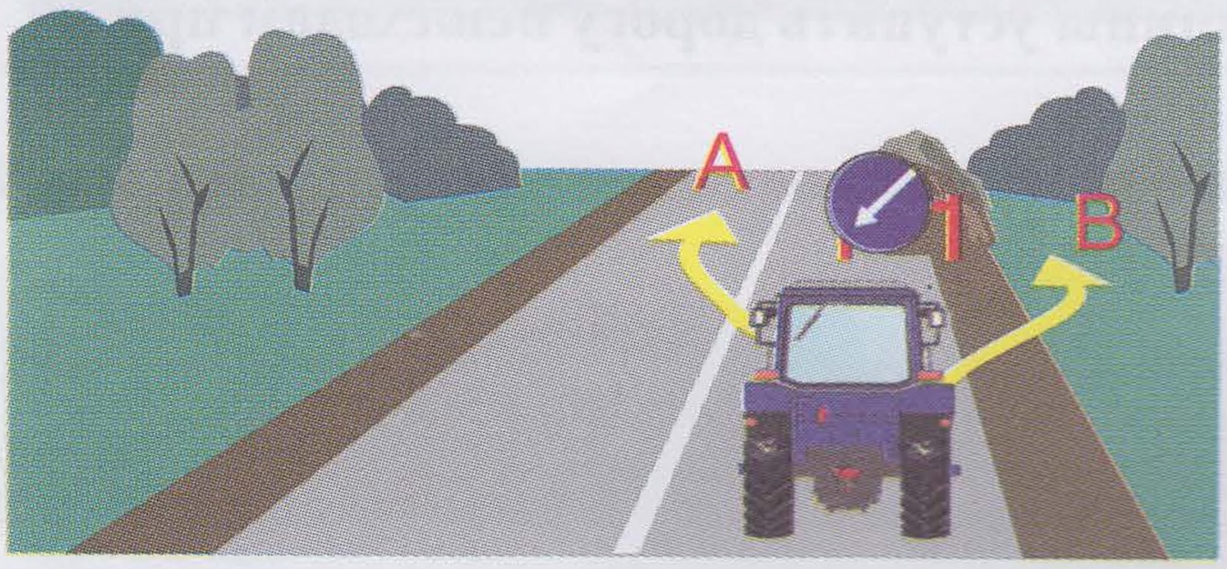

По какой траектории водитель самоходной машины может объехать препятствие?

1. По траектории А.
2. По траектории В.
3. По любой.

10

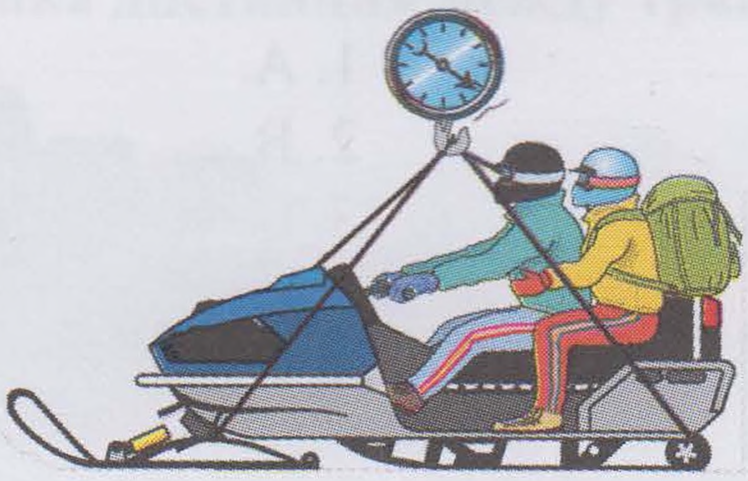

Разрешается ли превышение установленной полной массы внедорожного мототранспортного средства?

1. Разрешается.
2. Запрещается.
3. Разрешается при движении со скоростью не более 10 км/ч.

11

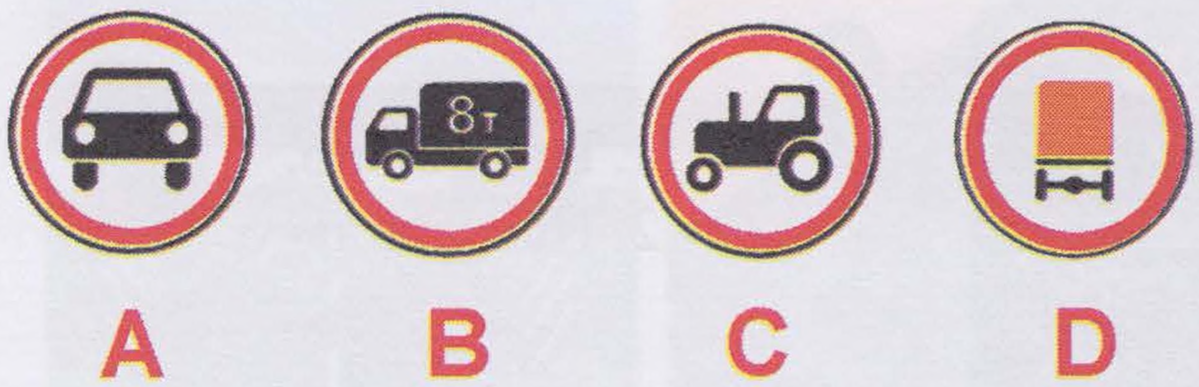

Какие знаки запрещают движение тракторов и самоходных машин?

1. A и B.
2. B и C.
3. C и D.
4. Все, кроме D.
5. Только C.

12

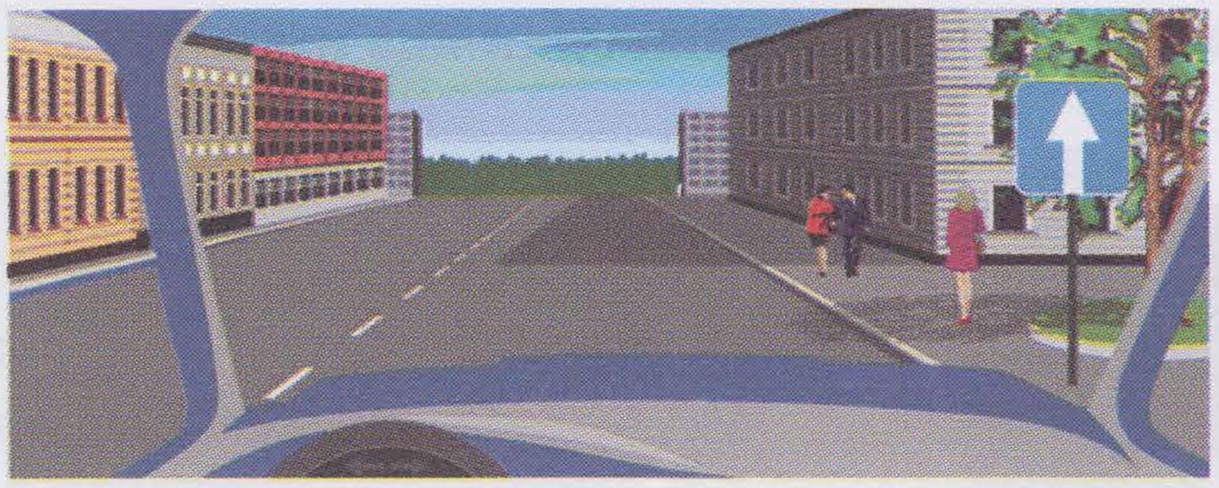

Разрешен ли разворот на участках дорог, обозначенных этим знаком?

1. Разрешен только в населенных пунктах.
2. Разрешен только при видимости дороги более 100 м.
3. Не разрешен.

13

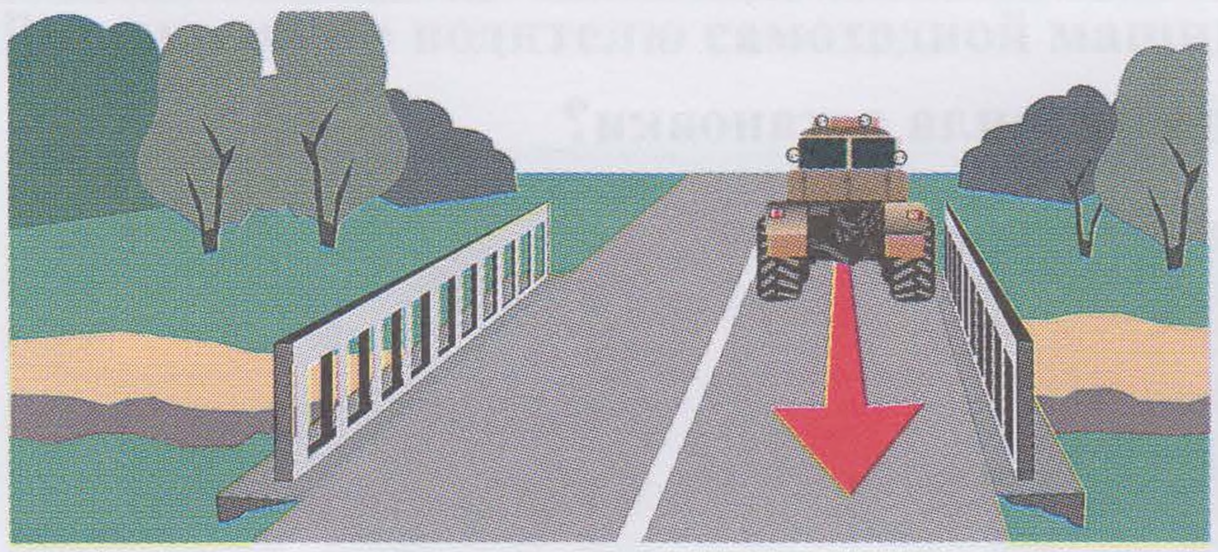

Разрешено ли движение задним ходом на мосту?

1. Разрешено.
2. Запрещено.
3. По усмотрению водителя.

14

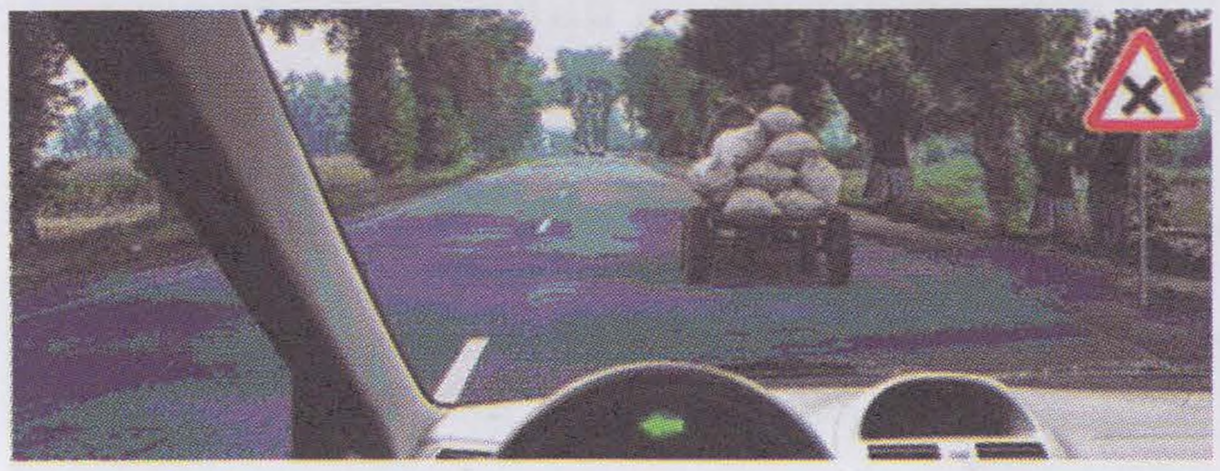

Разрешен ли Вам обгон в данной ситуации?

1. Да.
2. Да, если обгон будет завершен до перекрестка.
3. Нет.

15

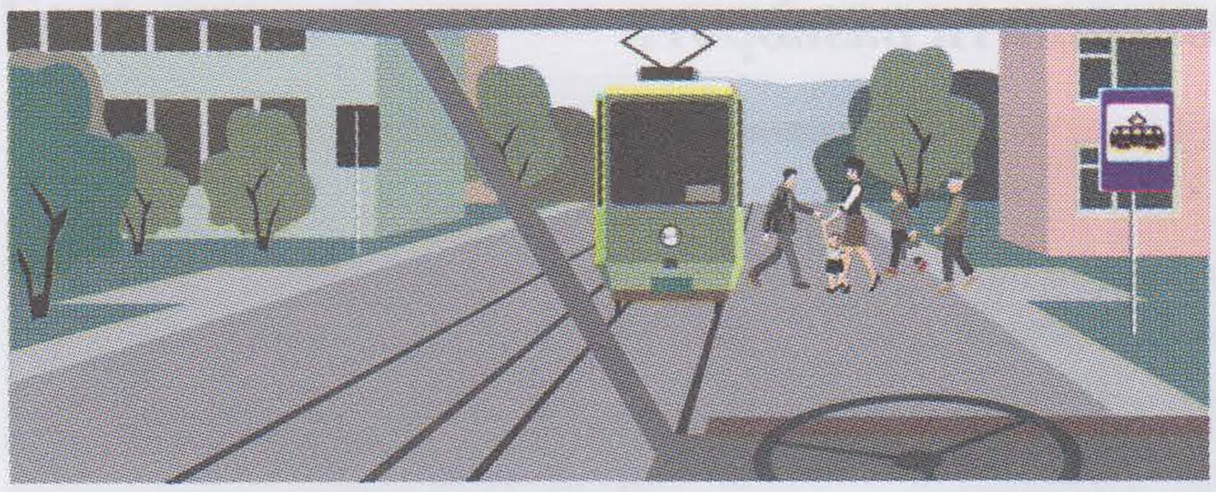

Должны ли Вы уступить дорогу пешеходам, идущим к остановившемуся на остановке трамваю?

1. Должны.
2. Не должны.

16

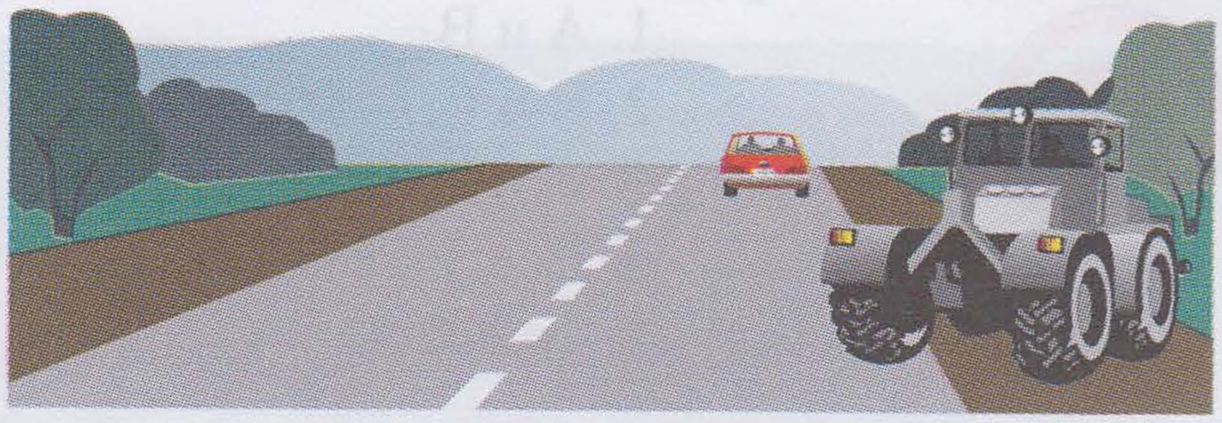

Правильно ли остановился водитель самоходной машины?

1. Правильно.
2. Неправильно.

17

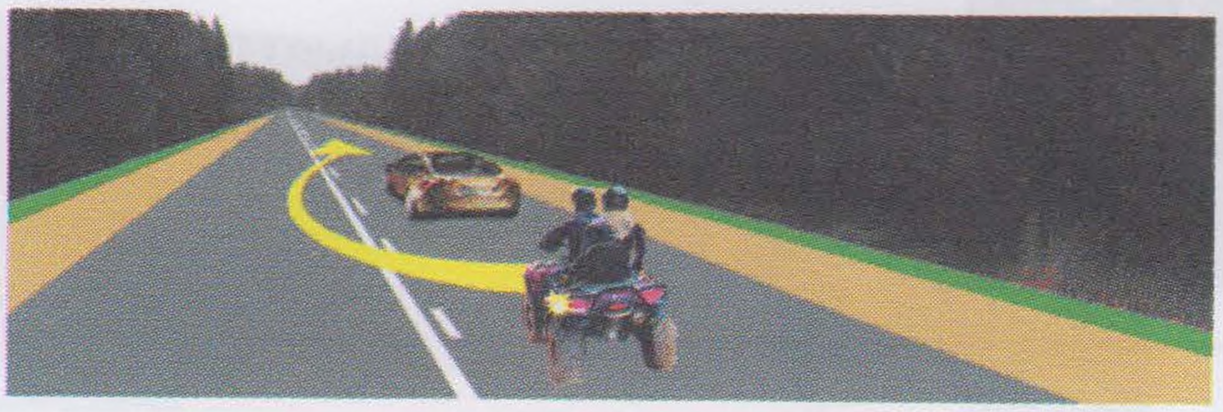

Когда могут применяться звуковые сигналы при движении вне населенных пунктах?

1. Только для предупреждения других водителей об обгоне.
2. Для предотвращения дорожно-транспортного происшествия.
3. Верно п.1, 2.

18

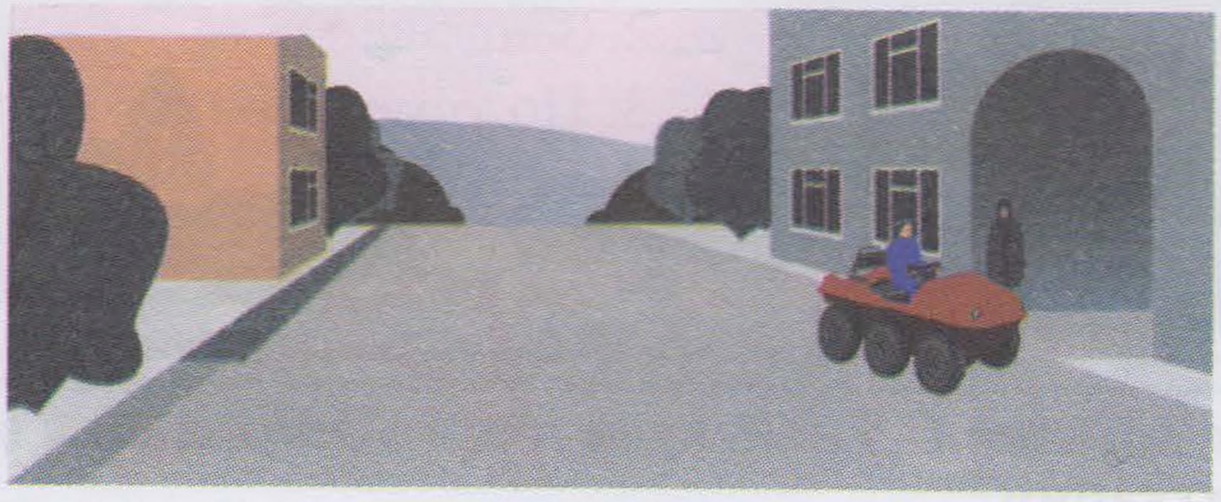

Нарушил ли водитель мотовездехода правила остановки?

1. Нарушил.
2. Не нарушил.

19

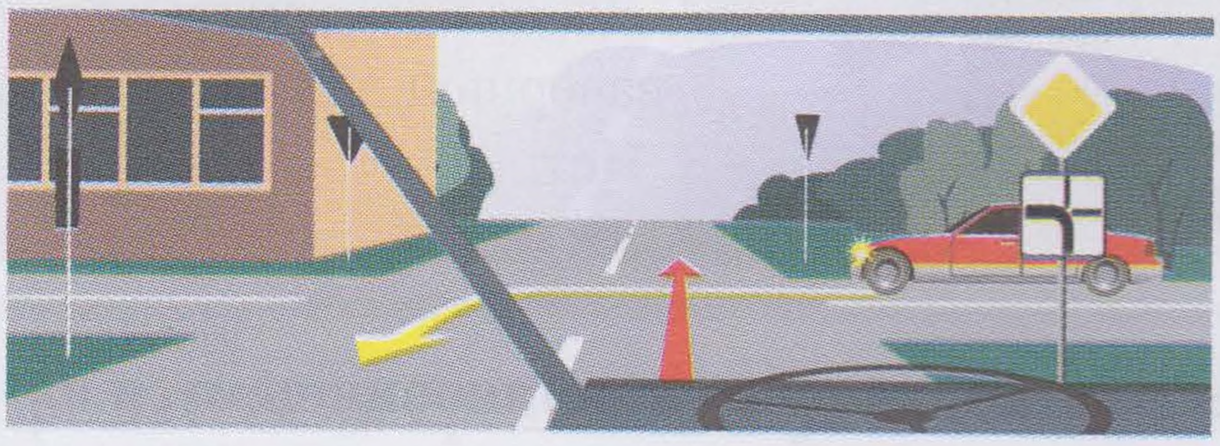

Должны ли Вы уступить дорогу легковому автомобилю?

1. Должны.
2. Не должны.

20

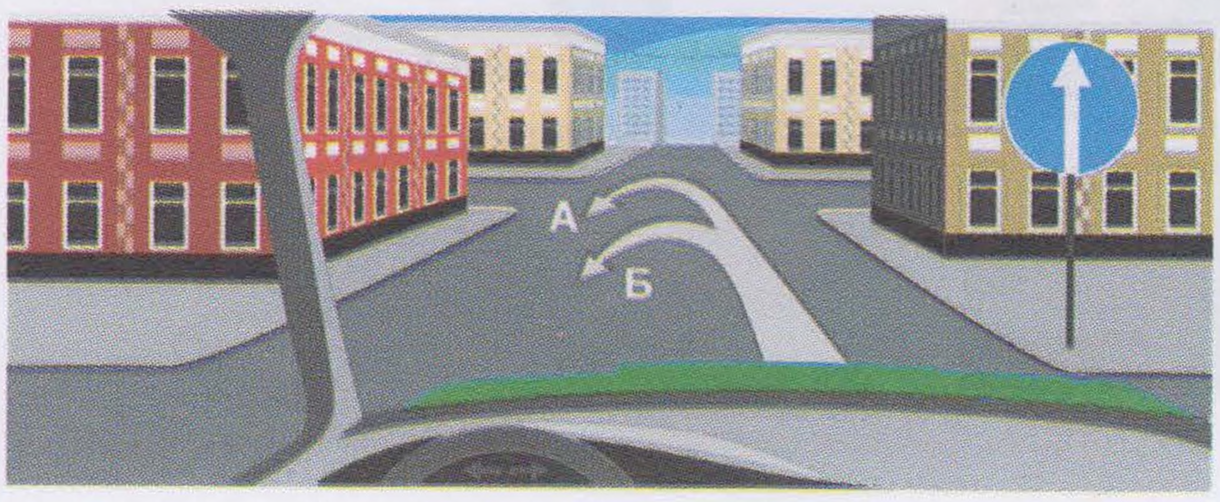

По какой траектории Вы можете совершить разворот?

1. А.
2. В.
3. А и В.

1 На каких рисунках изображён перекрёсток?

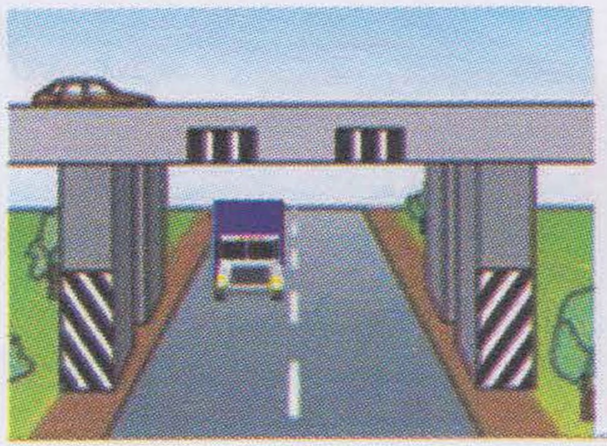

а

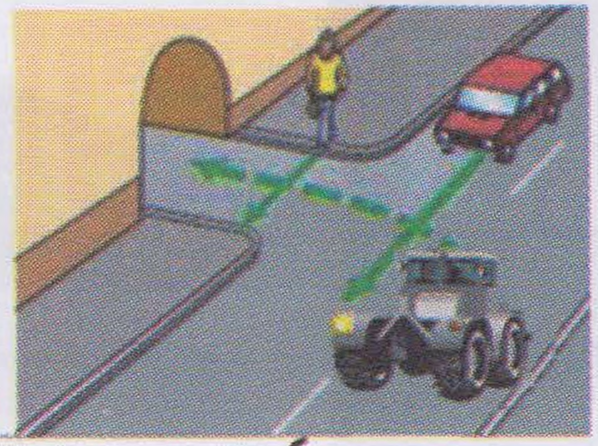

б

1. На левом (а).
2. На правом (б).
3. На обоих.
4. Ни на одном.

2 Разрешено ли водителю мотовездехода остановиться в данном месте?

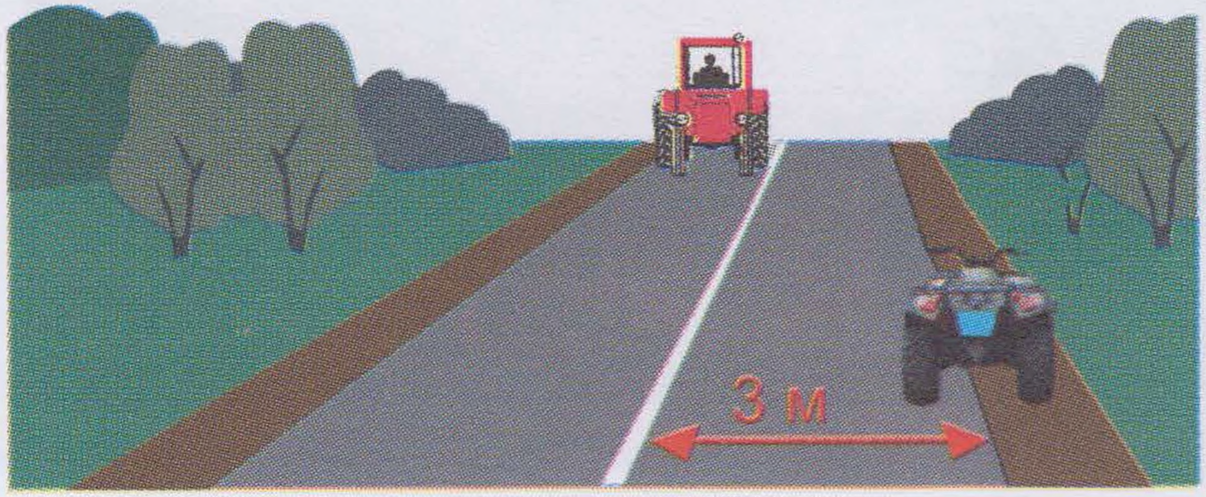

1. Разрешено.
2. Запрещено.

3 Разрешено ли водителю самоходной машины продолжить движение прямо?

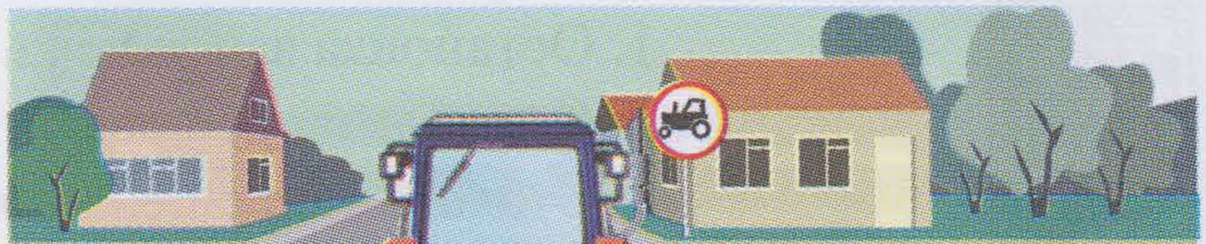

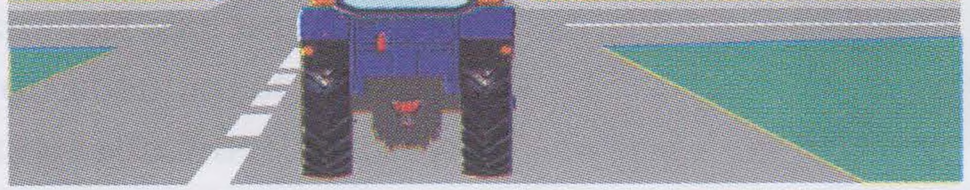

1. Разрешено.
2. Запрещено.
3. Разрешено, если он обслуживает

предприятия, находящиеся в обозначенной зоне, или граждан, проживающих в обозначенной зоне.

4

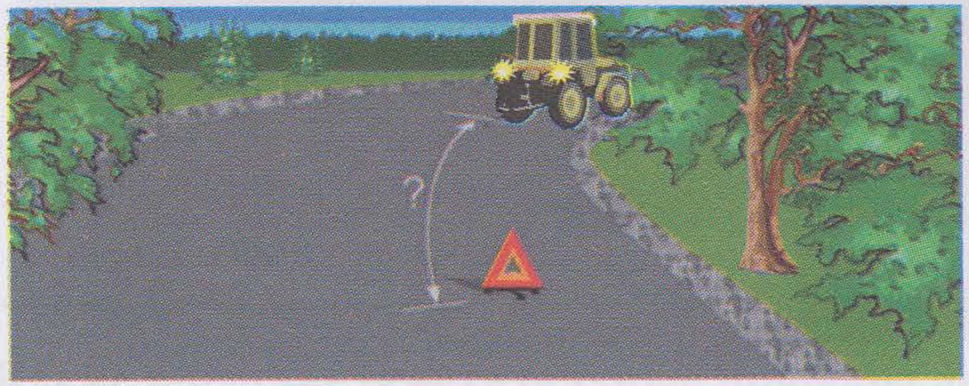

На каком расстоянии от неисправного транспортного средства водитель должен выставить знак аварийной остановки вне населенного пункта?

1. Не менее 15 м.
2. Не менее 30 м.
3. Не менее 40 м.
4. Не менее 50 м.

5

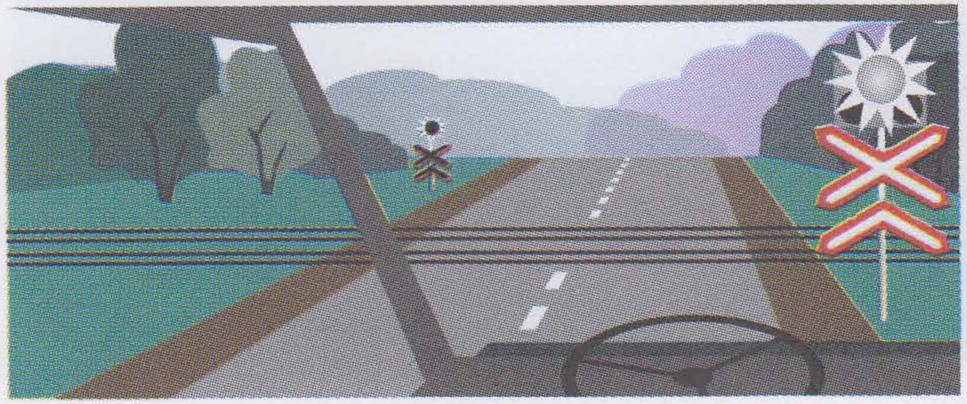

Бело-лунный сигнал светофора на железнодорожном переезде:

1. Разрешает движение.
2. Разрешает движение при отсутствии приближающегося к переезду поезда.
3. Запрещает движение.

6

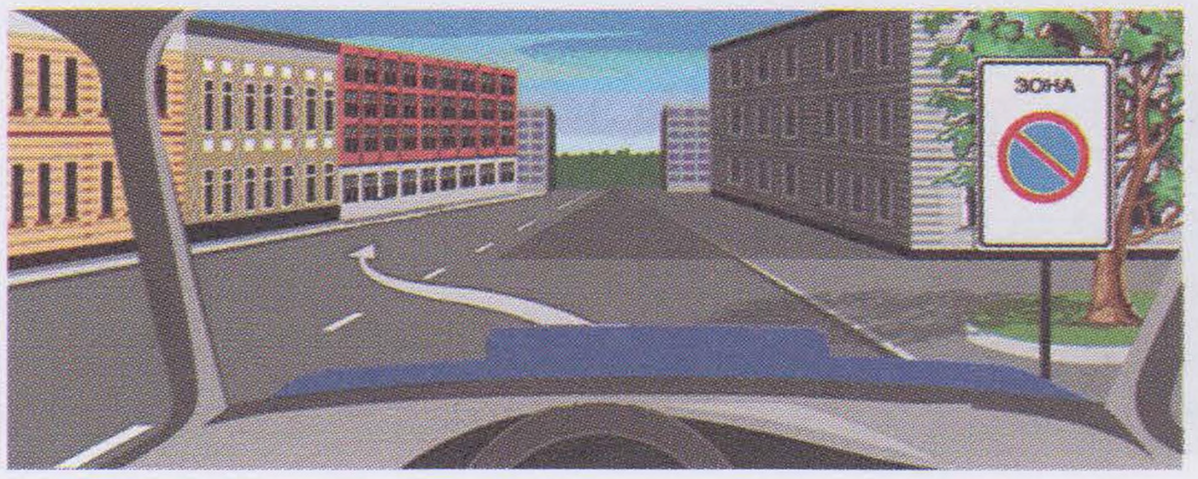

Разрешено ли поставить на стоянку самоходную машину в данном месте?

1. Разрешено.
2. Запрещено.
3. Разрешено для проведения ремонтных работ.

7

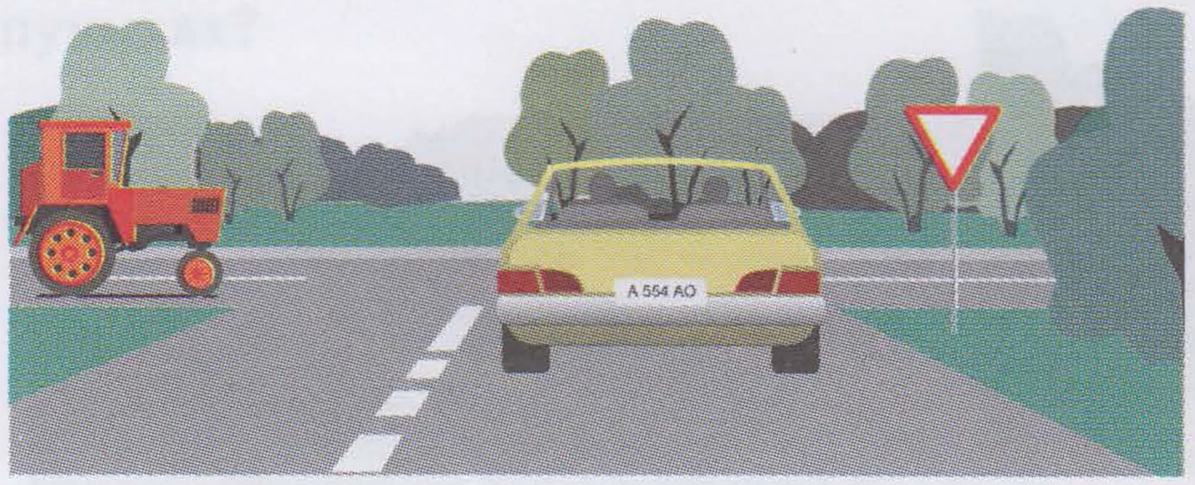

Кто проедет перекресток первым?

1. Трактор.
2. Легковой автомобиль.

8

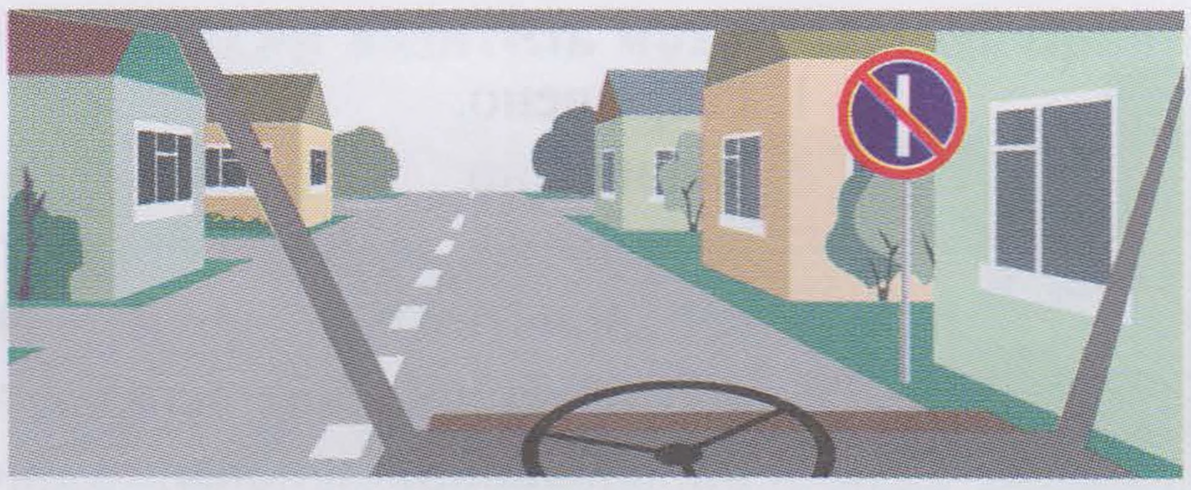

Что означает данный знак?

1. Остановка запрещена.
2. Стоянка запрещена.
3. Стоянка запрещена по четным числам месяца.
4. Стоянка запрещена по нечетным числам месяца.

9

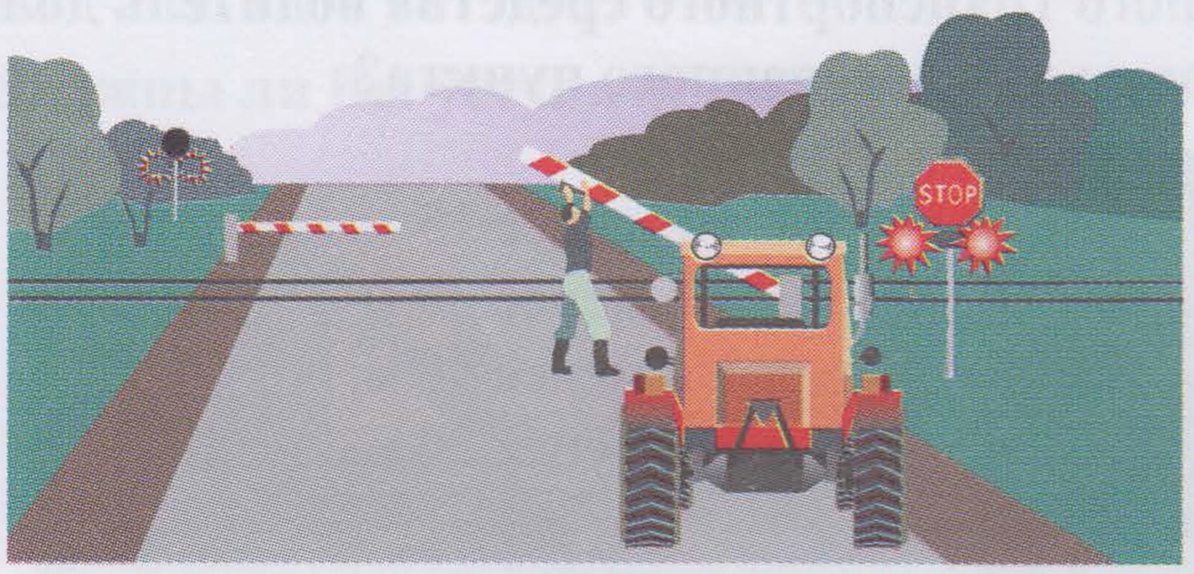

Разрешено ли водителю самовольно открывать шлагбаум?

1. Разрешено.
2. Запрещено.
3. По усмотрению водителя, если он убедился в отсутствии приближающего поезда.

10

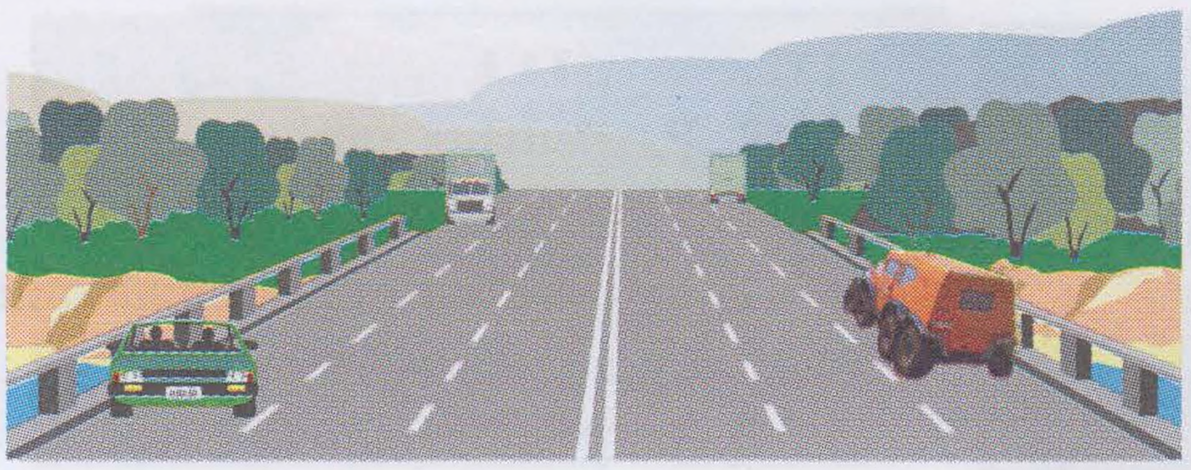

Разрешено ли водителю самоходной машины остановиться в данном месте?

1. Разрешено.
2. Запрещено.

11

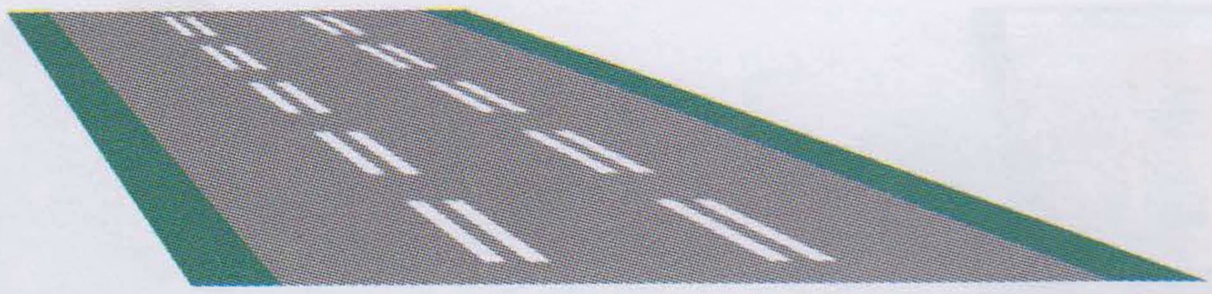

Что означает данная разметка?

1. На дороге три полосы для движения.
2. Дорога с полосой для реверсивного движения.

12

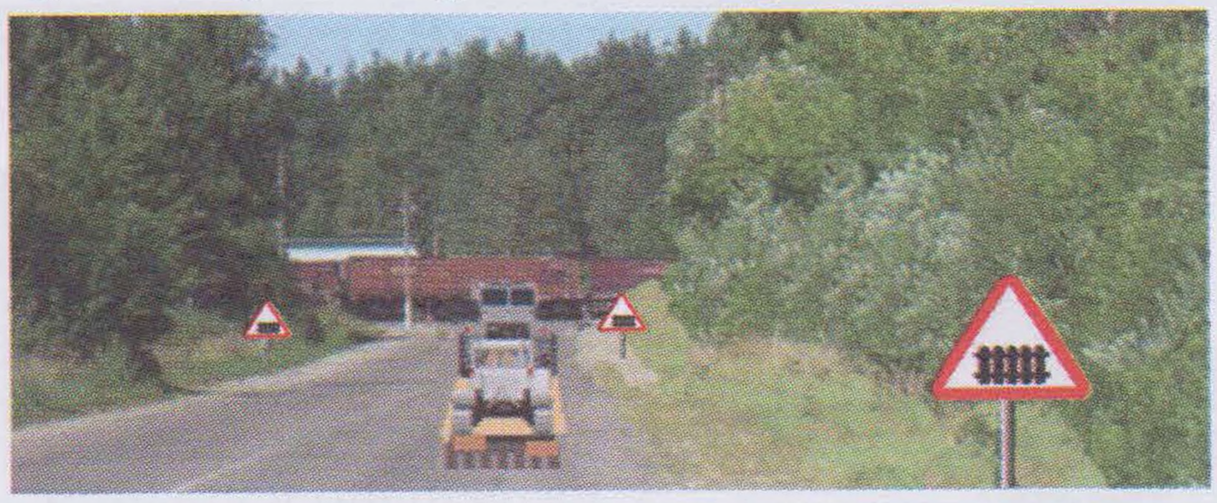

На каком расстоянии должен устанавливаться повторный знак, если переезд хорошо просматривается при видимости более 300 м?

1. Не менее 10 м.
2. Не менее 20 м.
3. Не менее 50 м.

13

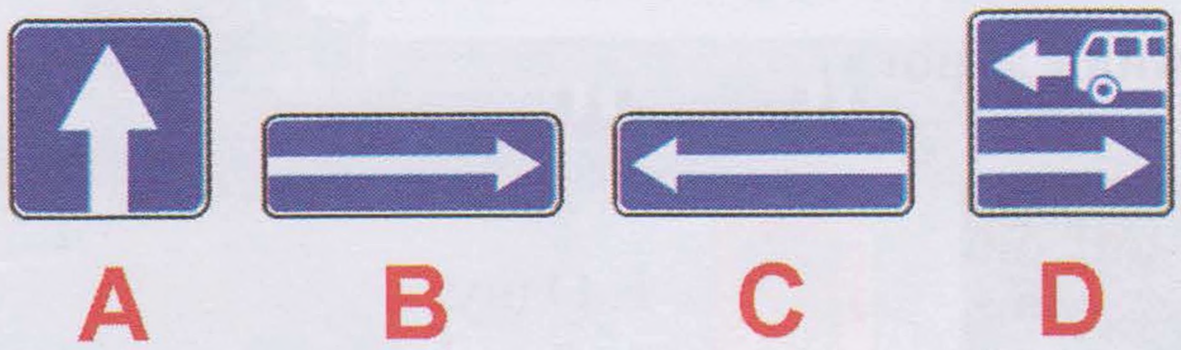

Какие знаки означают выезд на дорогу с односторонним движением?

1. A.
2. B.
3. B и C.
4. C и D.

14

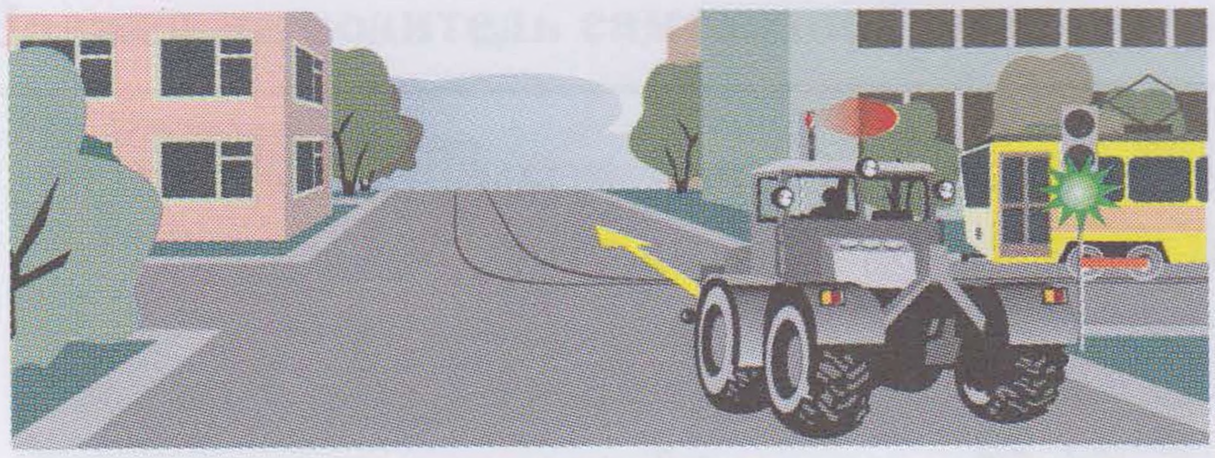

Должен ли водитель самоходной машины уступить дорогу трамваю?

1. Должен.
2. Не должен.

15

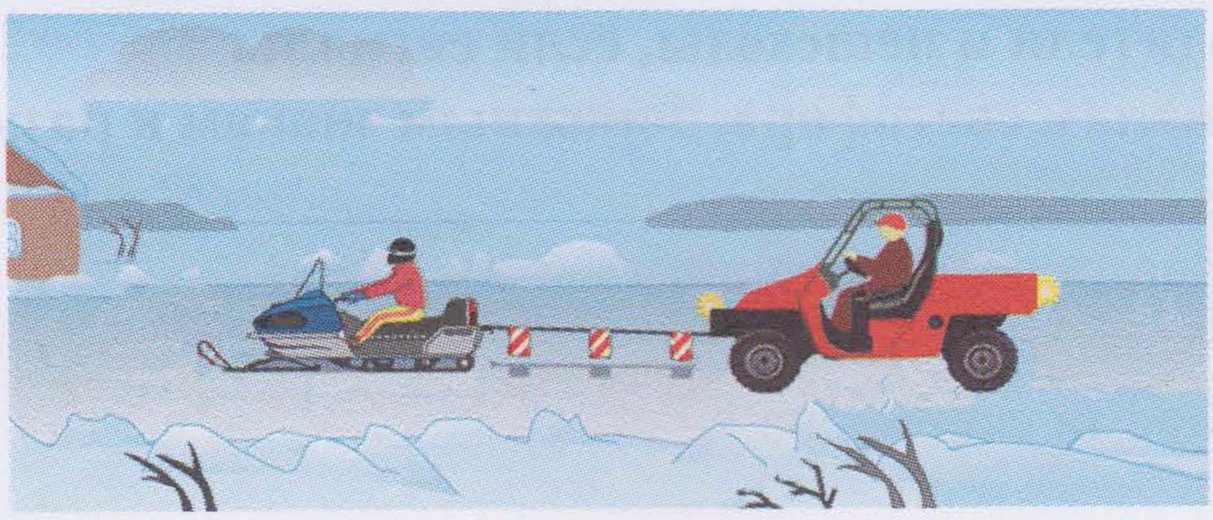

Какие внешние осветительные приборы должны быть включены на буксируемом транспортном средстве?

1. Ближний свет фар.
2. Габаритные огни.
3. Аварийная сигнализация.

16

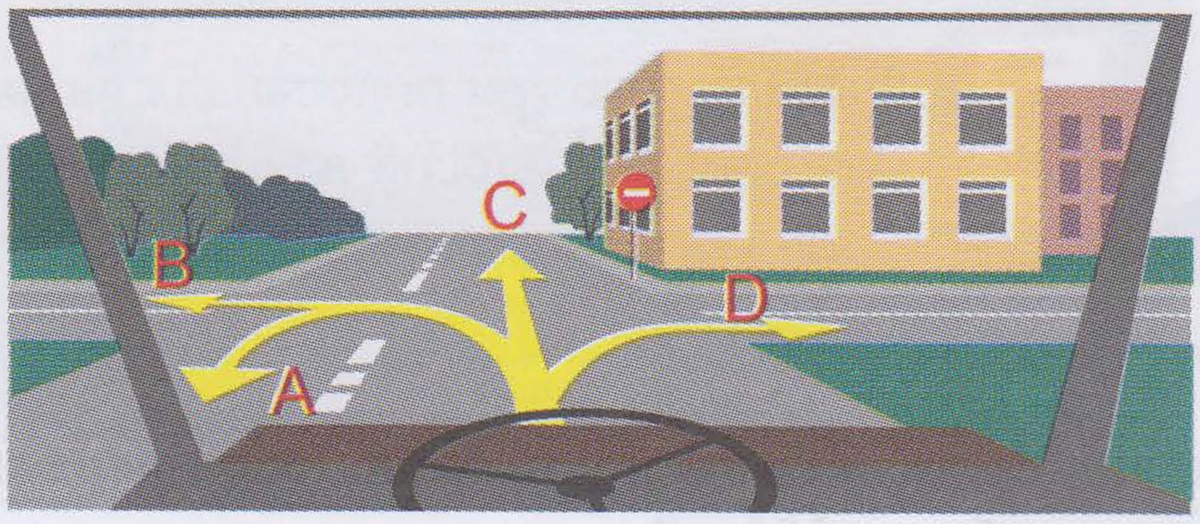

В каких направлениях разрешено продолжить движение?

1. B и D.
2. B, C, D.
3. В любых, кроме C.

17

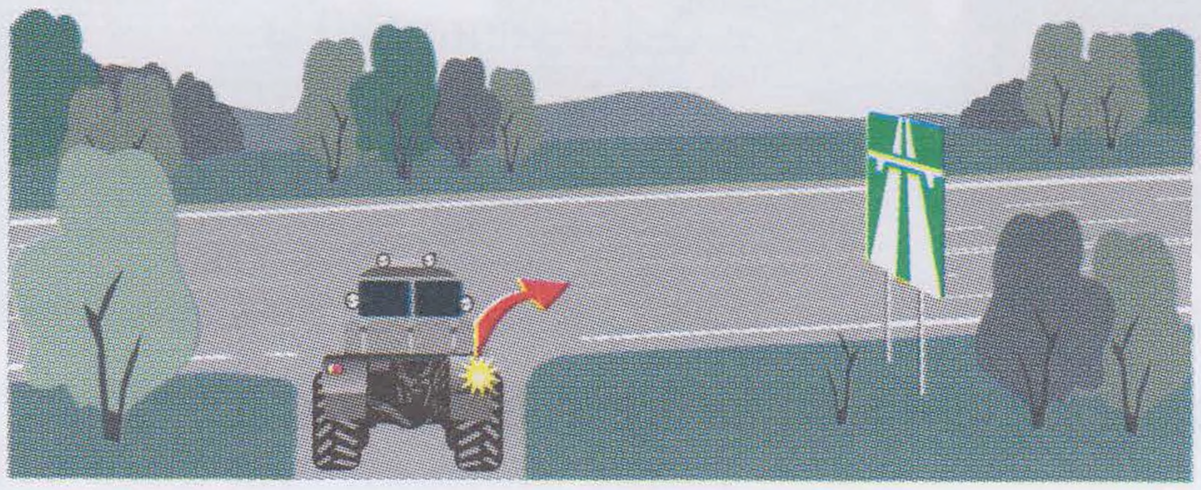

Разрешено ли водителю самоходной машины продолжить движение по дороге, обозначенной данным знаком?

1. Разрешено.
2. Запрещено.
3. Разрешено в крайнем правом ряду.

18

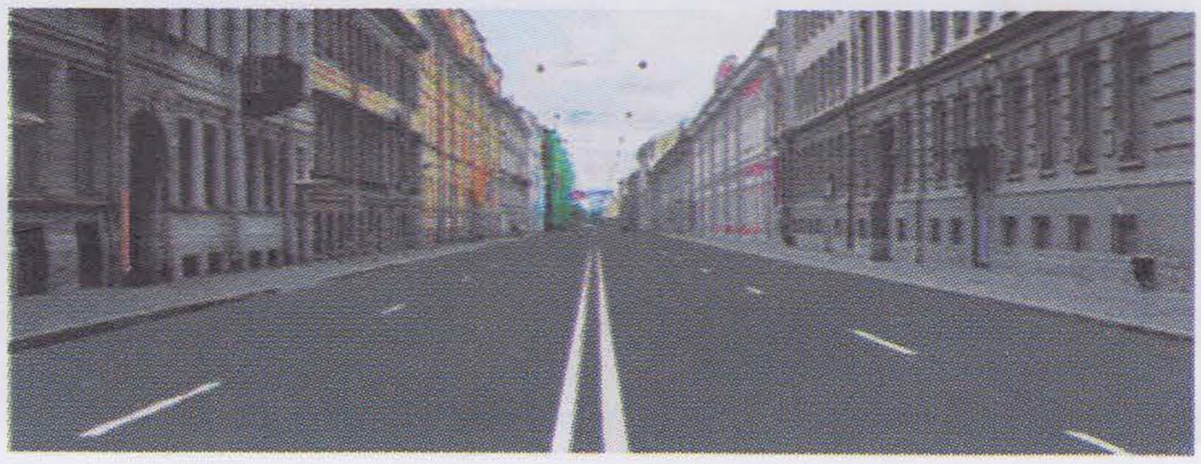

Сколько проезжих частей имеет данная дорога?

1. Одну.
2. Две.
3. Четыре.

19

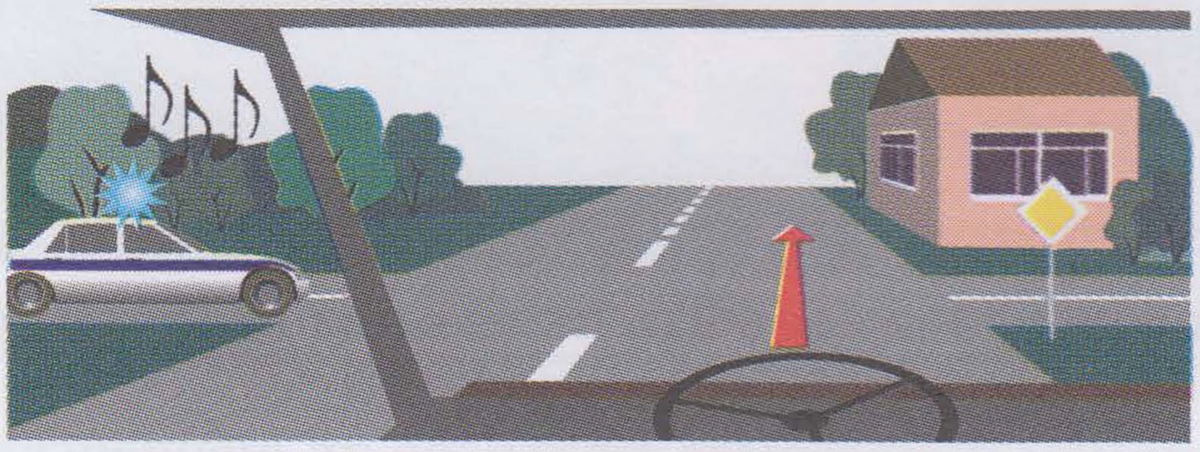

Обязаны ли Вы уступить дорогу автомобилю с включенным проблесковым маячком синего цвета и специальным звуковым сигналом?

1. Обязаны.
2. Не обязаны.

20 **Чем должны руководствоваться водители и пешеходы, если сигналы регулировщика противоречат сигналам светофора, дорожным знакам и разметке?**

1. Сигналами регулировщика.
2. Знаками и разметкой.
3. Сигналами светофора.

1

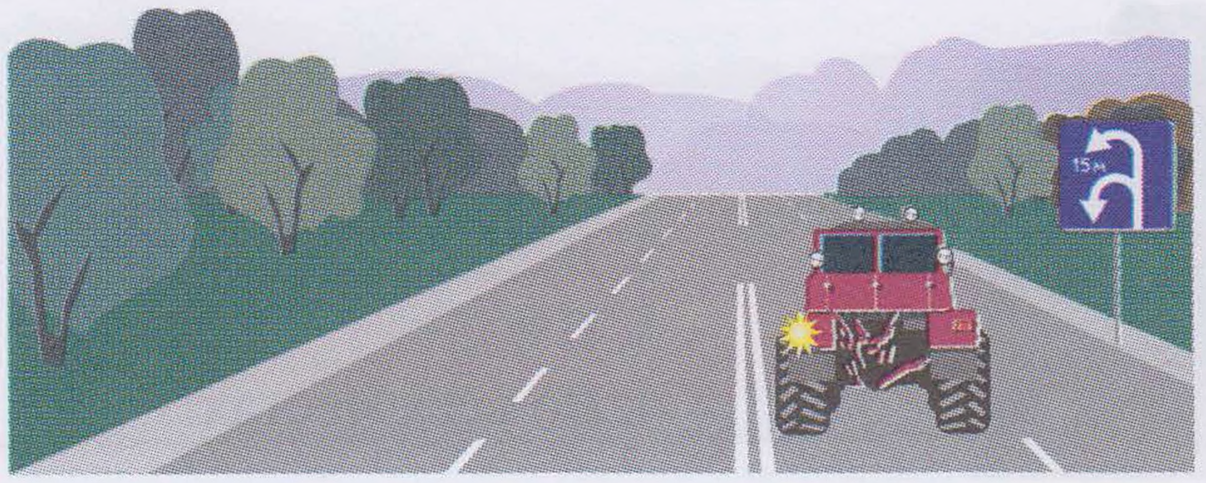

Что означает этот знак?

1. Место для разворота.
2. Зона для разворота - 15 м.
3. Зона, в которой разворот запрещен.

2

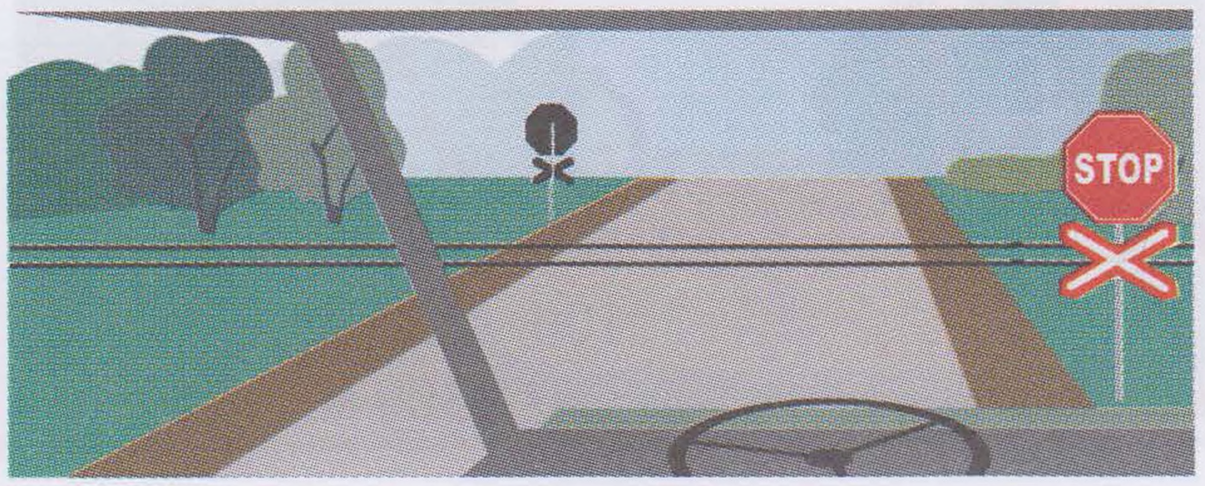

В каком месте Вы должны остановиться?

1. У знака «Движение без остановки запрещено».
2. За 5 м до ближайшего рельса.
3. За 10 м до ближайшего рельса.

3

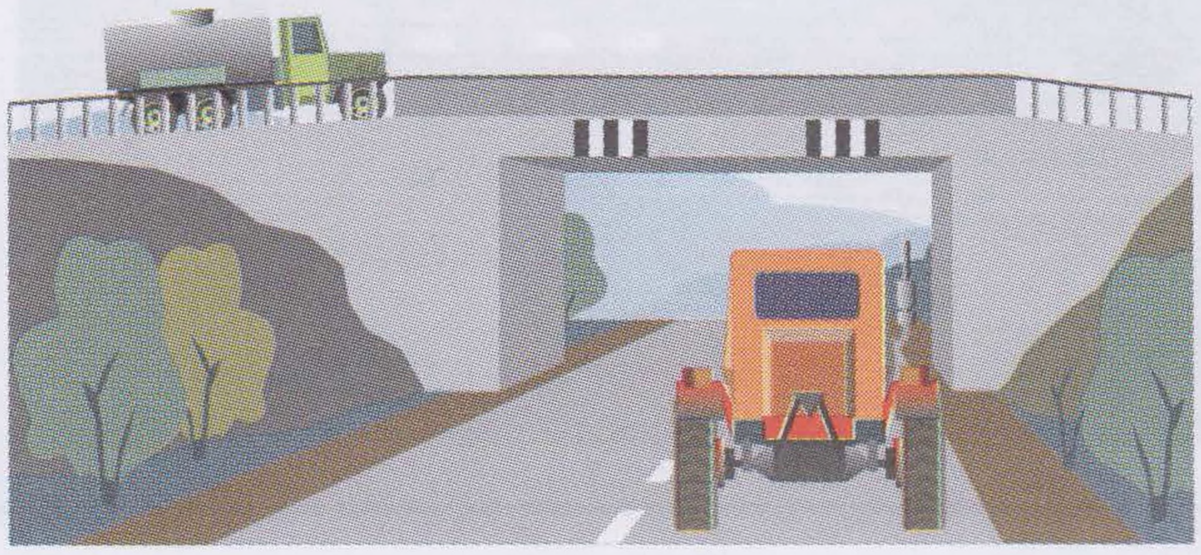

Что обозначает данная вертикальная разметка?

1. Ограничение габаритной высоты транспортных средств.
2. Нижний край моста.

4

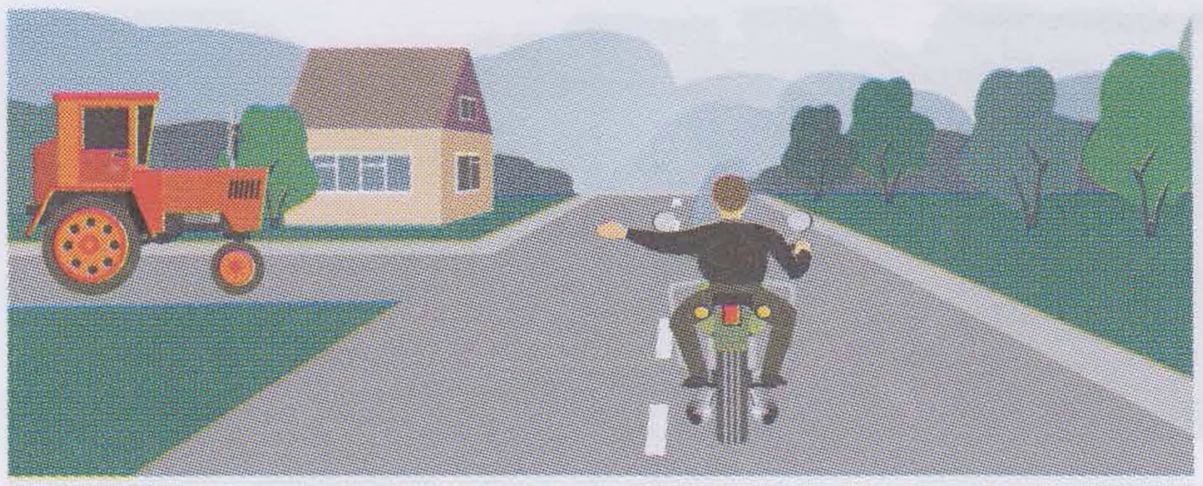

Должен ли водитель самоходной машины уступить дорогу мотоциклу?

1. Должен.
2. Не должен.

5

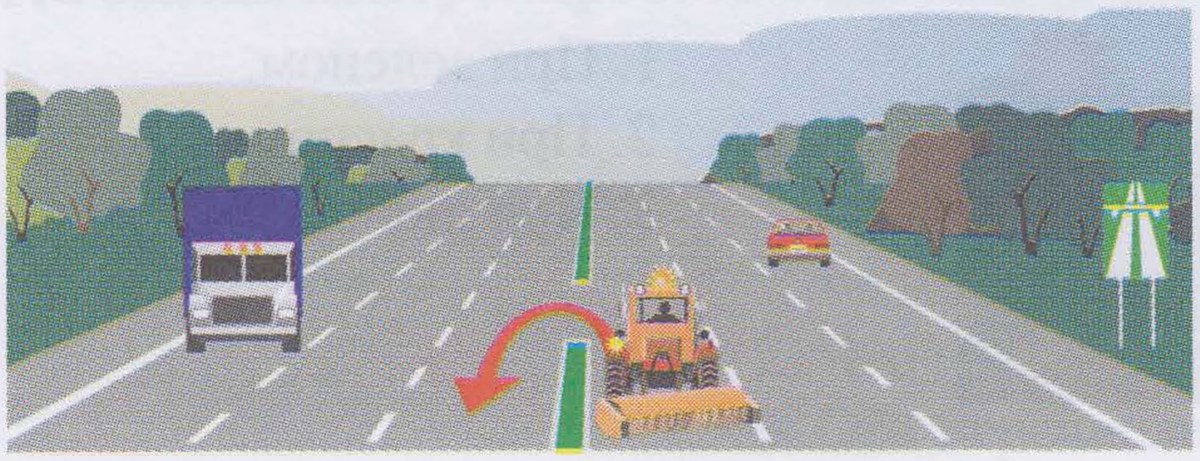

Разрешено ли водителю трактора с включенным маячком оранжевого цвета совершить маневр в техническом разрыве разделительной полосы?

1. Разрешено.
2. Запрещено, так как любое движение по автомагистрали тракторам запрещено.
3. Разрешено при условии обеспечения безопасности дорожного движения.

6

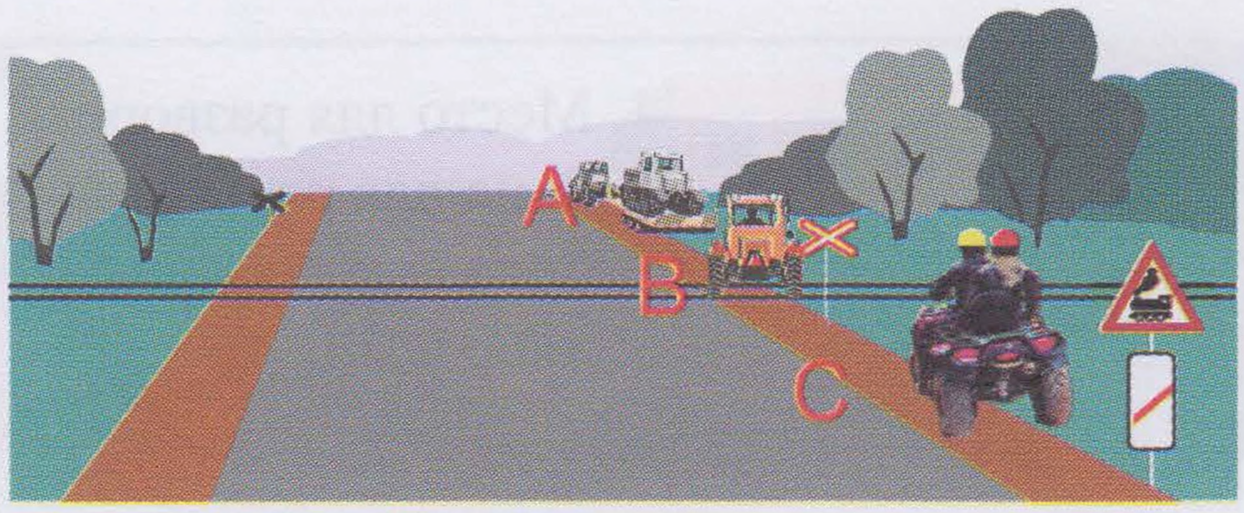

В каком месте запрещена остановка транспортных средств?

1. А.
2. В.
3. В и С.
4. Во всех местах.

7

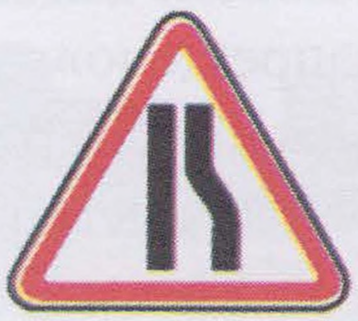

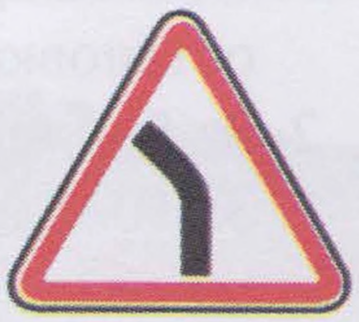

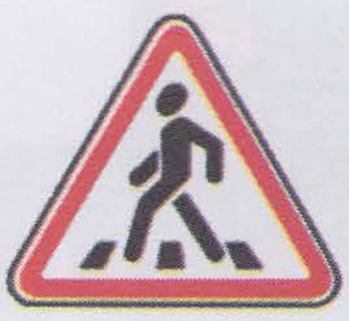

На каком расстоянии до опасного участка дороги в населенном пункте устанавливаются эти знаки?

1. 15 – 20 м.
2. 50 – 100 м.
3. 100 – 150 м.
4. 150 – 300 м.

8

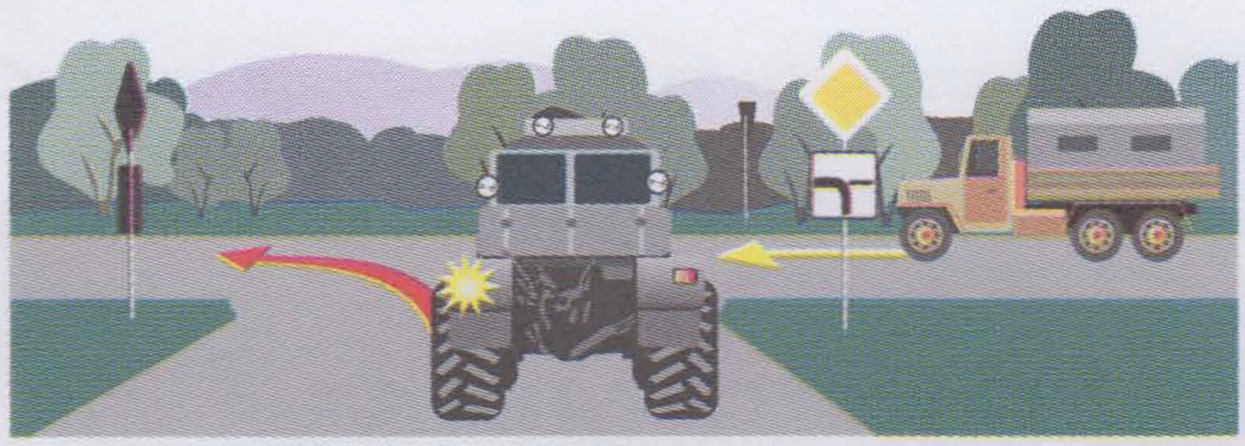

Должна ли самоходная машина уступить дорогу грузовому автомобилю?

1. Должна.
2. Не должна.

9

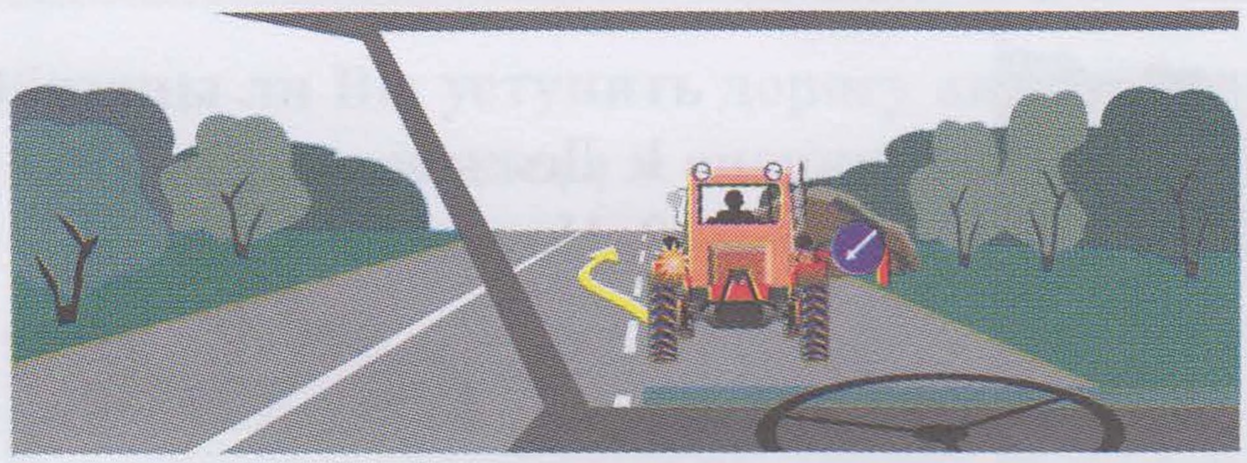

Разрешено ли Вам начать обгон идущего впереди транспортного средства в данной ситуации?

1. Разрешено.
2. Запрещено.

10

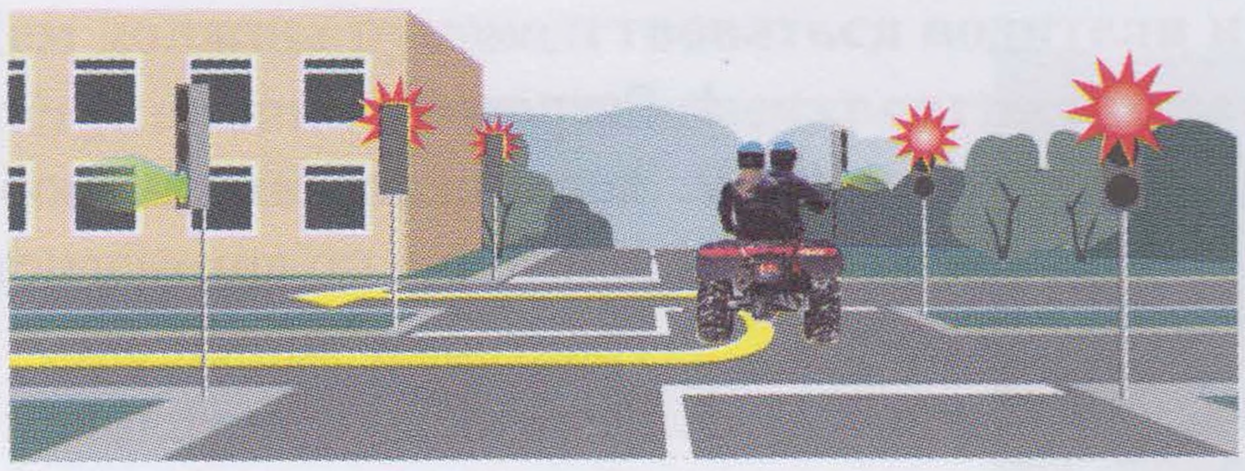

При каком сигнале светофора водителю разрешено закончить разворот?

1. При зеленом.
2. При красном.
3. При любом.

11

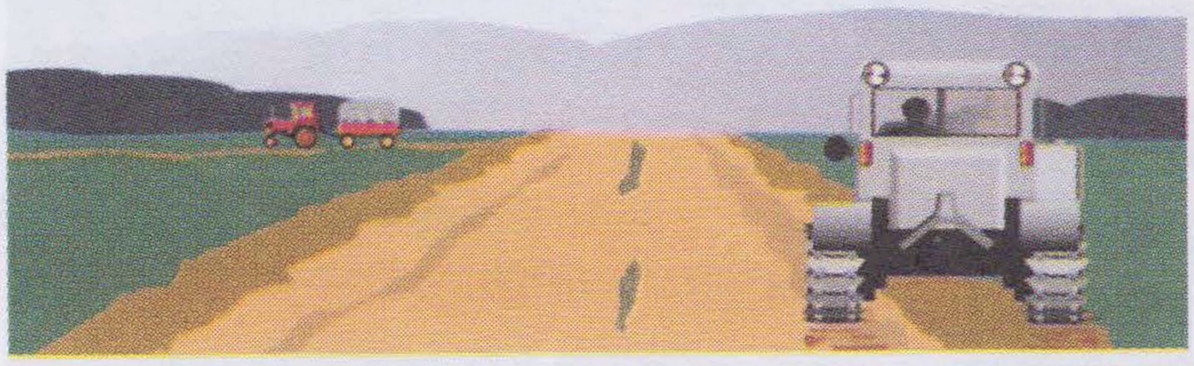

Разрешена ли водителю самоходной машины остановка в данном месте?

1. Да.
2. Нет.

12

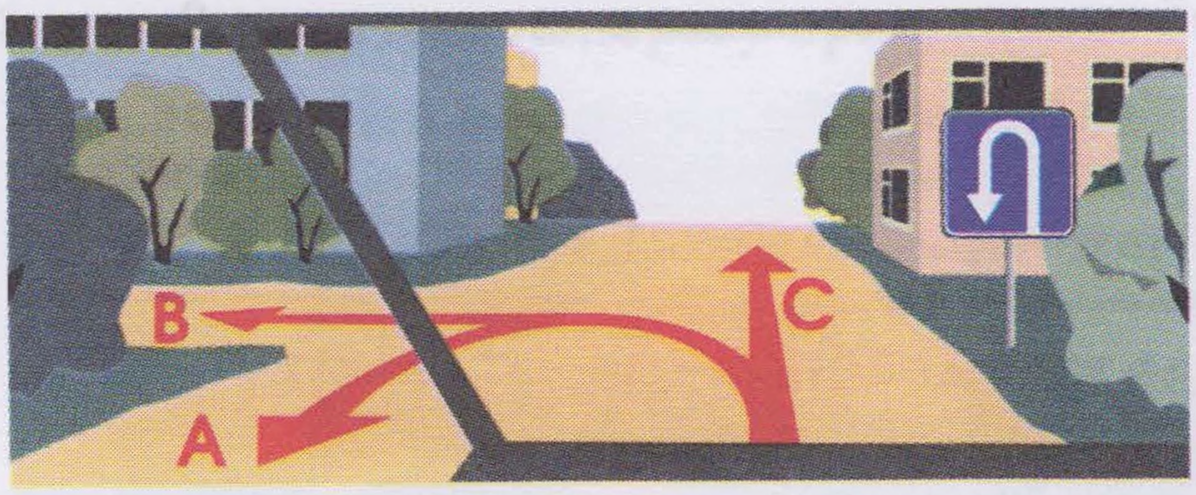

По какой траектории Вы можете продолжить движение?

1. Только А.
2. А и С.
3. А и В.
4. По любой.

13

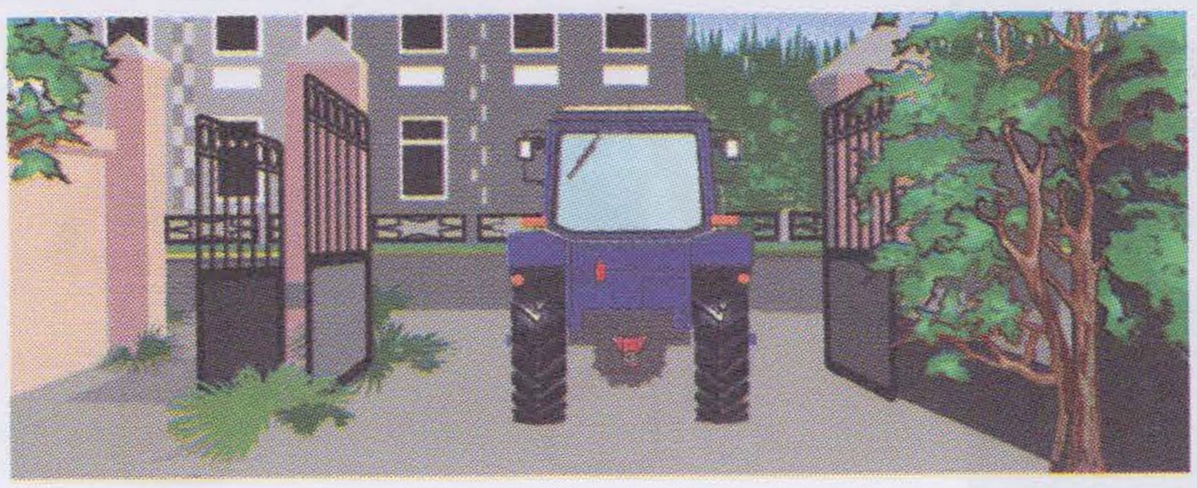

Выезд со двора или с другой прилегающей территории считается:

1. Равнозначным перекрестком.
2. Неравнозначным перекрестком.
3. Не считается перекрестком.

14

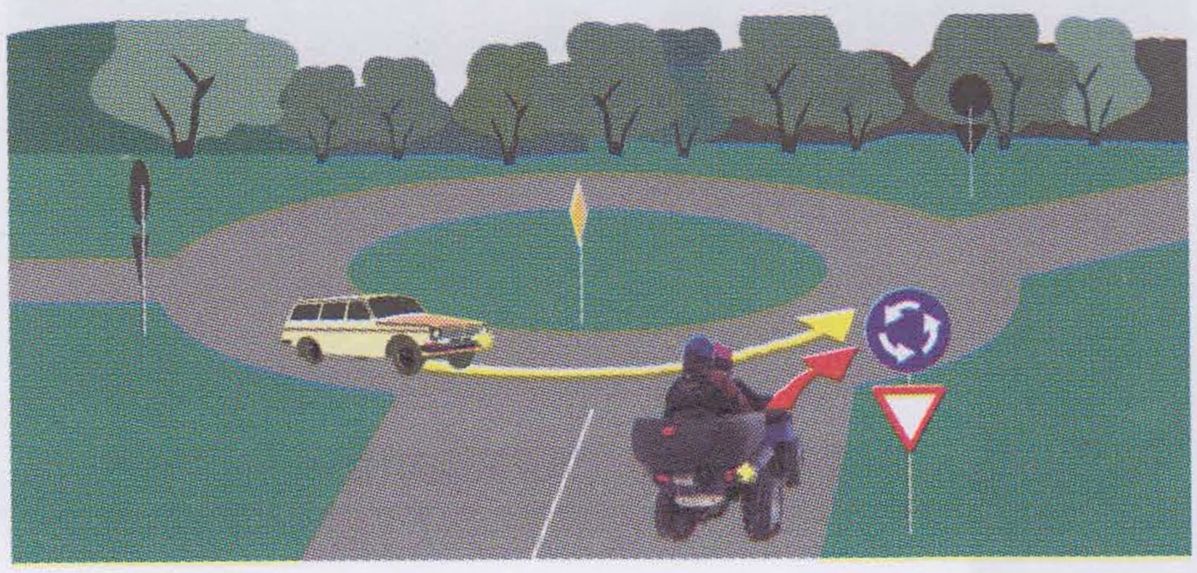

Преимущество при движении имеет:

1. Легковой автомобиль.
2. Мотовездеход.

15 **Что обязан контролировать водитель перед началом и во время перевозки грузов?**

1. Размещение, крепление и состояние груза во избежание его падения.
2. Что груз не создаст помех для движения.
3. Оба перечисленных требования.

16

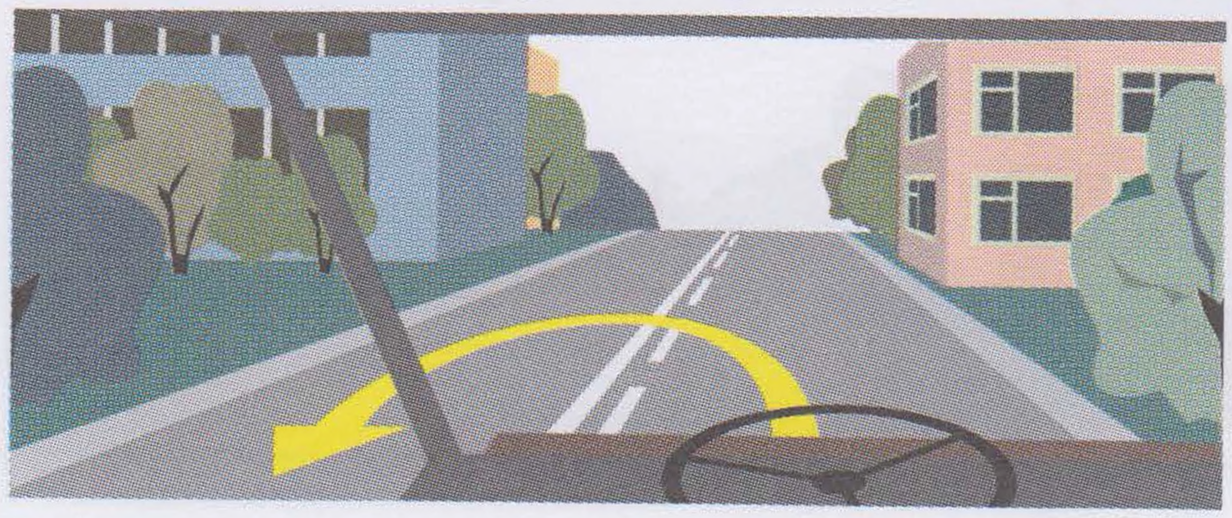

Разрешено ли совершить разворот в этом месте?

1. Разрешено.
2. Запрещено, так как пересекается сплошная линия.

17

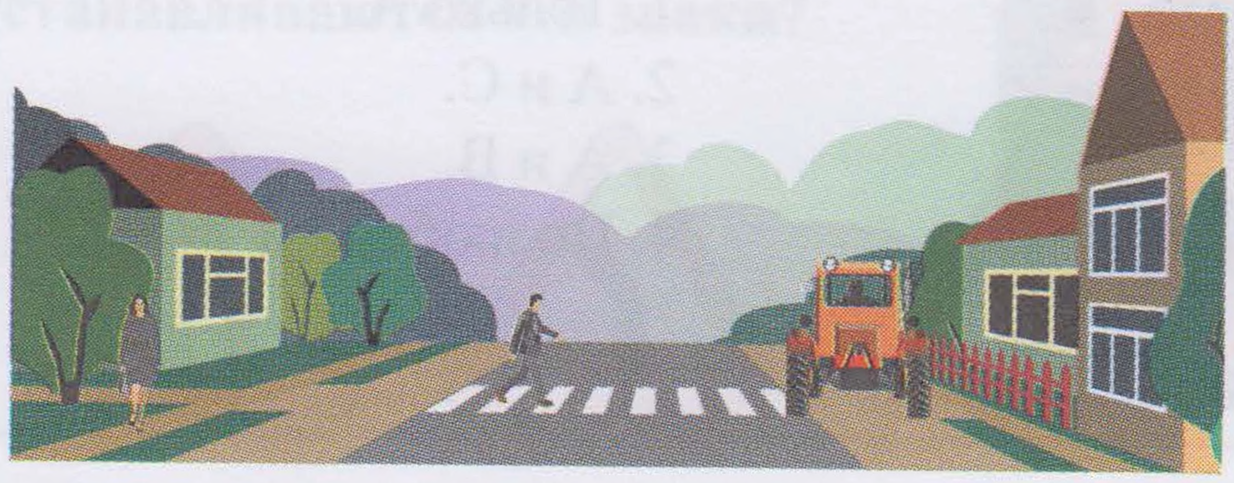

Разрешена ли водителю самоходной машины стоянка в данном месте?

1. Разрешена.
2. Запрещена.

18

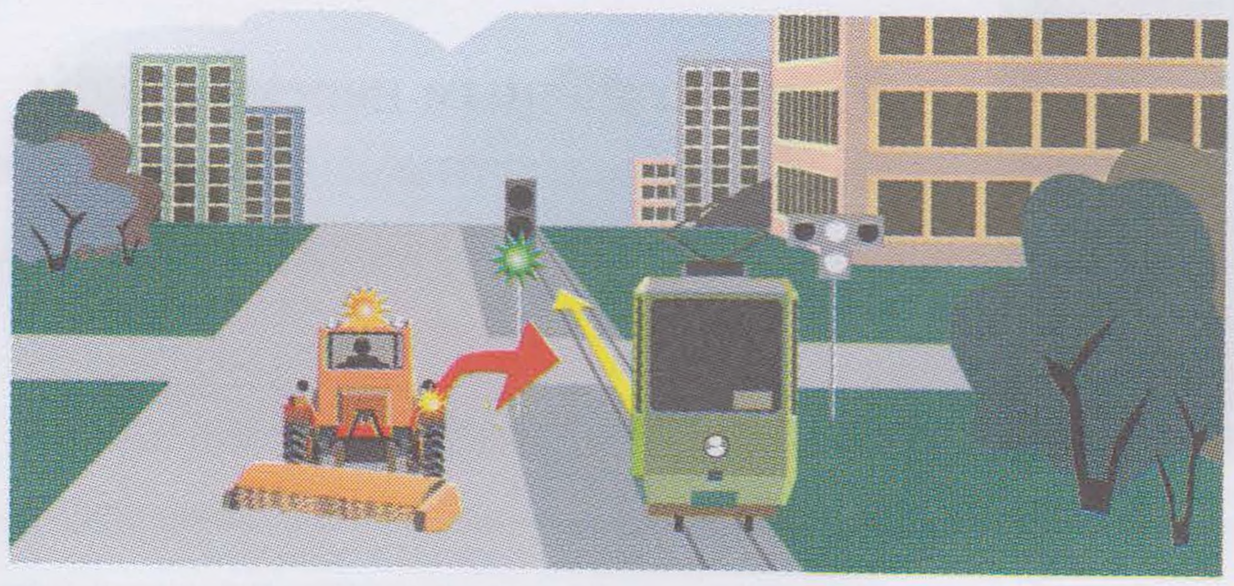

Кто имеет преимущество при движении?

1. Трамвай.
2. Трактор.

19

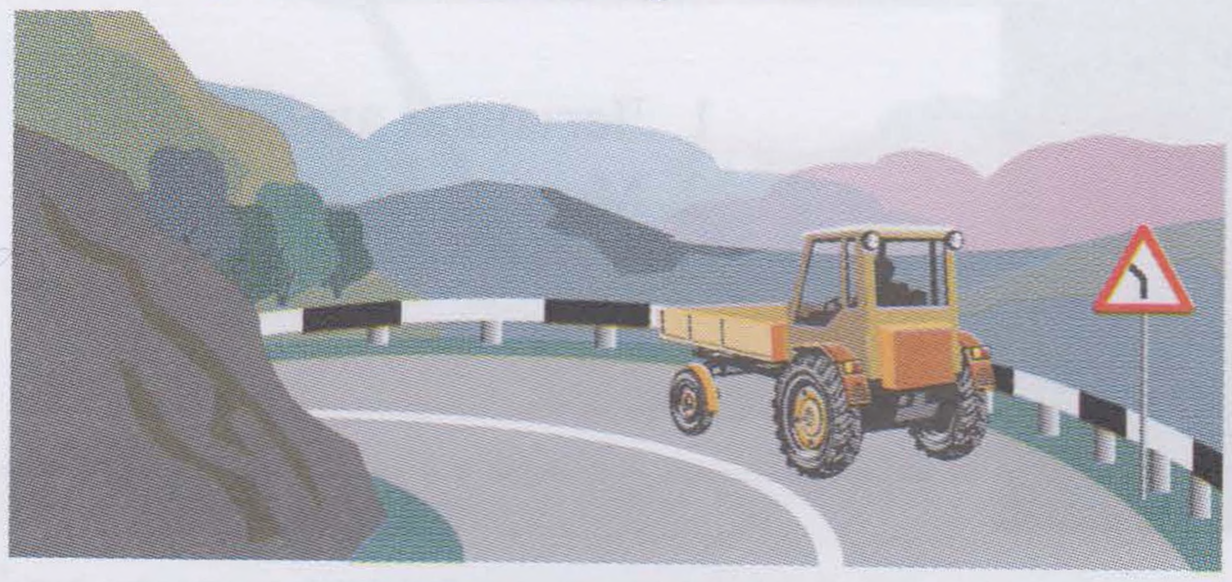

Должен ли водитель при движении по данному участку дороги включить левый указатель поворота?

1. Должен.
2. Не должен, так как сигнал введет в заблуждение других участников движения.

20 **Разрешено ли движение задним ходом на перекрестке?**

1. Разрешено.
2. Разрешено лишь при отсутствии попутных и встречных транспортных средств.
3. Запрещено.

1

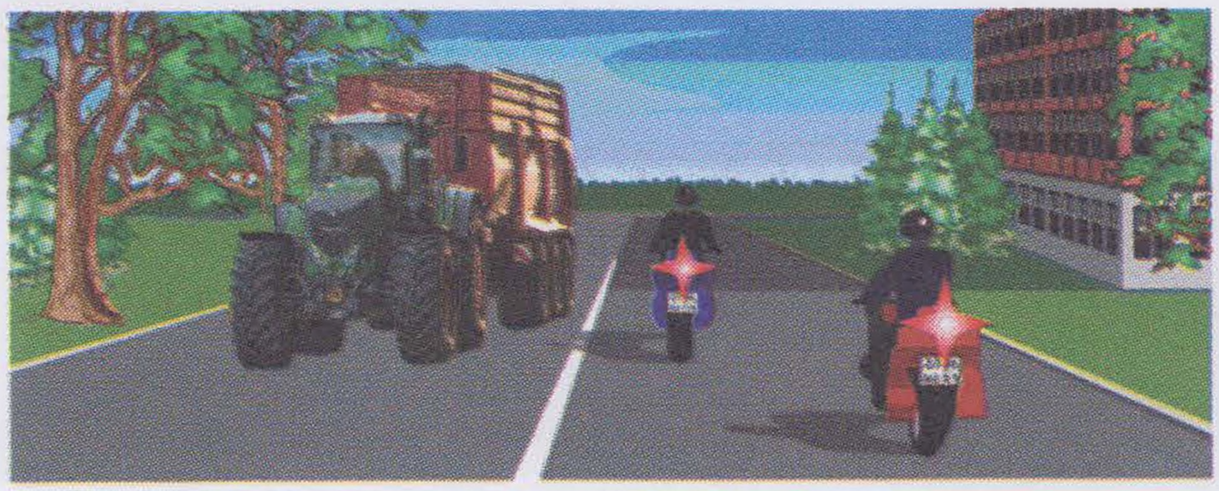

Количество полос для движения на проезжей части определяется:

1. Только разметкой.
2. Только соответствующими знаками.
3. Разметкой или знаками, а если их нет, то самими водителями.

2

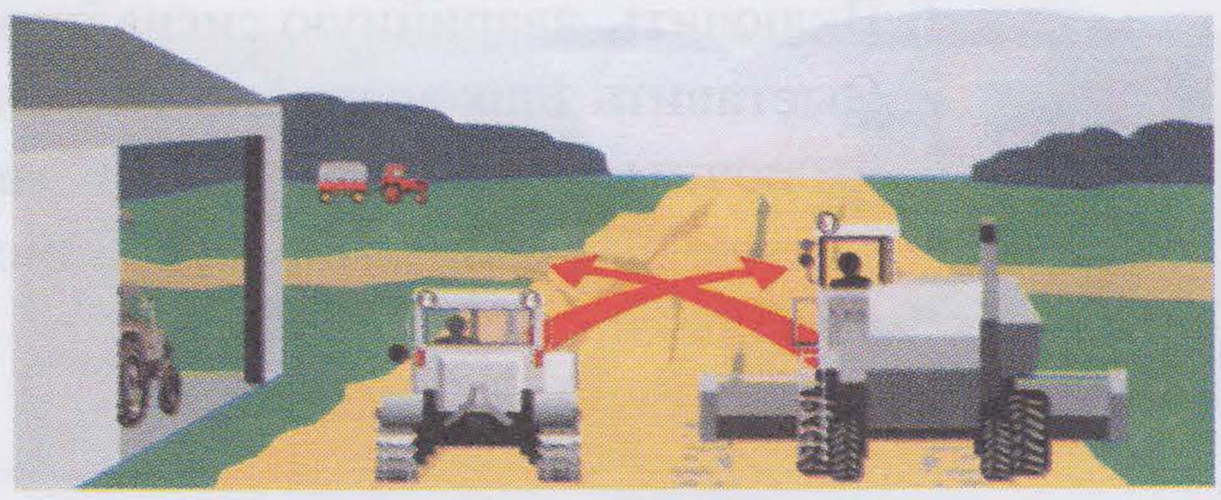

Кто должен уступить дорогу при взаимном перестроении?

1. Водитель комбайна.
2. Водитель трактора.

3

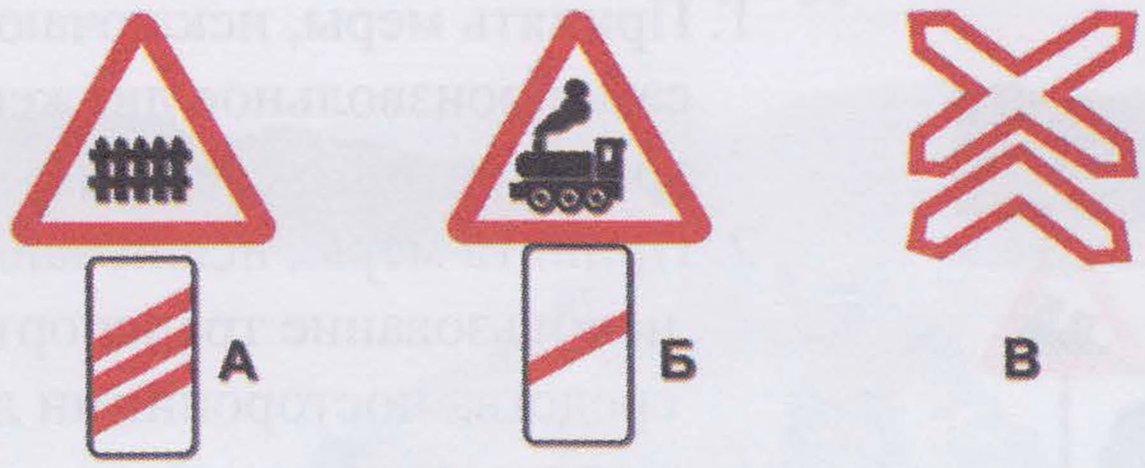

Какие знаки устанавливают непосредственно перед железнодорожным переездом?

1.Только А.
2. Только Б.
3. Только В.
4. А и В.

4

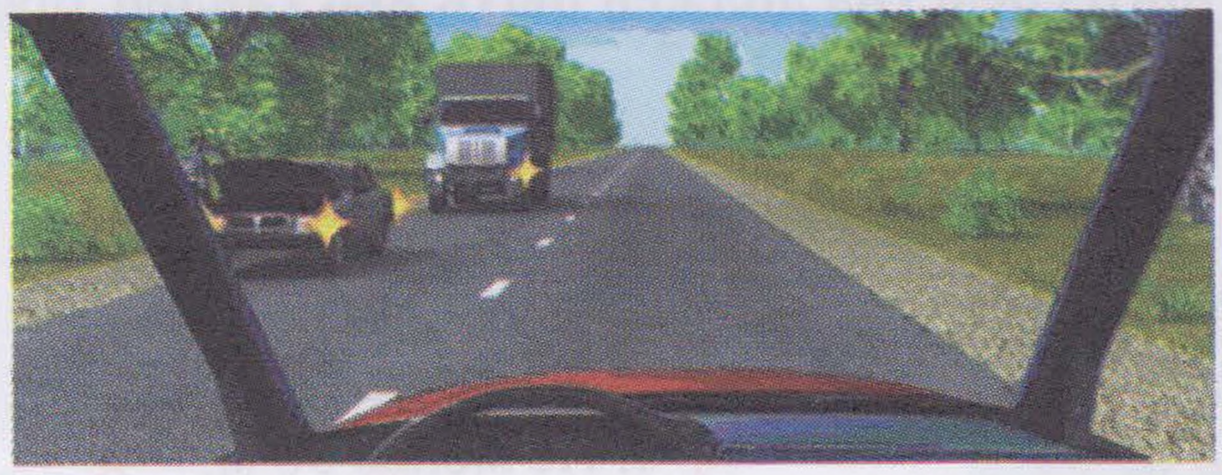

Должны ли Вы уступить дорогу встречному грузовому автомобилю?

1. Да.
2. Нет.

5

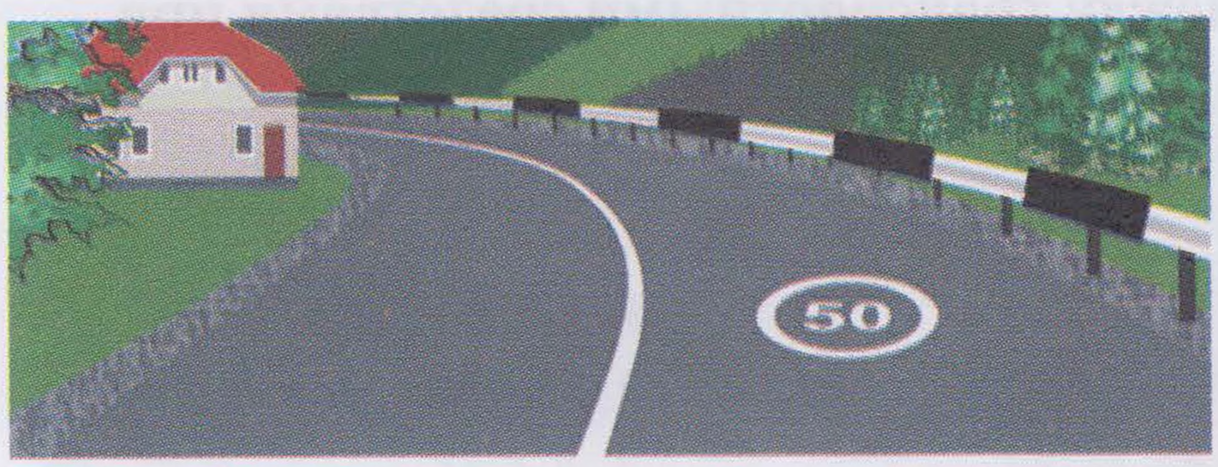

Эта разметка обозначает:

1. Номер дороги или маршрута.
2. Рекомендуемую скорость движения.
3. Дублирование соответствующего дорожного знака.

6

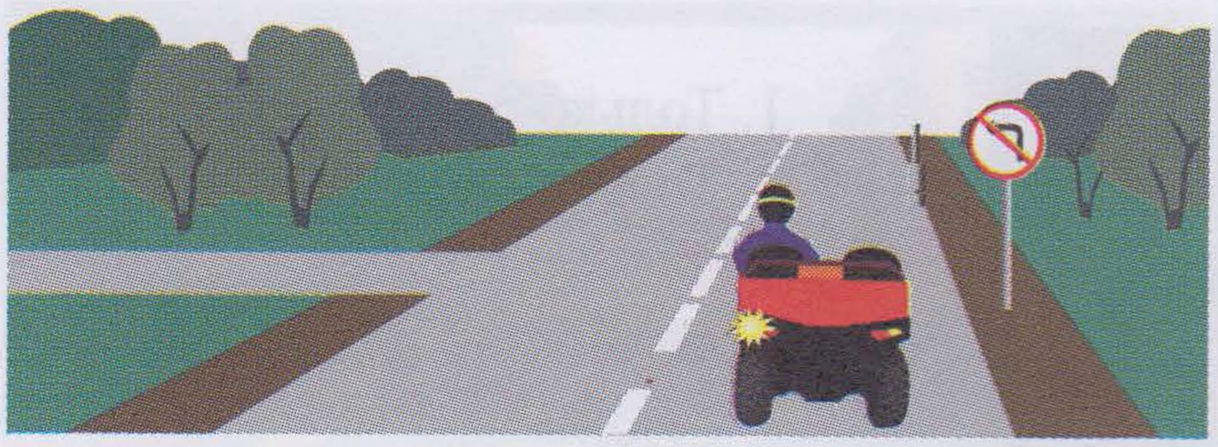

Разрешено ли водителю самоходной машины развернуться на перекрестке?

1. Разрешено.
2. Запрещено.

7

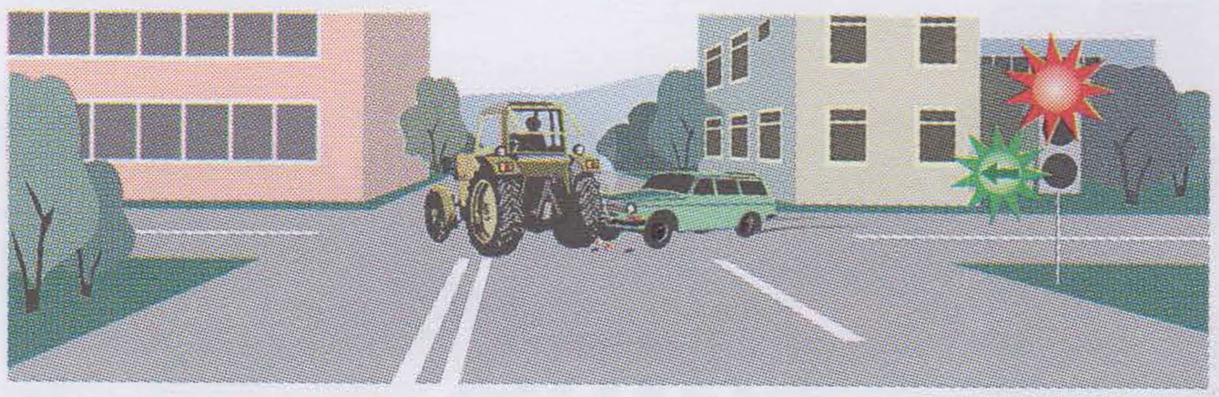

Какими действиями должно быть обозначено транспортное средство при дорожно-транспортном происшествии?

1. Включить аварийную сигнализацию.
2. Выставить знак аварийной остановки.
3. Включить аварийную сигнализацию, а также выставить знак аварийной остановки.

8

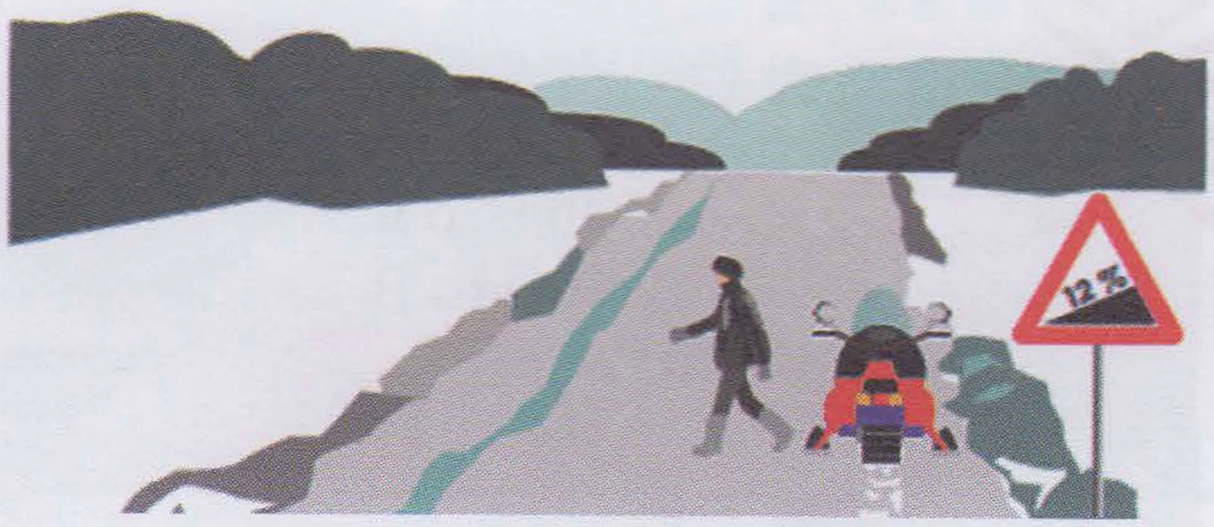

Что должен предпринять водитель, покидая свое место и оставляя транспортное средство в этой ситуации?

1. Принять меры, исключающие самопроизвольное движение транспортного средства.
2. Принять меры, исключающие использование транспортного средства посторонними лицами в отсутствие водителя.
3. Верно п. 1, 2.

9

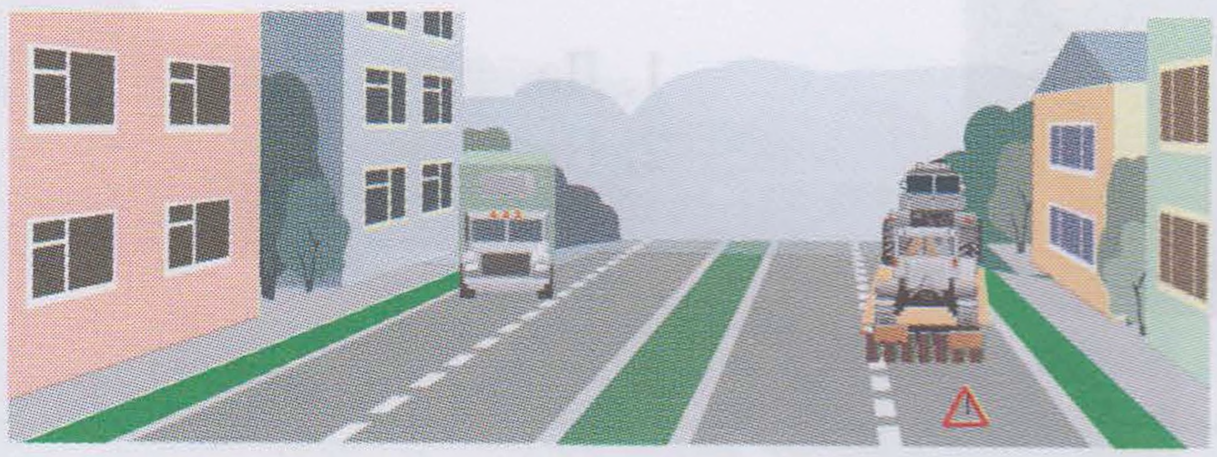

На каком расстоянии от транспортного средства должен быть выставлен знак аварийной остановки в населенном пункте?

1. Не менее 10 м.
2. Не менее 15 м.
3. Не менее 30 м.
4. Не менее 50 м.

10

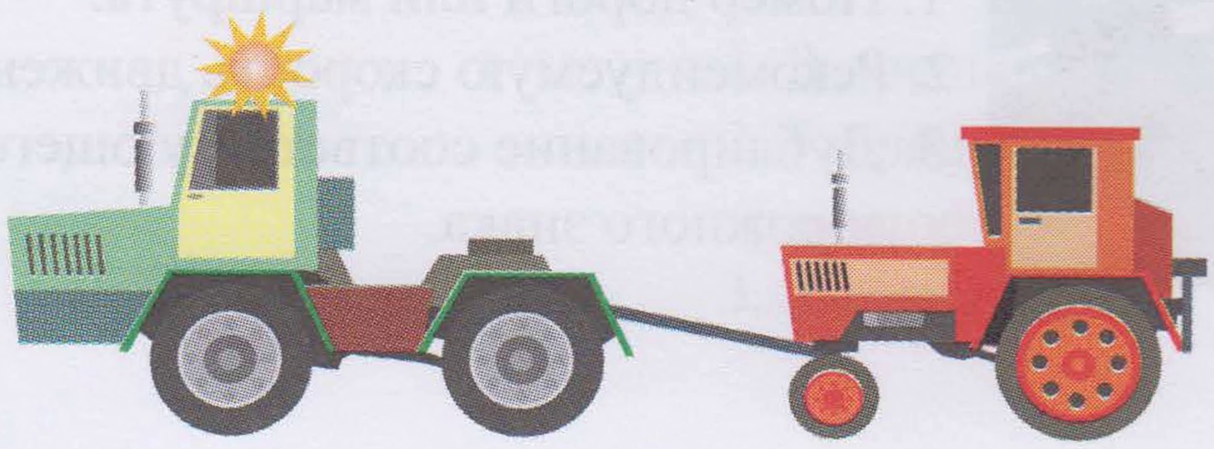

Каким должно быть расстояние между транспортными средствами при буксировке на жесткой сцепке?

1. Не более 4 м.
2. Не менее 4 м.
3. 4-6 м.

11

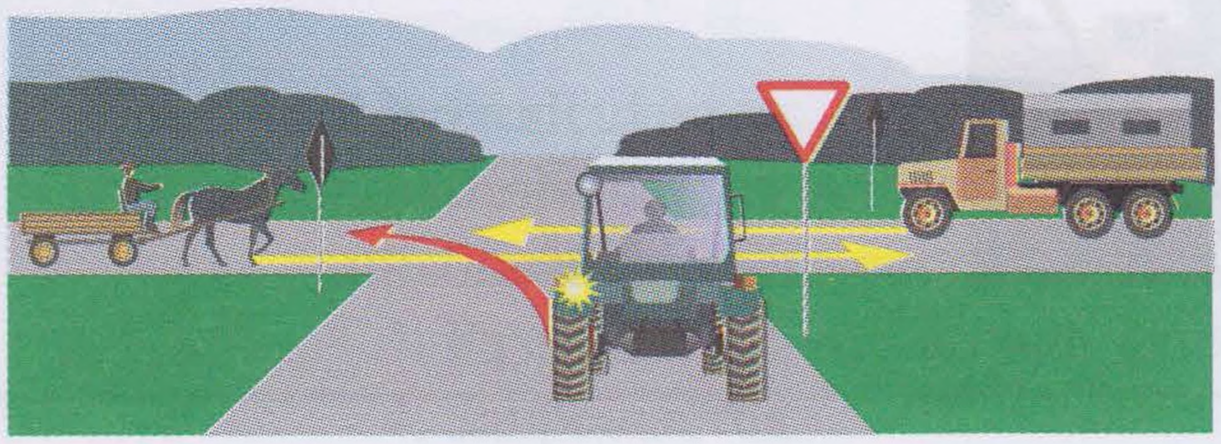

Последним перекресток проедет:

1. Грузовой автомобиль.
2. Трактор.
3. Гужевая повозка.

12

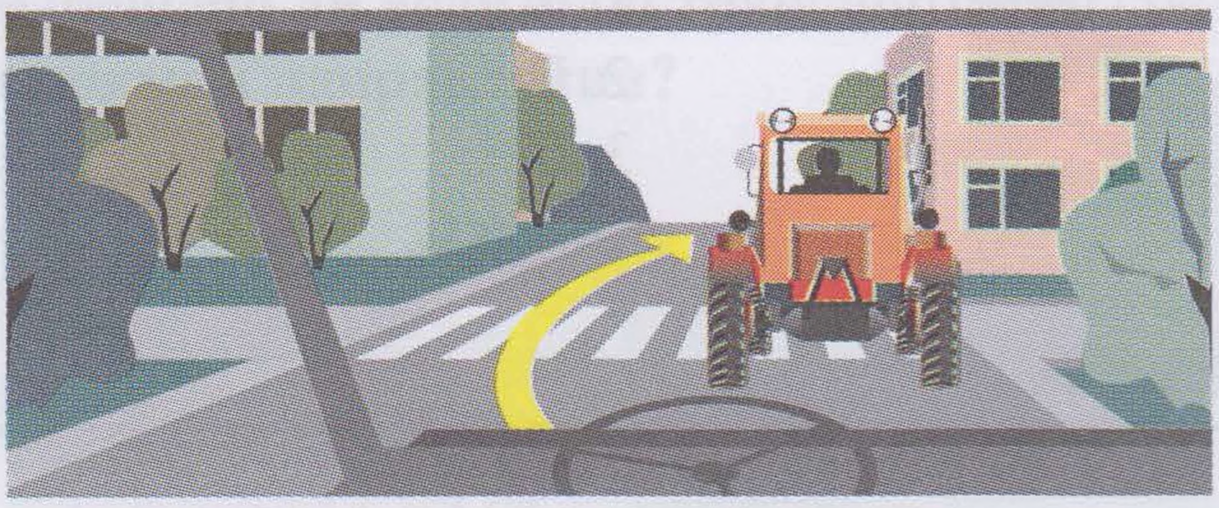

Разрешен ли обгон в данной ситуации?

1. Разрешен.
2. Запрещен.

13

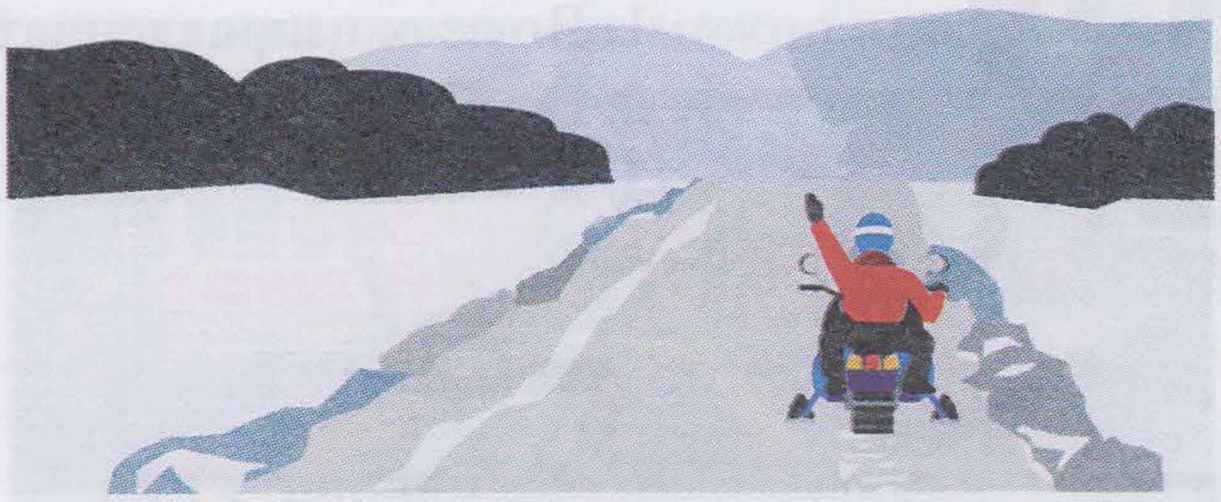

Что означает поднятая вверх рука водителя?

1. Самоходная машина повернет направо.
2. Сигнал водителя о торможении.
3. Самоходная машина будет разворачиваться.

14

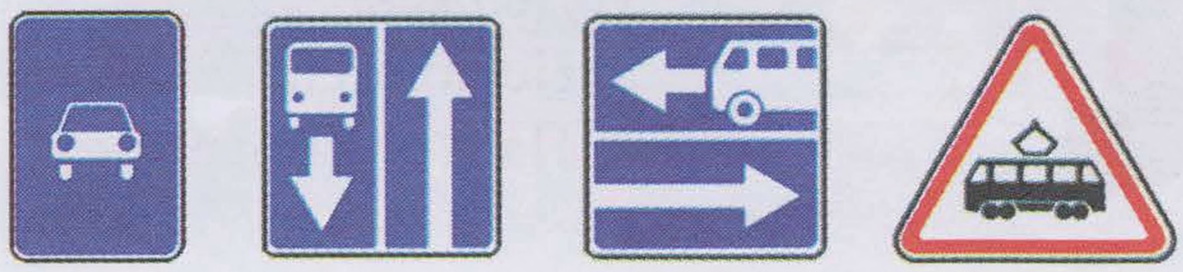

Какой знак означает дорогу с полосой для маршрутных транспортных средств?

A B C D

1. A.
2. B.
3. B и C.
4. A и D.

15

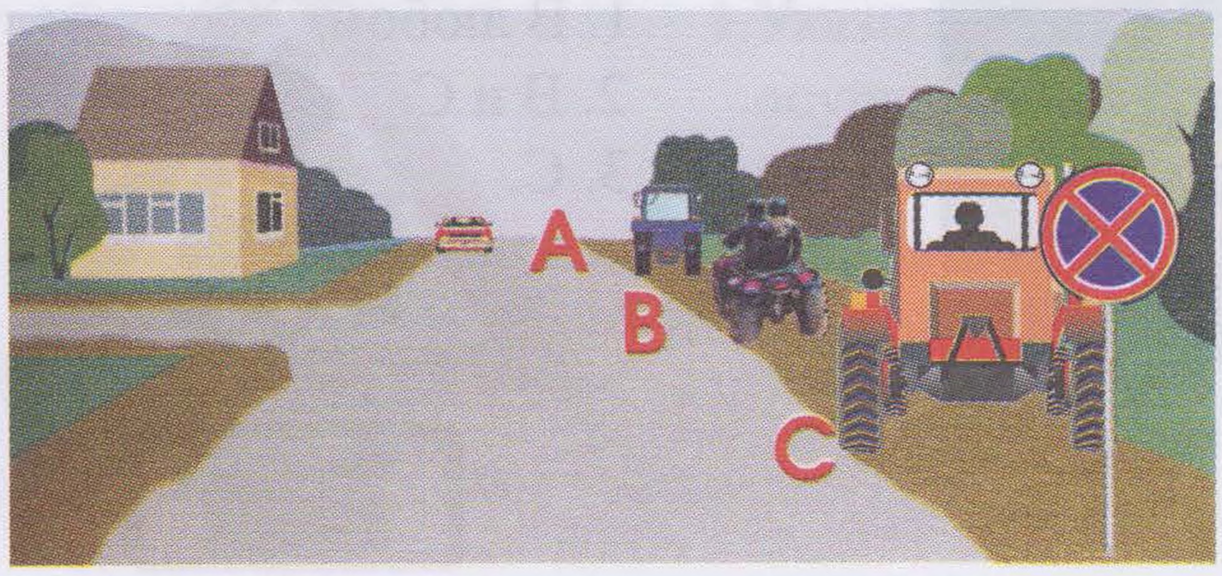

В каком месте водителю транспортного средства разрешена остановка?

1. A (за перекрестком).
2. B (напротив перекрестка).
3. C (перед перекрестком).
4. В любом.
5. A и B.

16

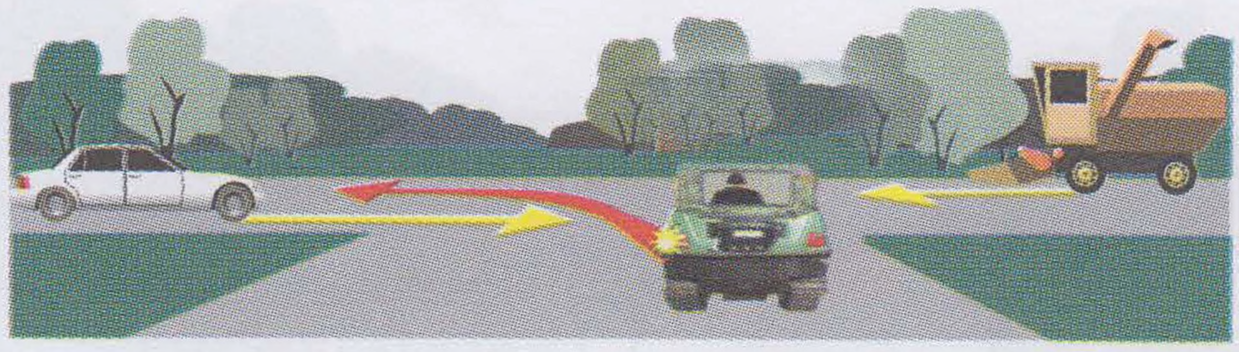

Какое транспортное средство проедет перекресток вторым?

1. Легковой автомобиль.
2. Мотовездеход.
3. Комбайн.

17

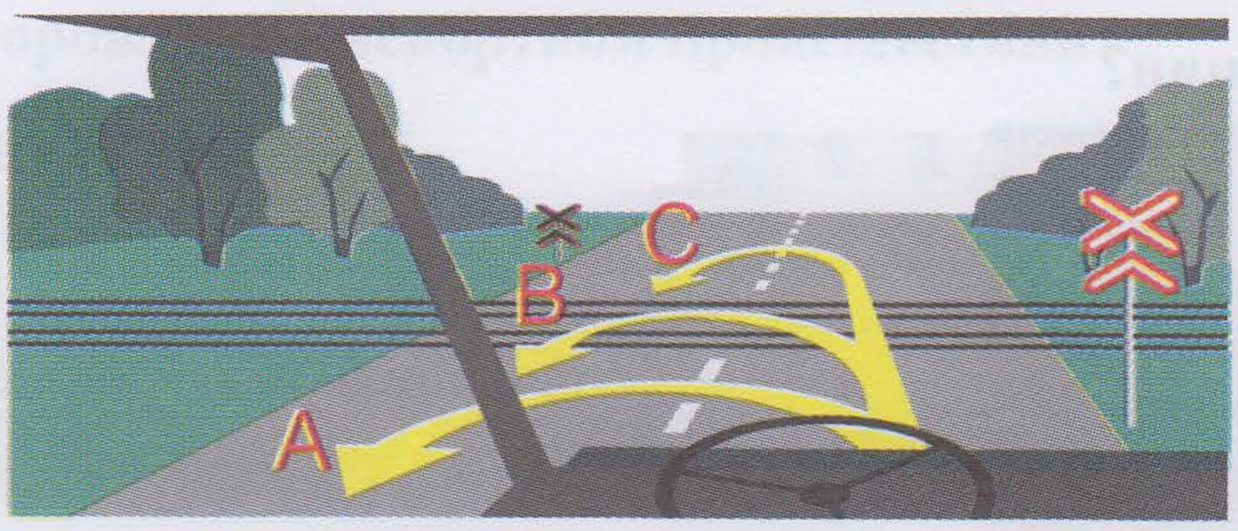

В каком месте разрешен разворот?

1. A.
2. B.
3. C.
4. A и C.

18

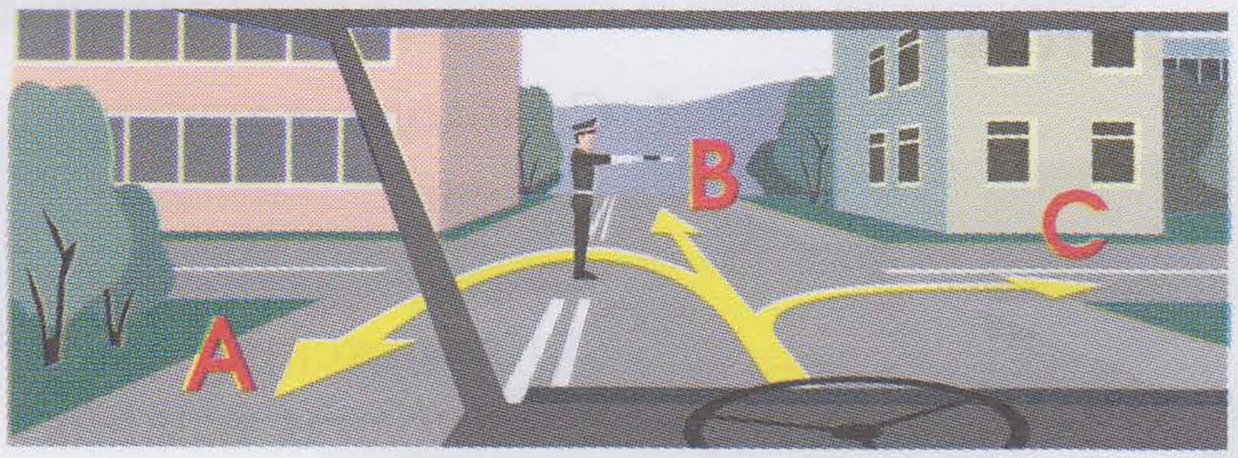

В каких направлениях разрешено продолжить движение?

1. Во всех направлениях.
2. B и C.
3. Движение запрещено.

19

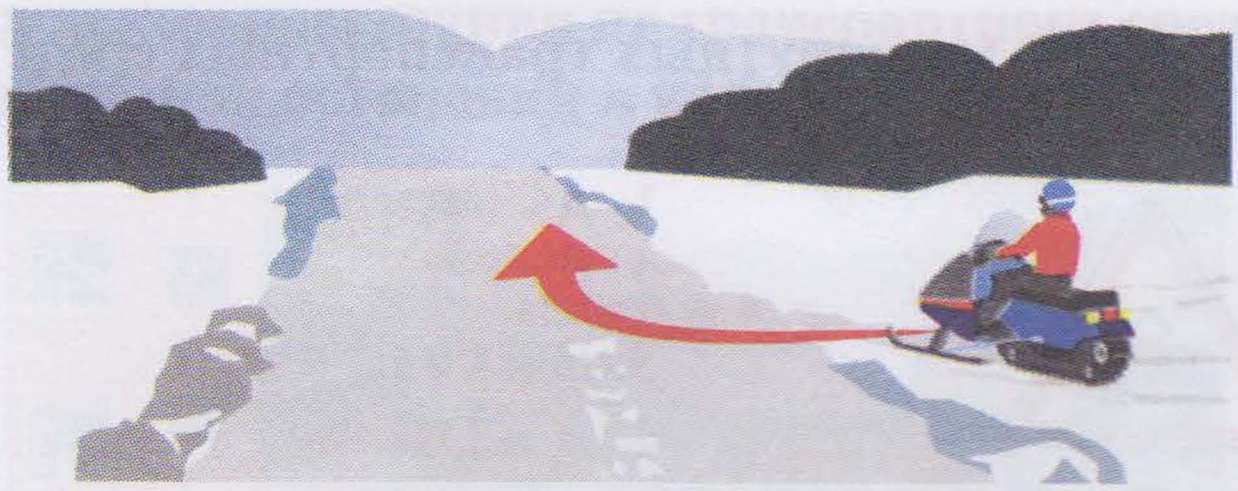

Должен ли водитель транспортного средства подать сигнал поворота при выезде с поля на укатанную дорогу?

1. Должен.
2. Не должен.
3. На его усмотрение.

20

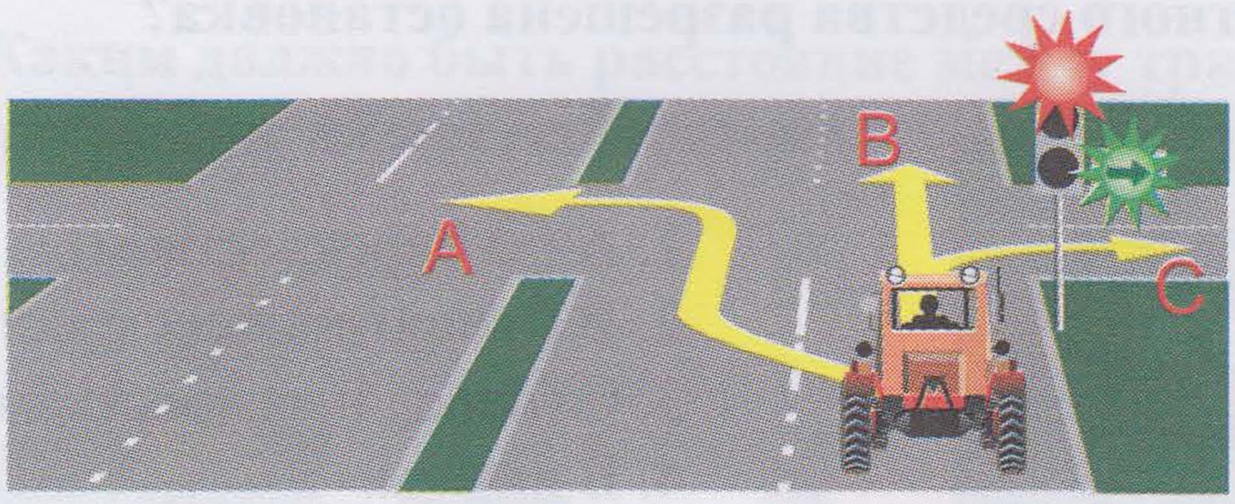

В каком направлении разрешено продолжить движение на перекрестке?

1. В любом.
2. B и C.
3. C.

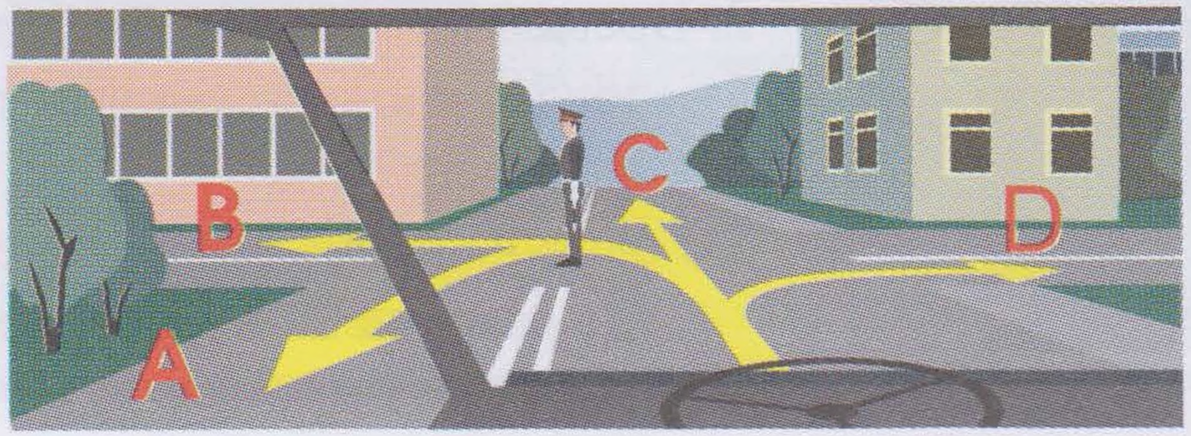

1. В любом.
2. С и D.
3. Во всех, кроме А.

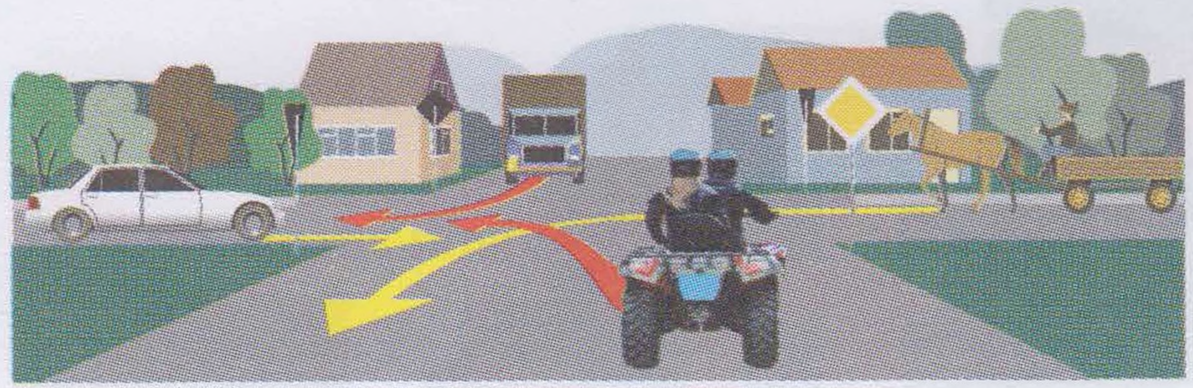

4 Последним перекресток проедет:

1. Грузовой автомобиль.
2. Легковой автомобиль.
3. Мотовездеход.
4. Гужевая повозка.

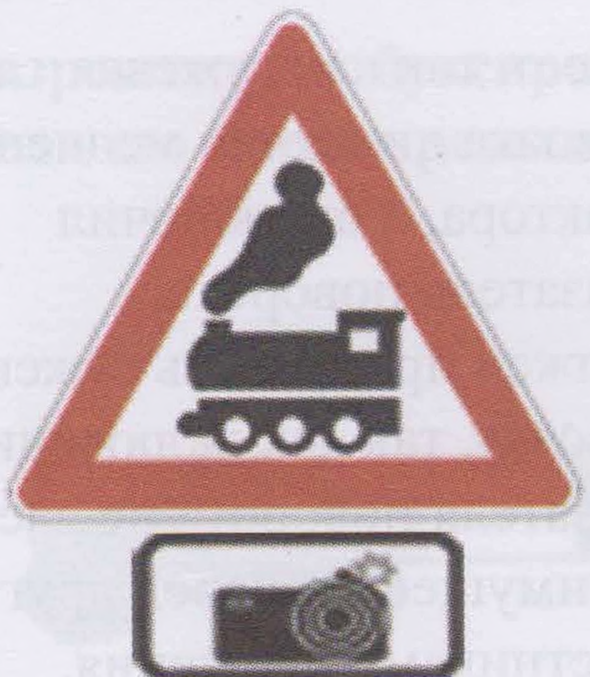

5 Что означает данная комбинация знаков?

1. Указывает, что в зоне железнодорожного переезда осуществляется фиксация нарушений ПДД в автоматическом режиме.
2. Указывает, что в зоне железнодорожного переезда запрещаются фото- и видеосъемка.

1 **Разрешается ли водителю пользоваться мобильным телефоном во время движения?**

1. Разрешается.
2. Разрешается только при использовании технического устройства, позволяющего вести переговоры без использования рук.
3. Разрешается только при движении со скоростью менее 40 км/ч.
4. Запрещается.

2

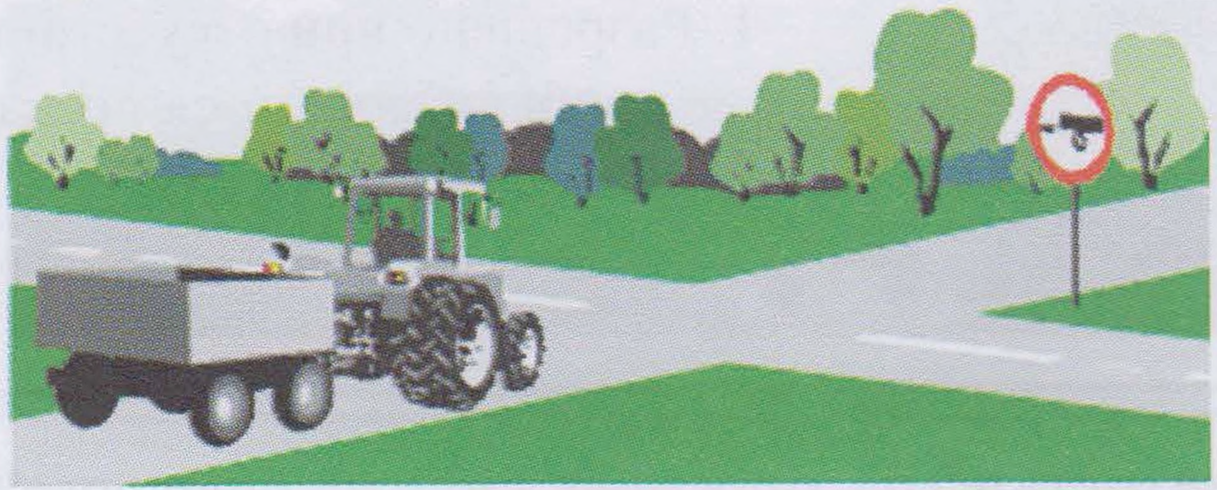

Разрешено ли водителю транспортного средства продолжить движение в прямом направлении?

1. Разрешено.
2. Запрещено.
3. Разрешено при обслуживания предприятий в этой зоне.

3 **В каких направлениях можно продолжить движение?**

6

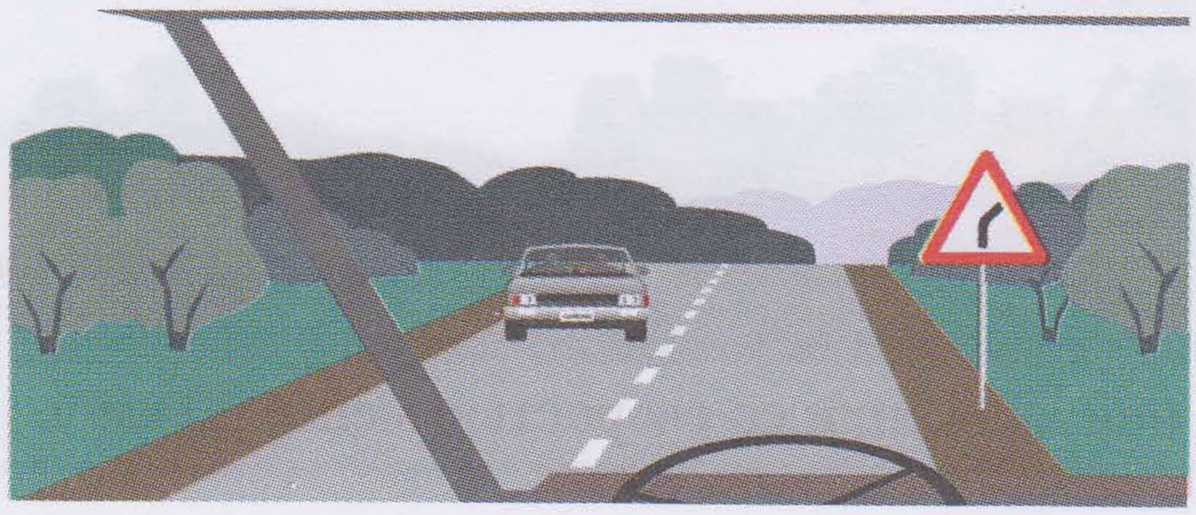

Что означает данный знак, установленный вне населенного пункта?

1. Впереди опасный поворот.
2. Через 50-100 м опасный поворот.
3. Через 150-300 м опасный поворот.

7

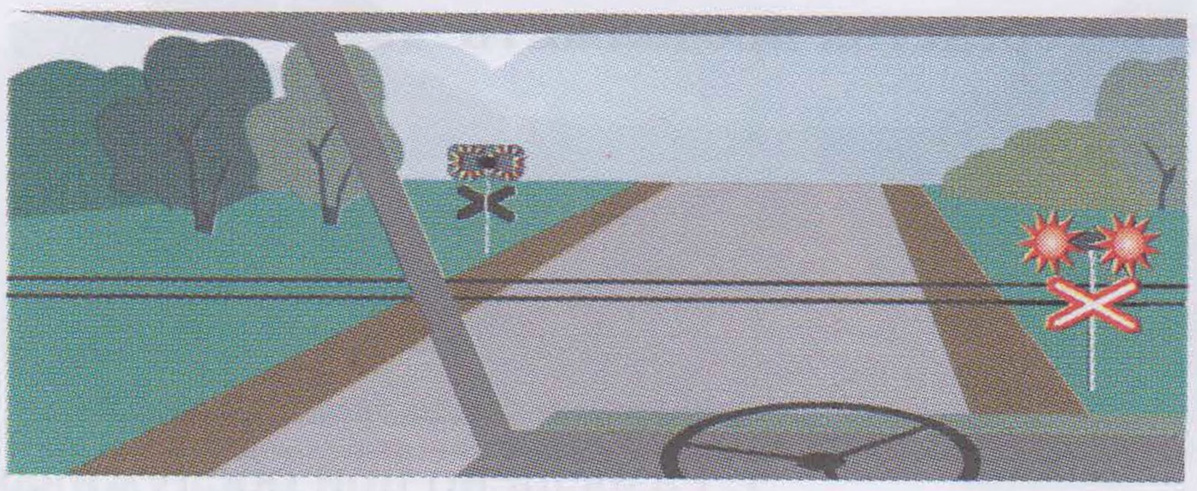

Разрешено ли продолжить движение через железнодорожный переезд?

1. Разрешено при отсутствии приближающегося поезда.
2. Запрещено.

8

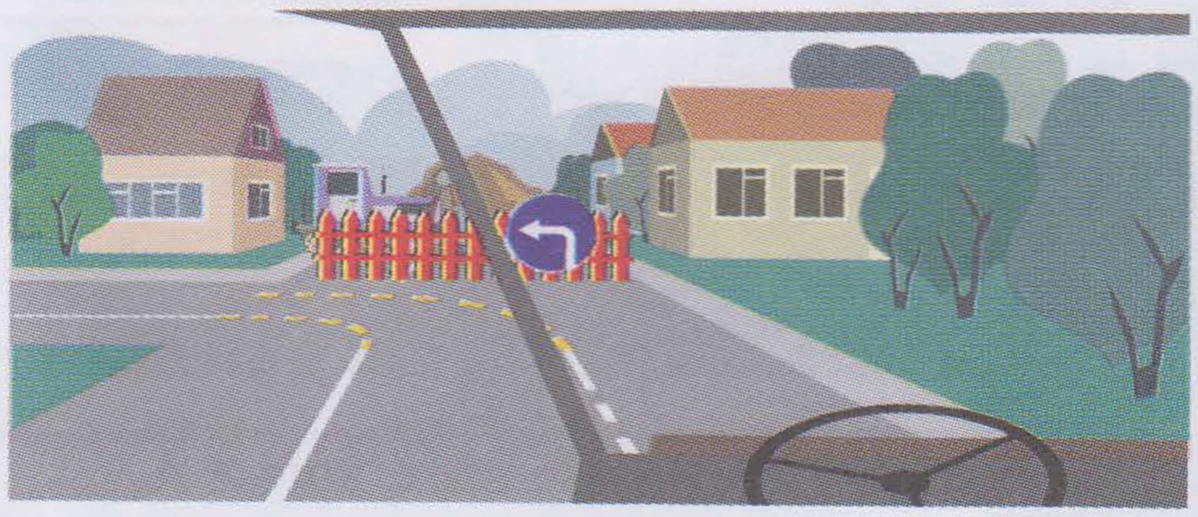

Что обозначает оранжевая линия разметки?

1. Границы полос в пределах перекрестка.
2. Временная линия разметки, обозначающая границы полос на перекрестке.
3. Границы полос на перекрестке, где разрешено перестроение.

9

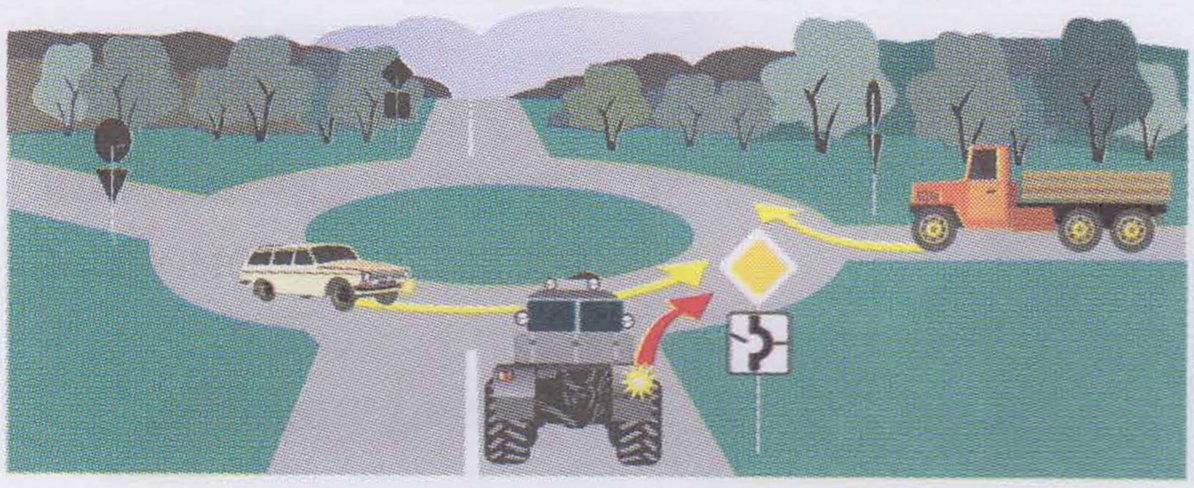

Какое транспортное средство первым проедет перекресток?

1. Легковой автомобиль.
2. Трактор.
3. Грузовой автомобиль.

10

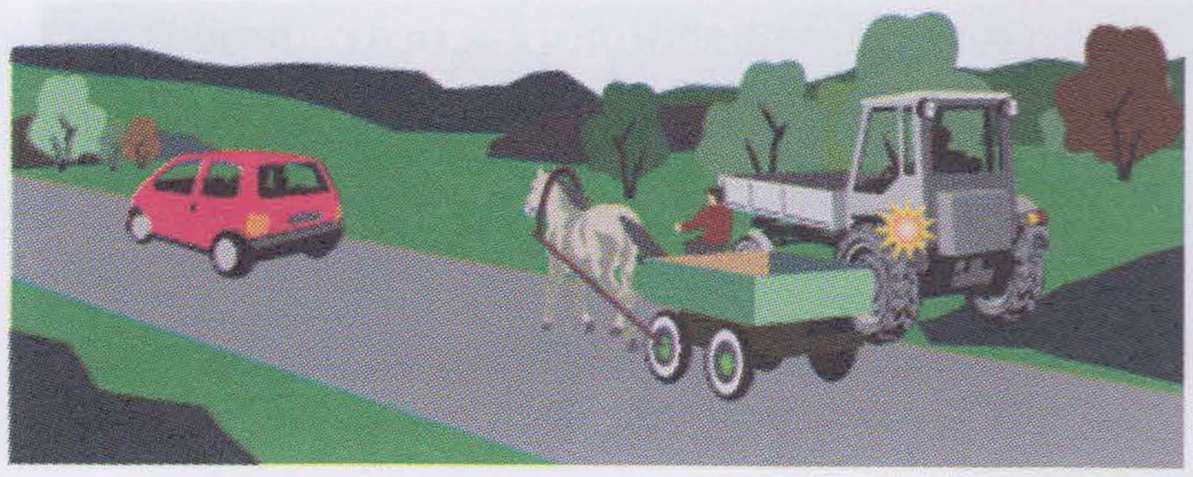

Имеет ли право водитель самоходной машины, включив указатели поворота, сразу начать движение?

1. Имеет, так как гужевая повозка движется медленнее трактора, а он включил указатель поворота.
2. Должен пропустить гужевую повозку, так как включение указателя поворота не дает преимущества перед другими участниками движения.

11

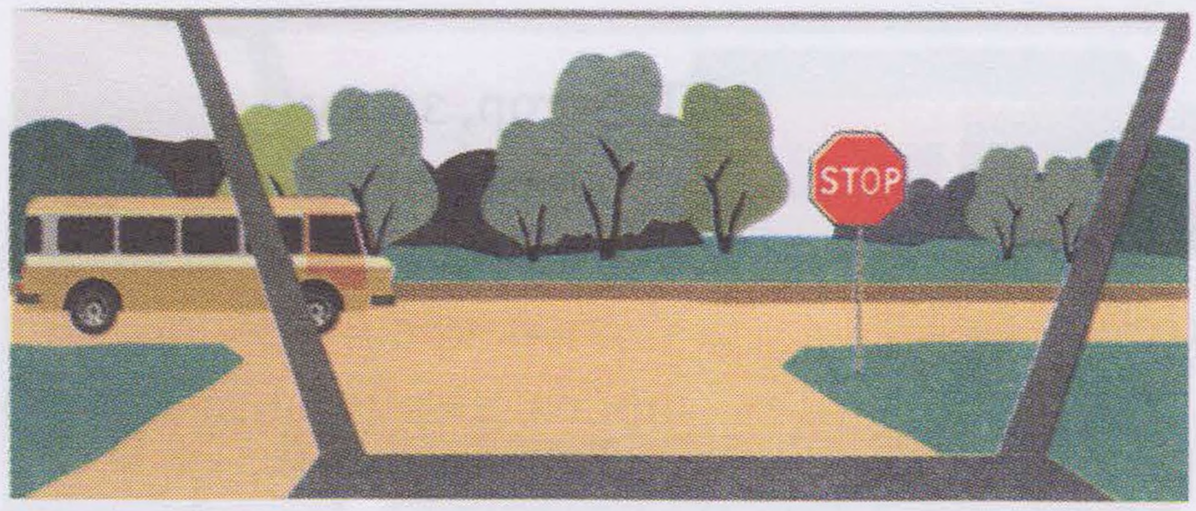

В каком месте Вы должны остановиться перед перекрестком?

1. Перед знаком.
2. Перед краем пересекаемой проезжей части.

12

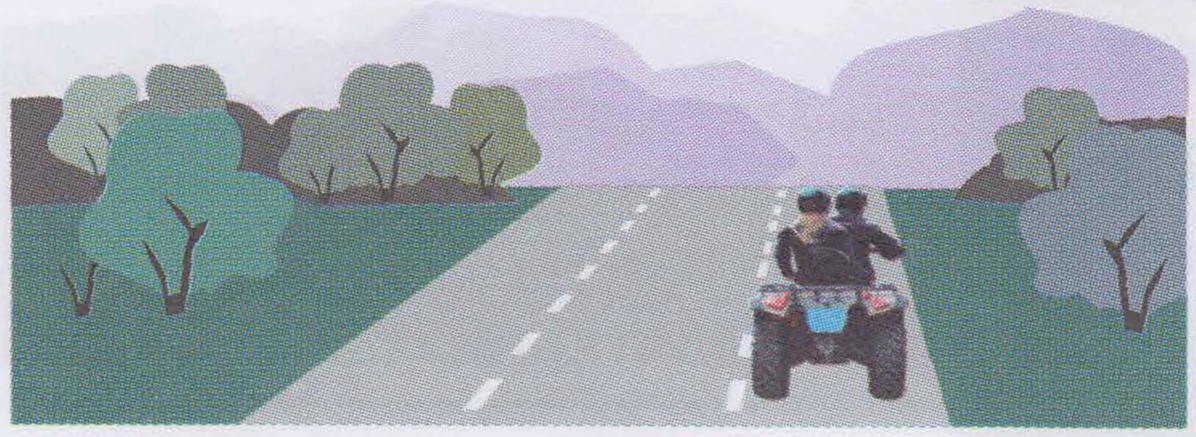

В каких случаях водителю разрешено выезжать на среднюю полосу движения?

1. При обгоне.
2. При объезде.
3. Для поворота налево или разворота.
4. Во всех перечисленных случаях.

13

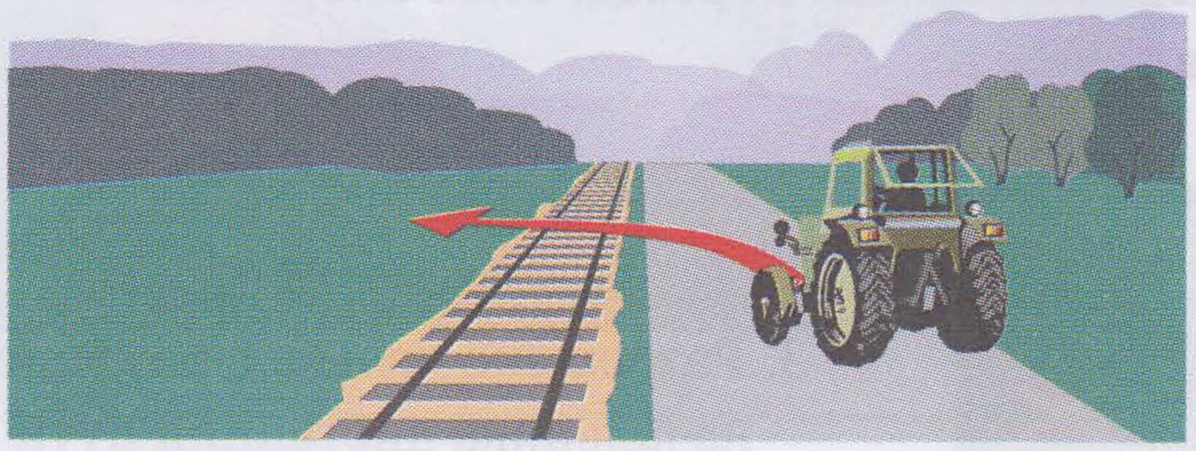

Разрешено ли транспортному средству в данном месте выехать на поле?

1. Разрешено при отсутствии приближающего поезда.
2. Запрещено.

14

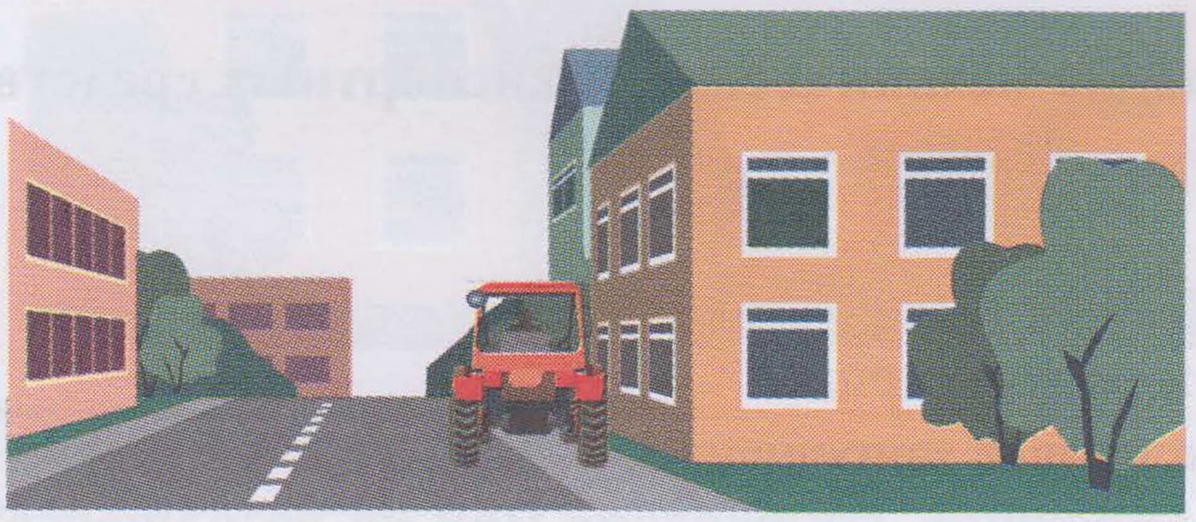

Разрешено ли водителю самоходной машины остановиться на краю тротуара, граничащего с проезжей частью?

1. Разрешено.
2. Запрещено.
3. Разрешено, если не будет создано помех движению пешеходов.

15

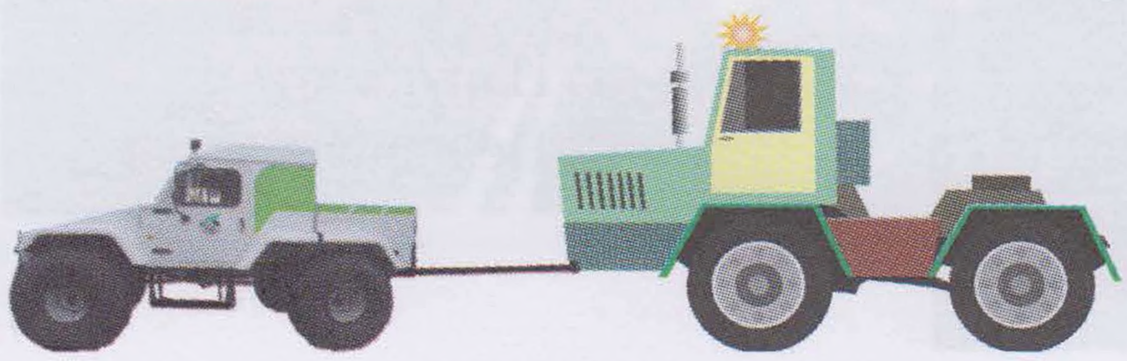

Разрешено ли буксировать трактор с недействующей тормозной системой, если его масса превышает половину массы Вашего транспортного средства?

1. Разрешено.
2. Разрешено на жесткой сцепке при скорости не более 30 км/ч.
3. Запрещено.

16

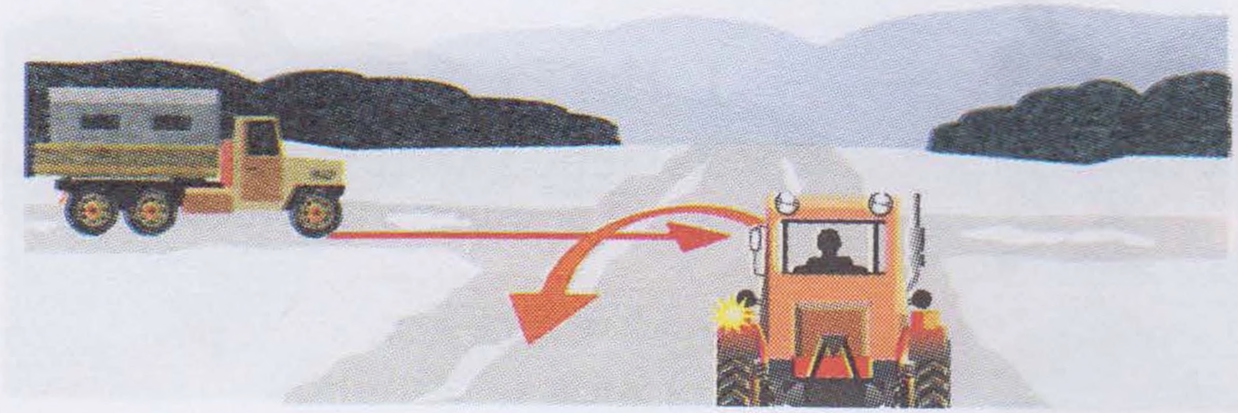

В какой последовательности проедут перекресток транспортные средства?

1. Трактор, затем грузовой автомобиль.
2. Трактор первым выезжает на перекресток, а после проезда грузового автомобиля заканчивает разворот.

17

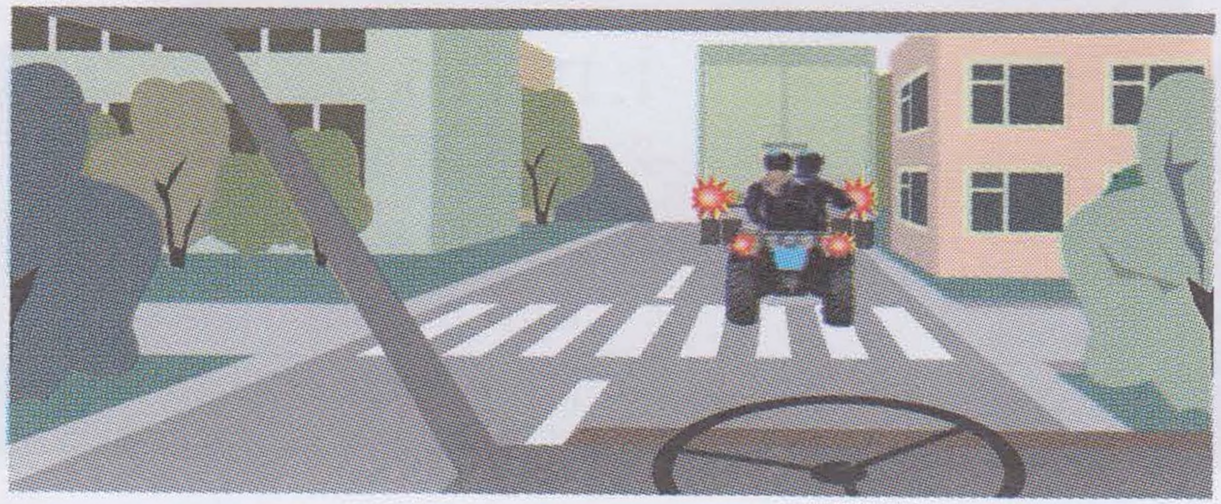

Разрешено ли въехать на пешеходный переход, если за ним образовался затор?

1. Разрешено.
2. Запрещено.
3. По усмотрению водителя.

18

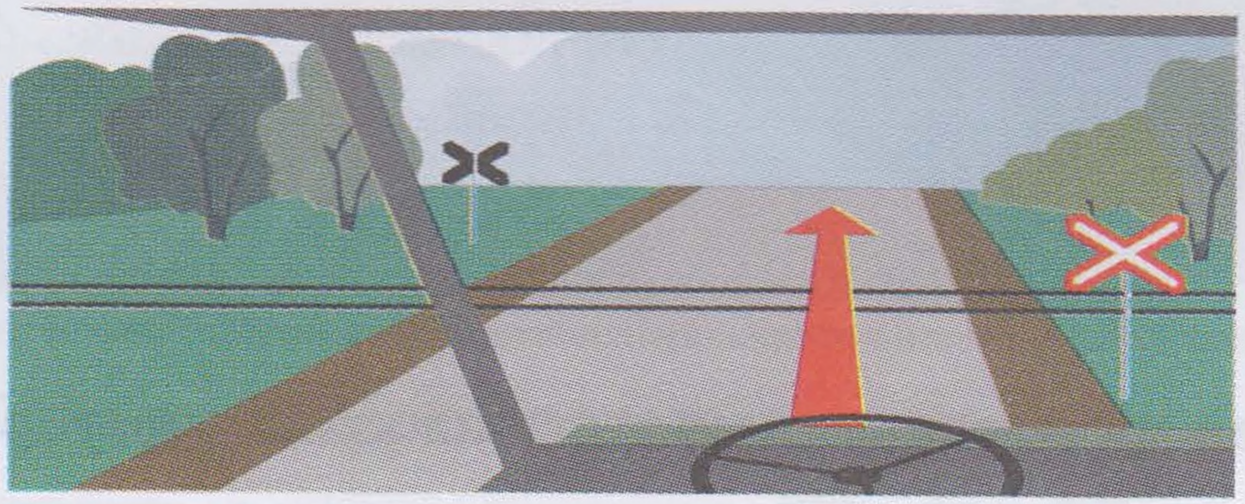

Разрешено ли проехать через железнодорожный переезд, если скорость движения транспортного средства менее 8 км/ч?

1. Разрешено.
2. Запрещено.
3. Разрешено только с разрешения начальника дистанции пути железной дороги.

19 Каким способом разрешена буксировка механических транспортных средств в гололед?

1. На гибкой сцепке.
2. На жесткой сцепке.
3. Буксировка запрещена.

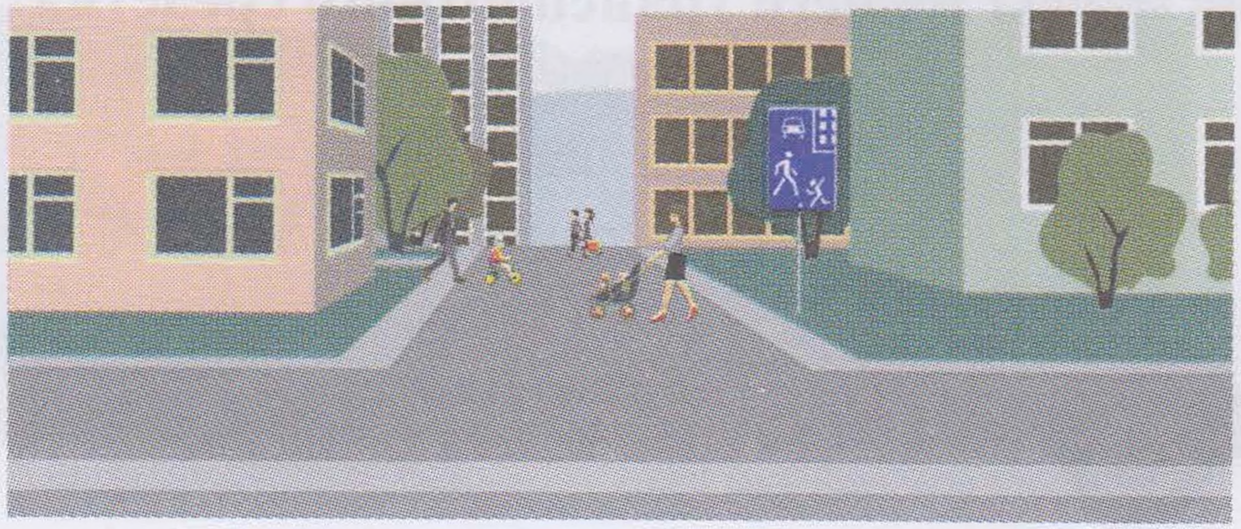

20 Нарушают ли пешеходы ПДД, двигаясь по проезжей части?

1. Нарушают.
2. Не нарушают.

1

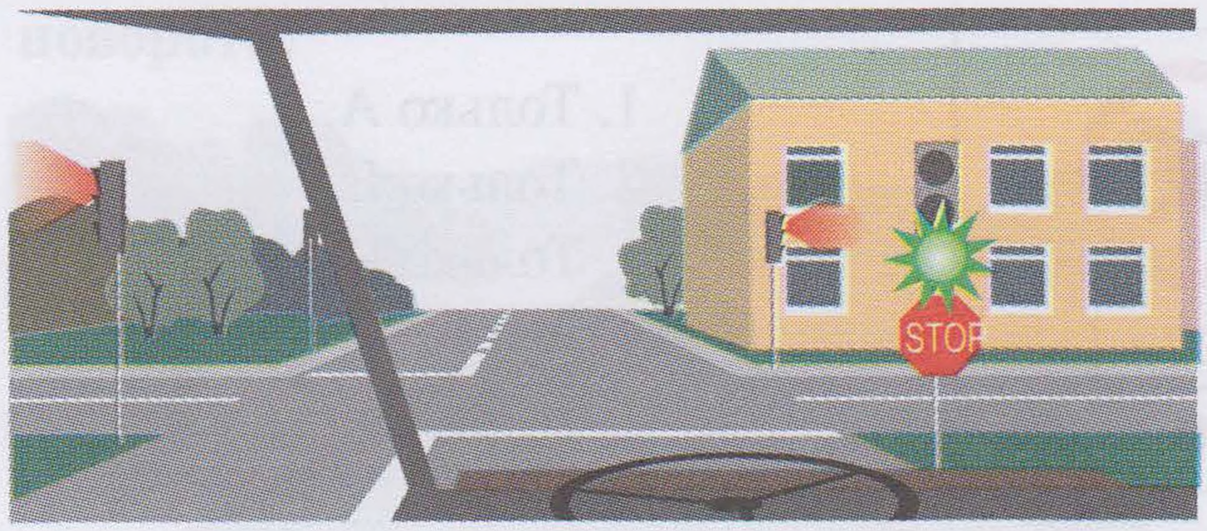

Как Вы должны поступить в данной ситуации?

1. Остановиться у стоп-линии, затем продолжить движение.
2. Продолжить движение без остановки.

2

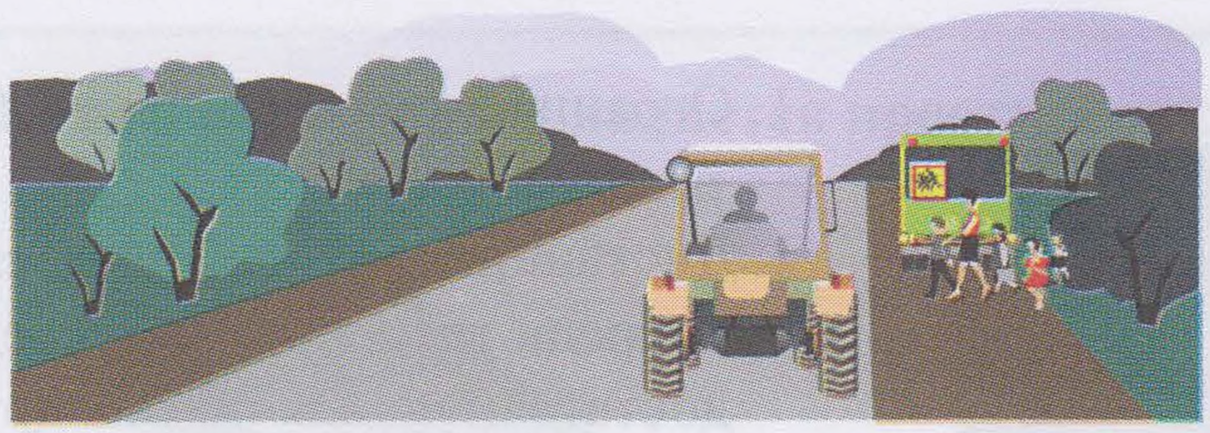

Как должен поступить водитель трактора в данной ситуации?

1. Продолжить движение.
2. Снизить скорость, при необходимости остановиться и пропустить группу детей.

3

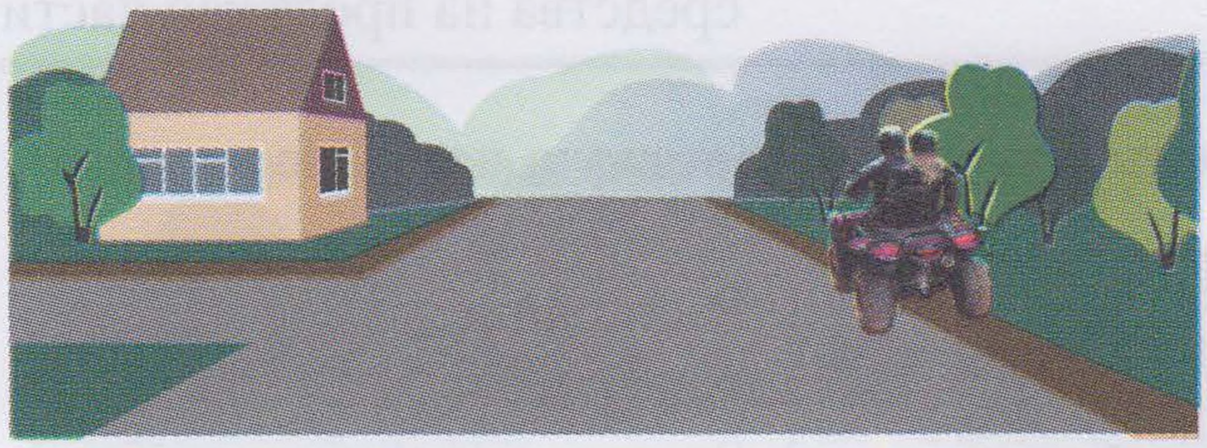

Разрешено ли водителю мотовездехода остановиться в данном месте?

1. Да.
2. Нет.

4

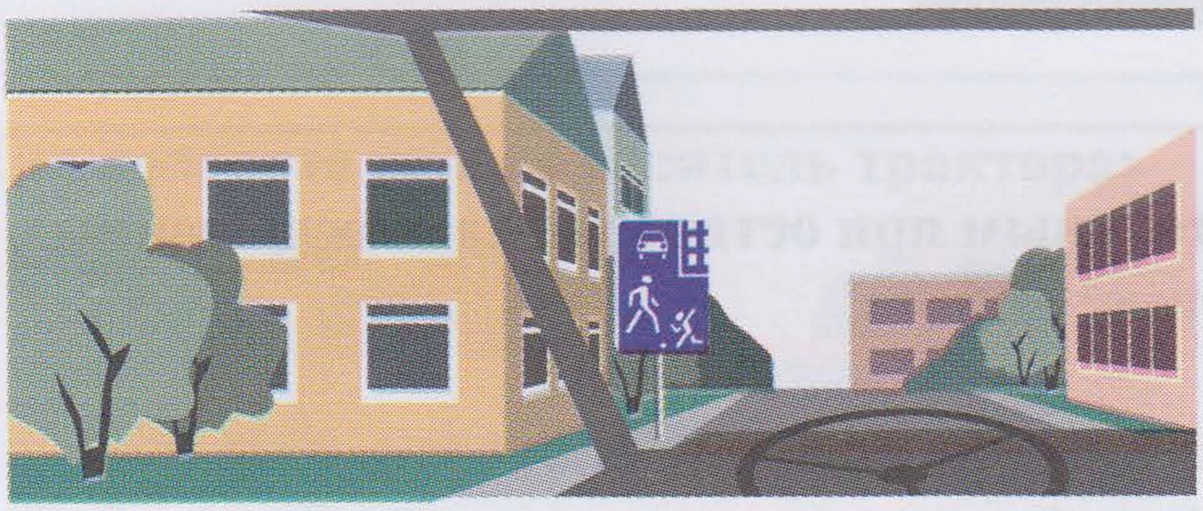

Разрешено ли Вам сквозное движение в обозначенной знаком зоне?

1. Разрешено.
2. Запрещено.

5

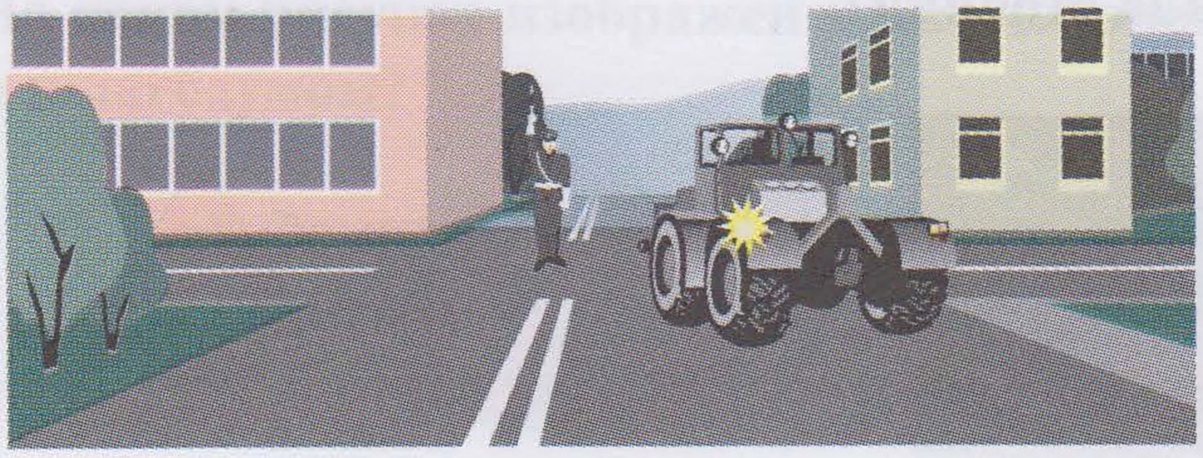

Разрешается ли Вам продолжить движение, если регулировщик поднял руку вверх после того, как Вы въехали на перекресток?

1. Не разрешается.
2. Разрешается, только если Вы поворачиваете направо.
3. Разрешается.

6

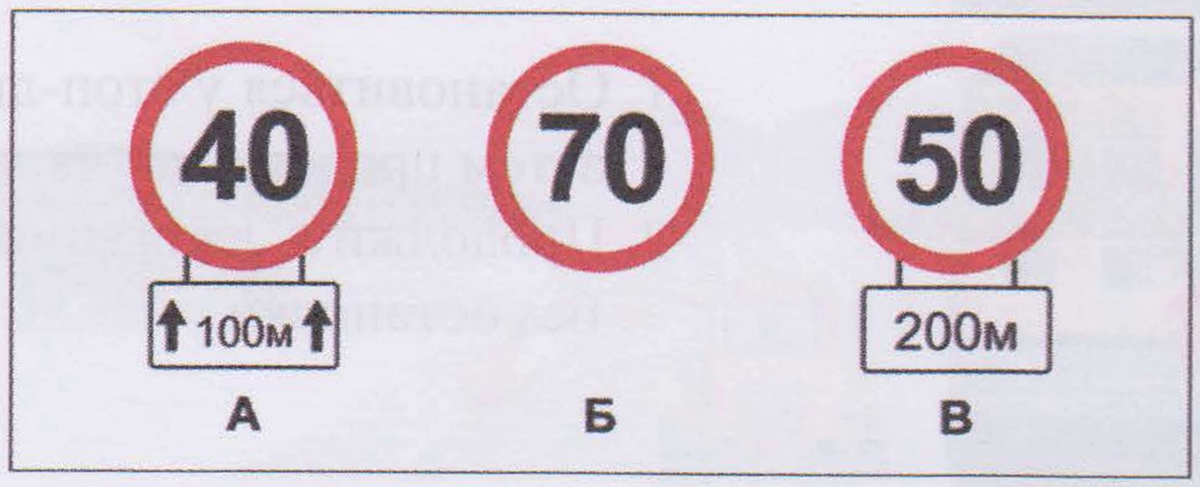

Требования каких знаков вступают в силу с места, где они установлены?

1. Только А.
2. Только Б.
3. Только В.
4. А и Б.

7

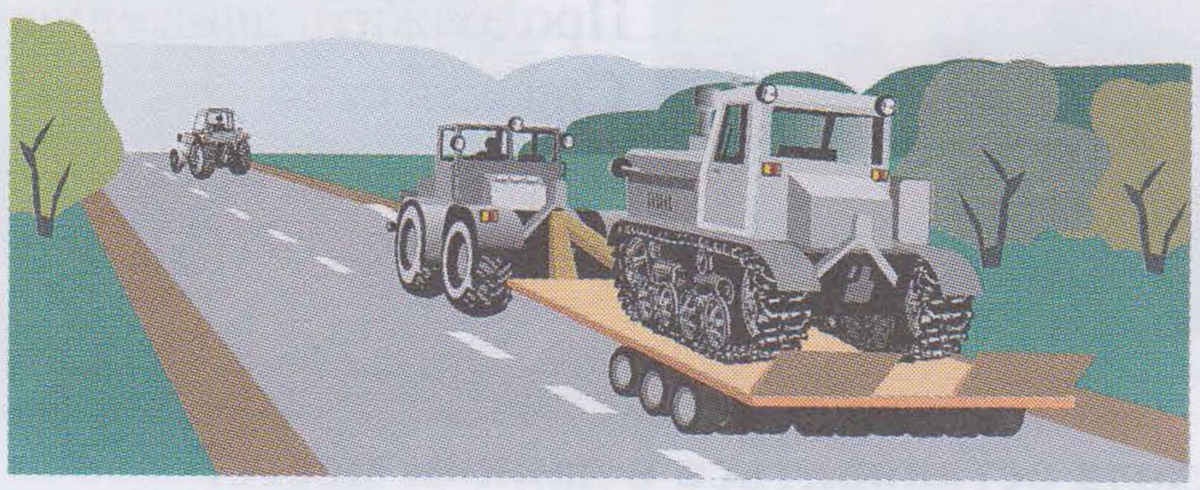

Что должен соблюдать водитель состава транспортных средств длиной более 7 м?

1. Ограничение скоростного режима.
2. Дистанцию до движущегося впереди транспортного средства, достаточную для обгона другими транспортными средствами.
3. Расположение транспортного средства на проезжей части.

8

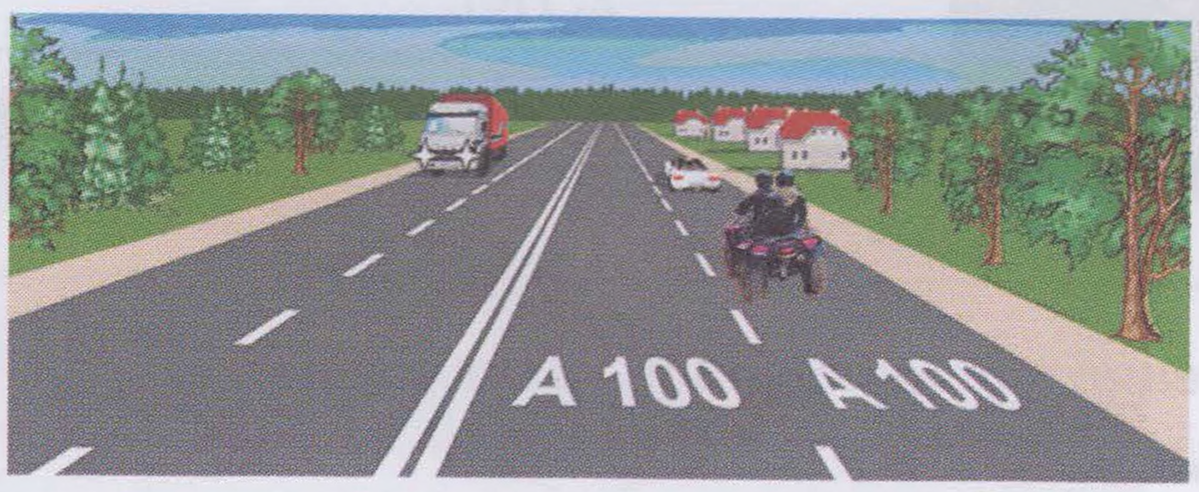

Что обозначает разметка «А-100», нанесенная на проезжую часть дороги?

1. Расстояние до ближайшего перекрестка.
2. Расстояние до ближайшего населенного пункта.
3. Номер дороги или маршрута.

9 **Какое действие является необязательным при остановке на неосвещенных участках дорог в темное время суток?**

1. Включить габаритные огни.
2. Включить фары ближнего света.
3. Выставить знак аварийной остановки.

10

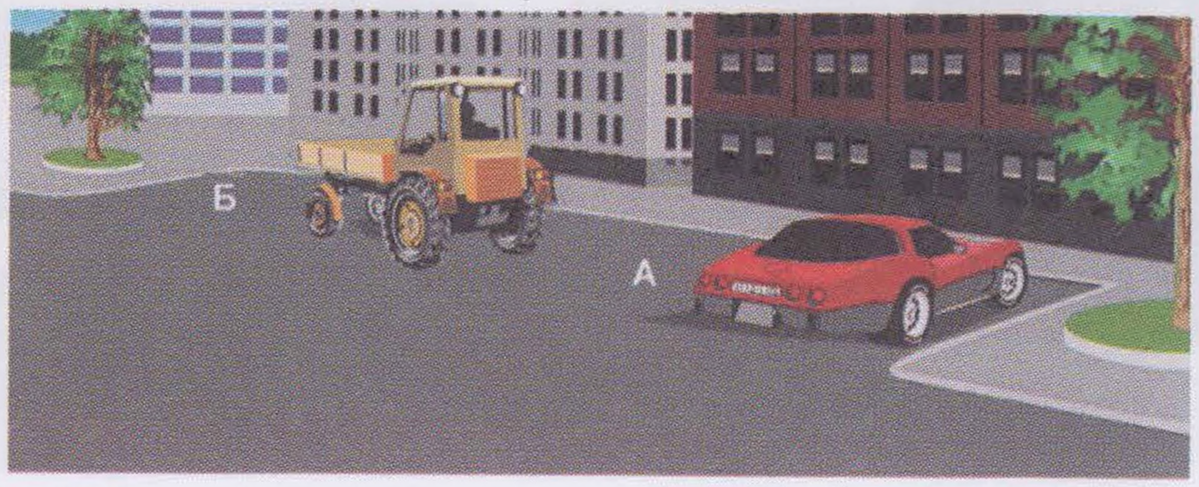

Кто из водителей нарушил правила стоянки?

1. Водитель автомобиля.
2. Водитель трактора.
3. Никто не нарушил.

11

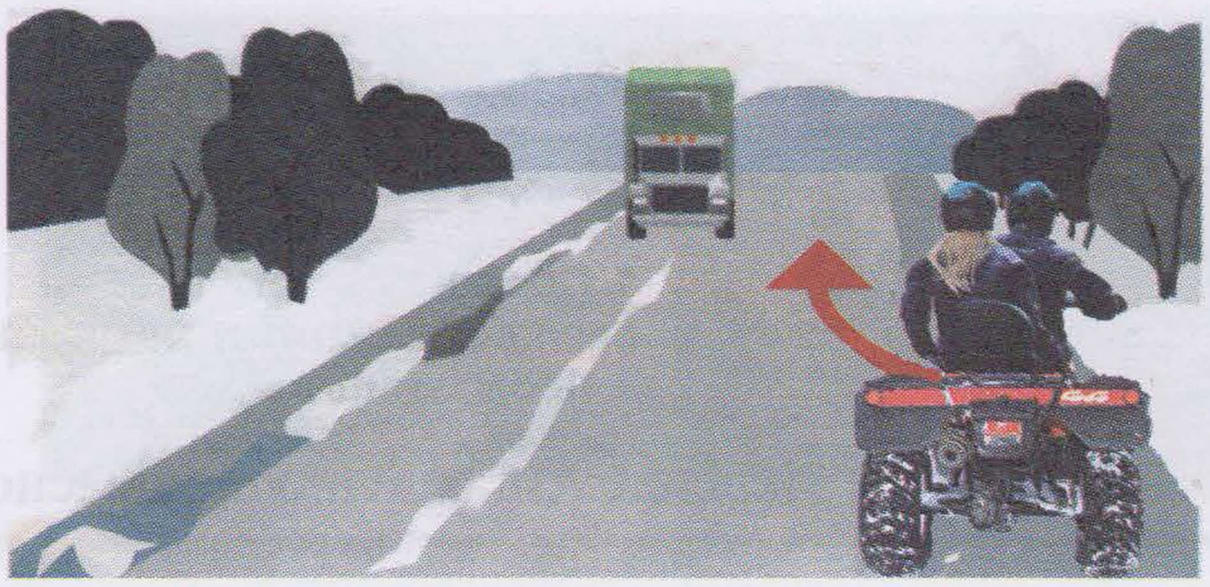

Обязан ли водитель, начиная движение с обочины дороги, влючить указатели поворота?

1. Обязан.
2. Не обязан.
3. Обязан при наличии рядом других транспортных средств.

12

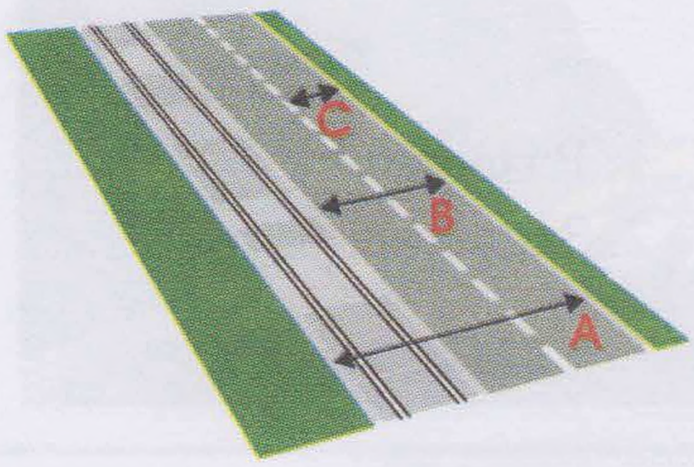

Какая часть дороги является проезжей частью?

1. Только А.
2. Только В.
3. Только С.

13

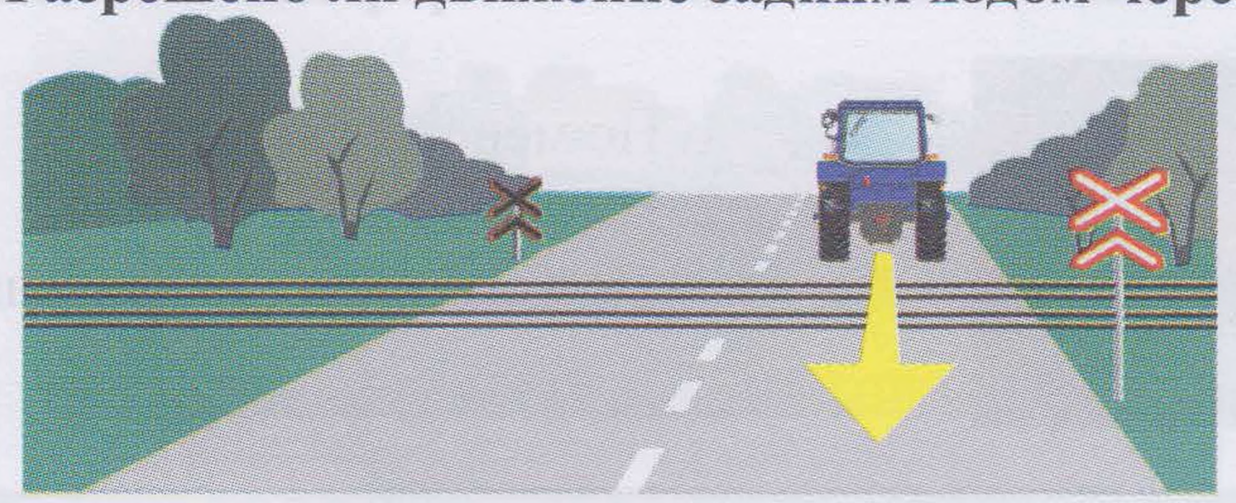

Разрешено ли движение задним ходом через железнодорожный переезд?

1. Разрешено.
2. Запрещено.

14

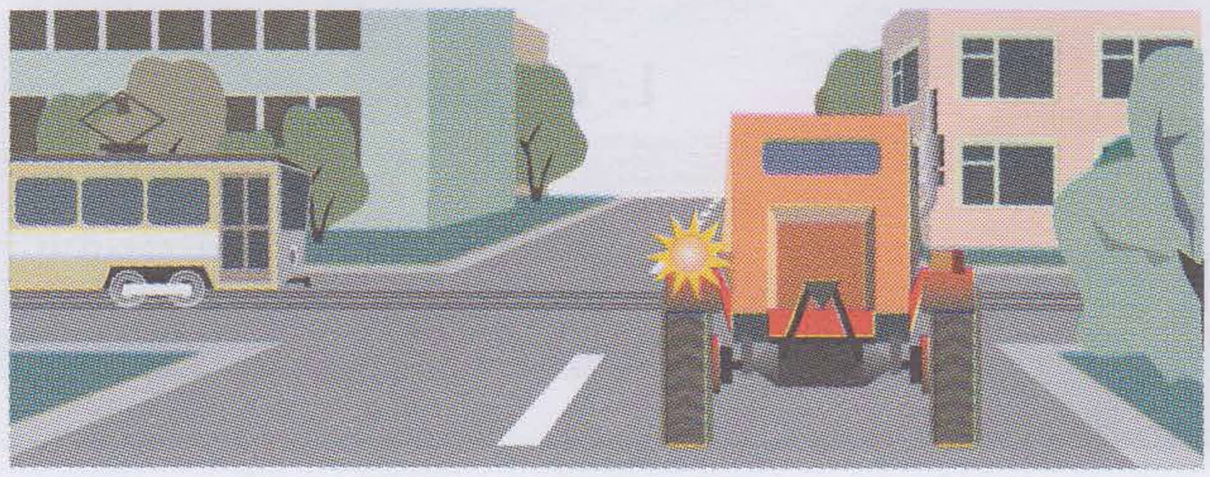

При повороте налево водитель трактора:

1. Имеет право проехать первым.
2. Должен пропустить трамвай.

15 **На каком рисунке изображен знак железнодорожного переезда со шлагбаумом?**

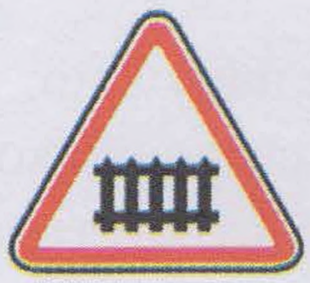

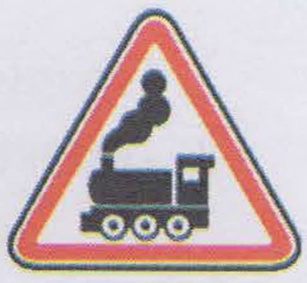

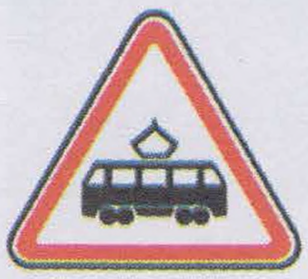

1. А.
2. А и С.
3. В.
4. С.

16

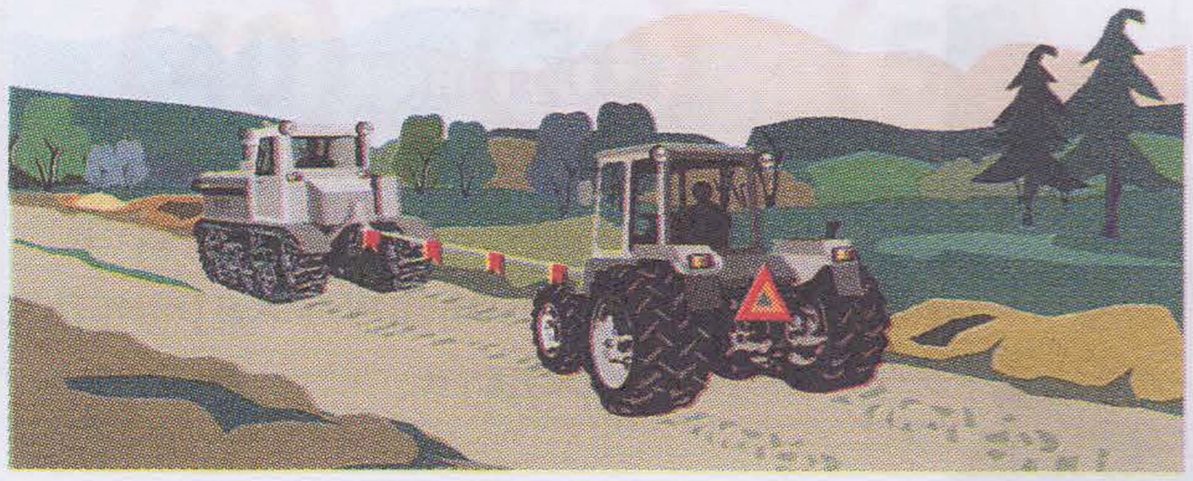

Каким способом должно быть обозначено буксируемое транспортное средство при неисправной аварийной световой сигнализации?

1. Должны быть включены внешние световые приборы.
2. На задней части должен быть закреплен знак аварийной остановки.
3. На задней части должен быть закреплен знак «Прочие опасности».

17

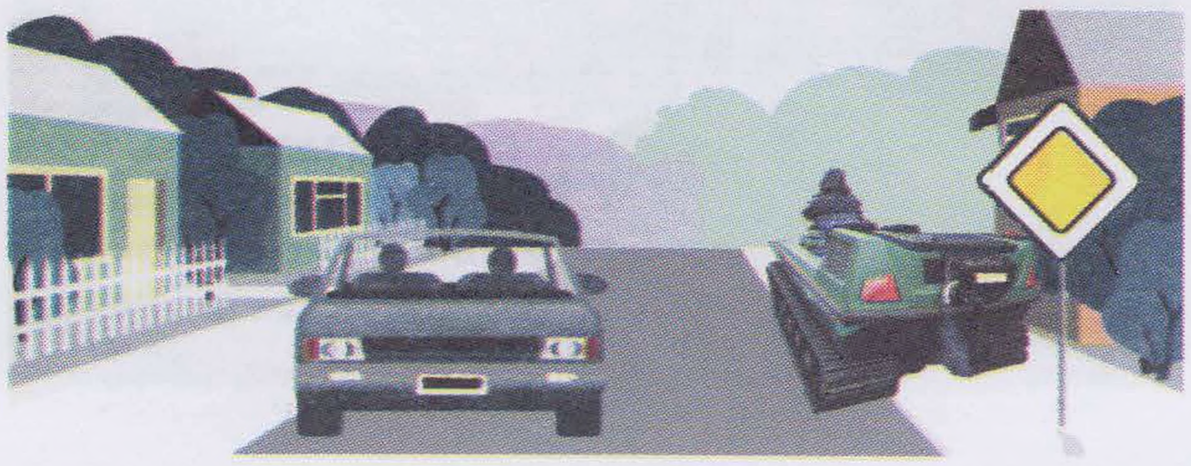

Разрешено ли водителю мотовездехода остановиться в данном месте в населенном пункте?

1. Разрешено.
2. Запрещено.

18

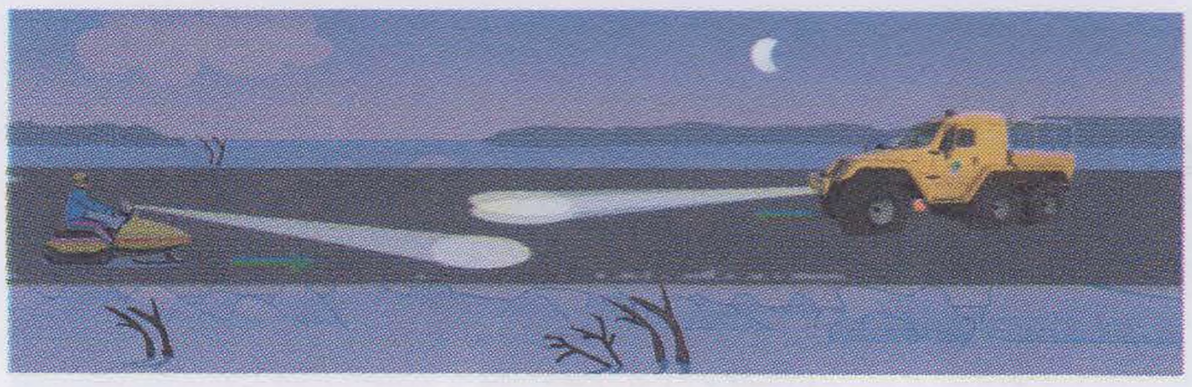

На каком расстоянии необходимо переключить дальний свет фар на ближний?

1. Не менее чем за 150 м.
2. Не менее чем за 300 м.
3. По усмотрению водителя.

19

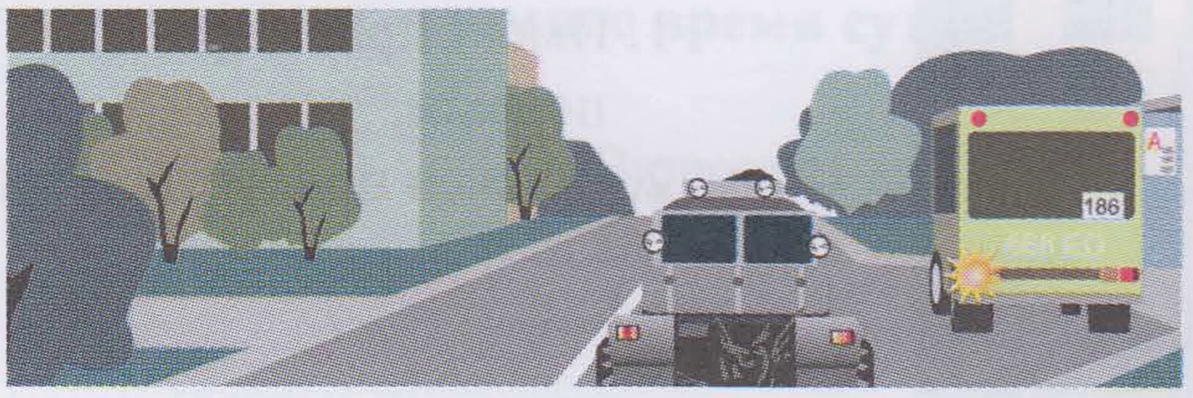

Какое транспортное средство имеет преимущество движения?

1. Трактор.
2. Автобус, начинающий движение от обозначенной остановки.

20

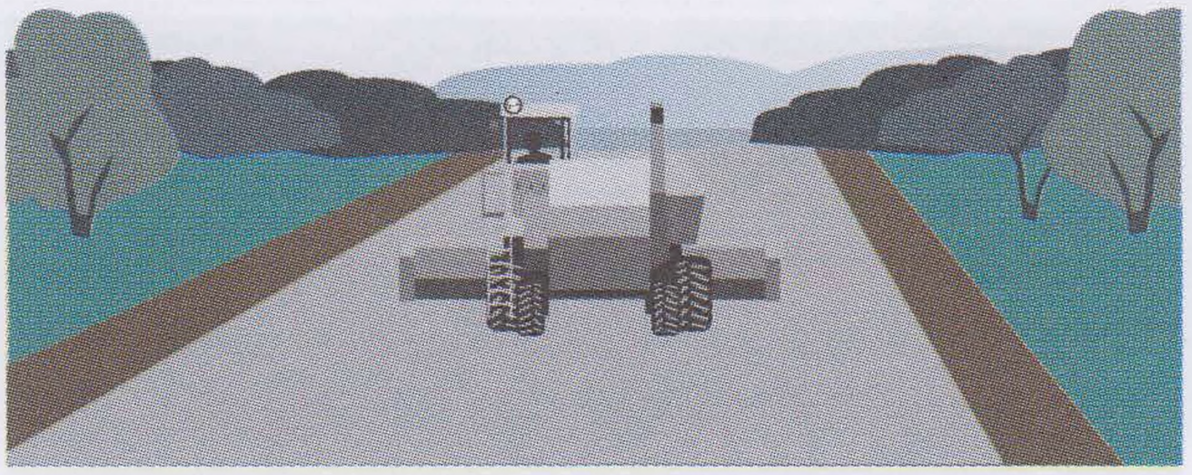

Что нарушает водитель самоходного комбайна при движении по дороге?

1. Правил не нарушает.
2. Движется с малой скоростью.
3. Не занял соответствующую полосу для движения.

1

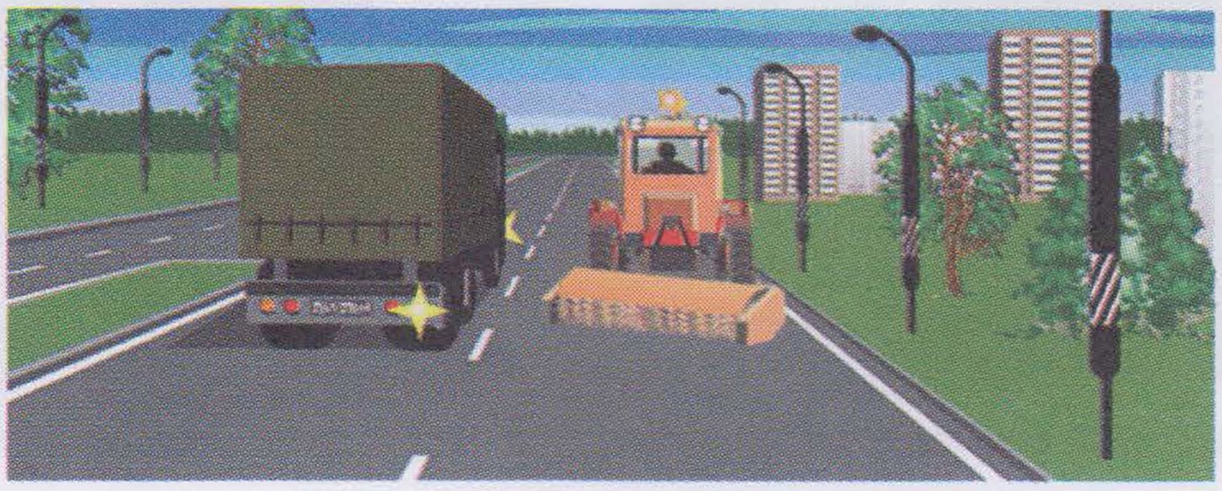

Обязан ли водитель трактора уступить дорогу грузовому автомобилю при его перестроении?

1. Обязан.
2. Не обязан.

2

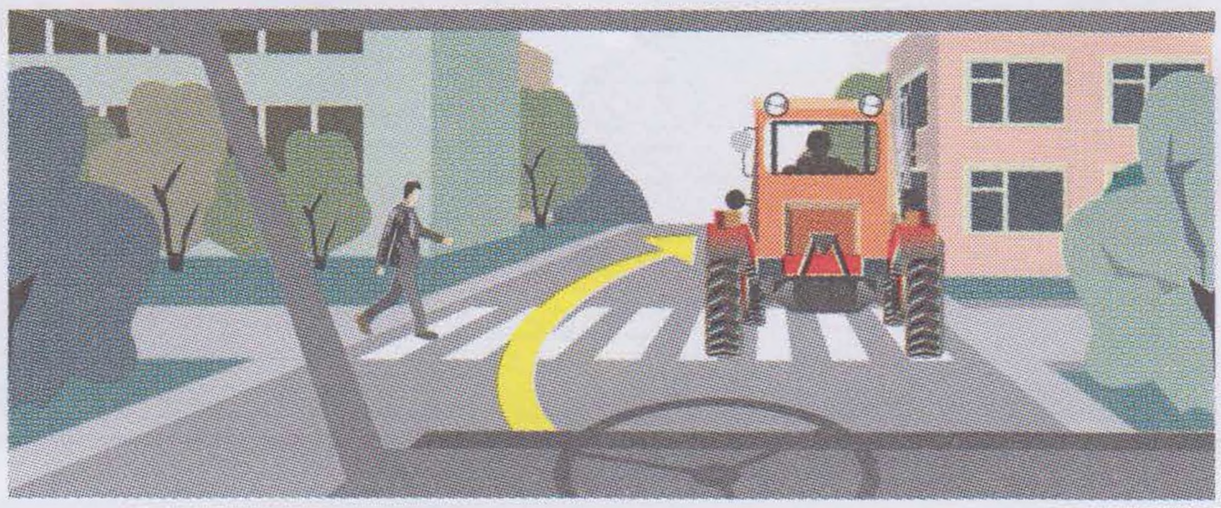

Разрешено ли совершить обгон в данной ситуации?

1. Разрешено.
2. Запрещено.

3

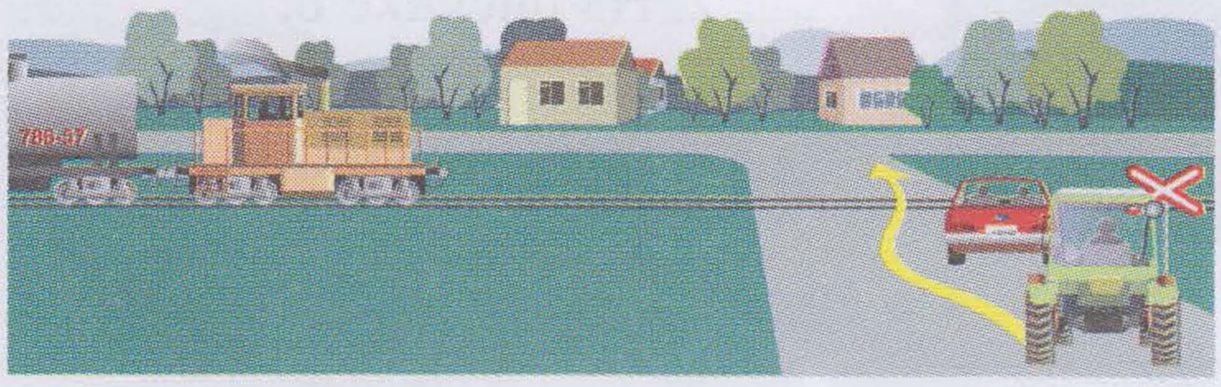

Разрешено ли водителю трактора объехать стоящий перед железнодорожным переездом легковой автомобиль?

1. Разрешено.
2. Запрещено.

4

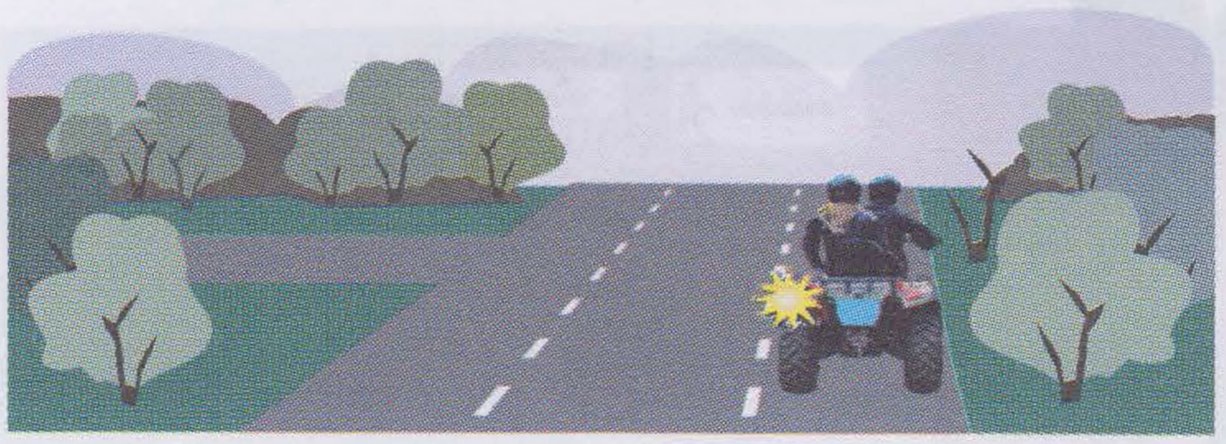

С какой полосы Вы должны совершить поворот налево?

1. С крайней правой.
2. Со средней.
3. С любой.

5

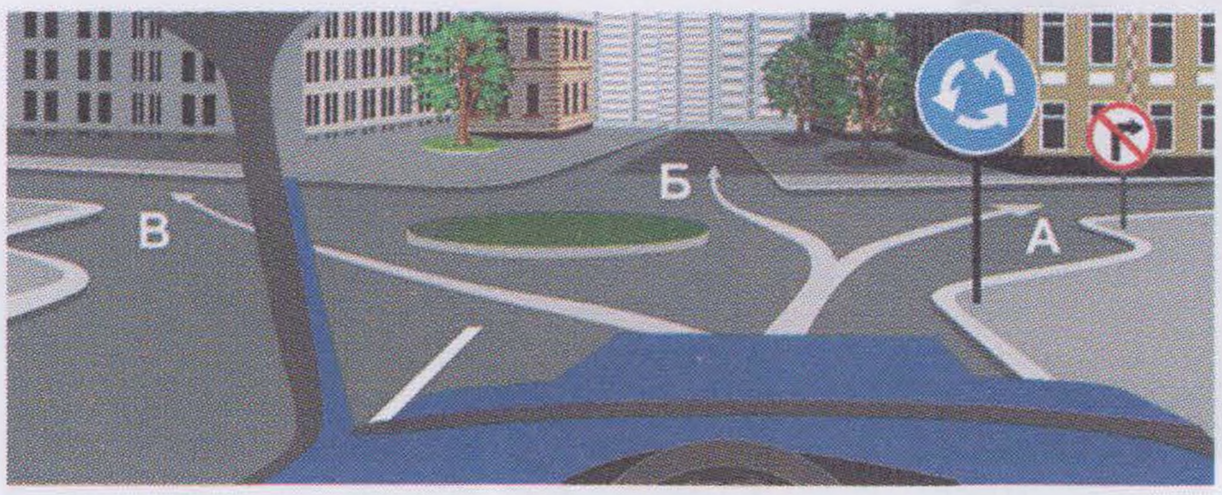

В каких направлениях разрешено продолжить движение?

1. Только А.
2. Только Б.
3. Только В.
4. Во всех направлениях.

6

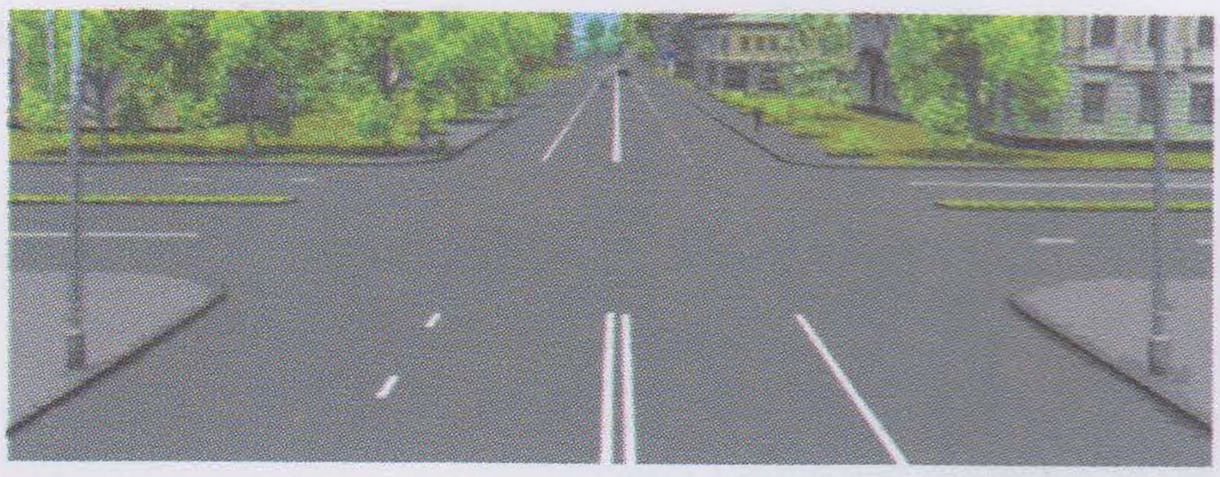

Сколько перекрестков изображено на рисунке?

1. Один.
2. Два.
3. Четыре.

7

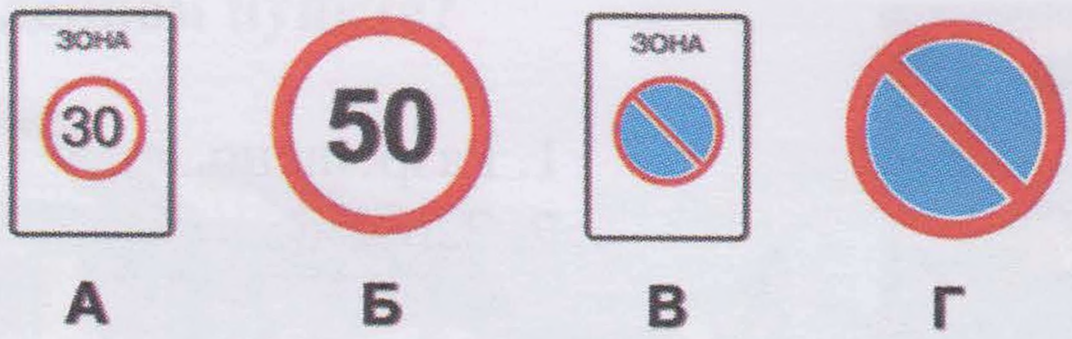

Действие каких знаков распространяется только до ближайшего перекрестка?

1. А и В.
2. Б и Г.
3. В и Г.
4. Всех указанных знаков.

8

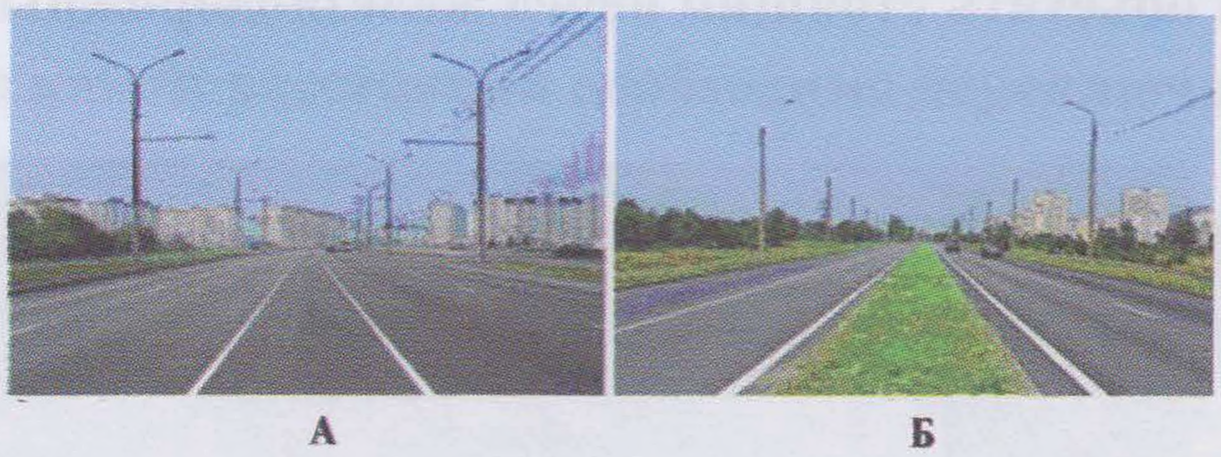

На каком рисунке изображена дорога с разделительной полосой?

1. На рисунке А
2. На рисунке Б.
3. На обоих рисунках.
4. Ни на одном.

9

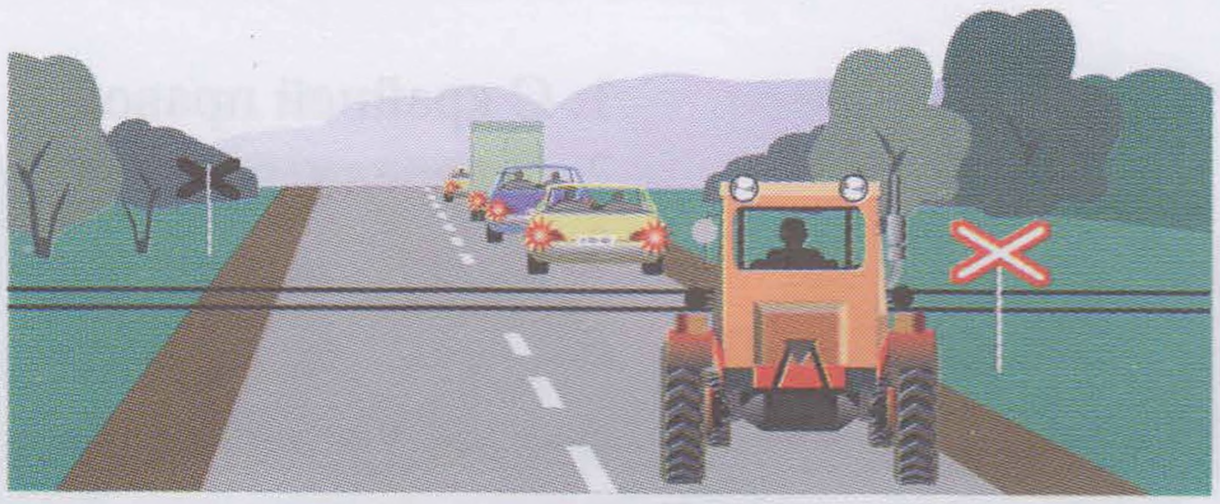

Разрешено ли водителю транспортного средства выехать на железнодорожный переезд, если за ним образовался затор?

1. Разрешено.
2. Запрещено.
3. Разрешено при отсутствии поезда в пределах видимости.

10

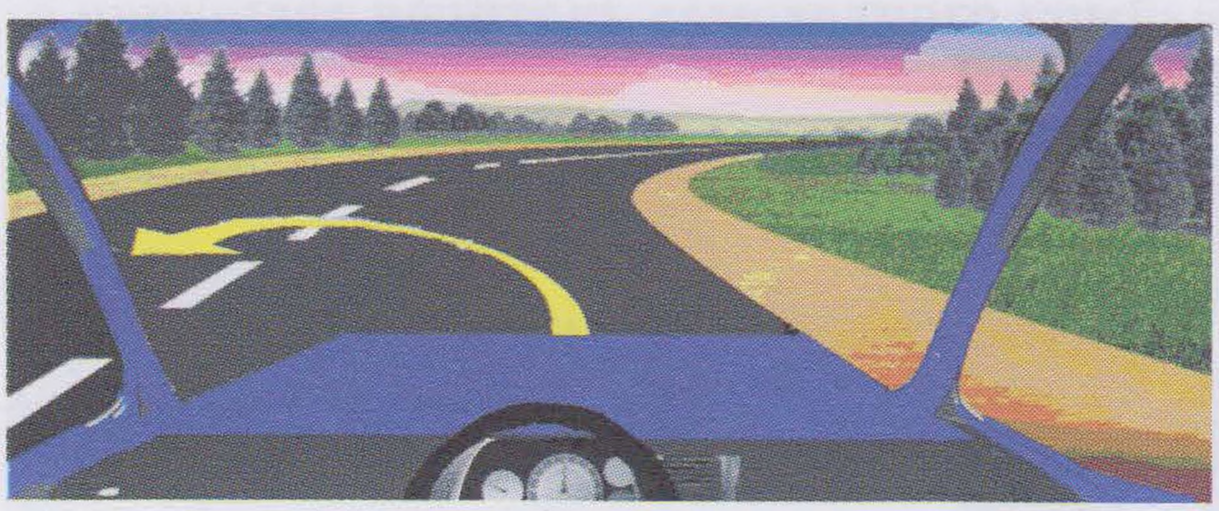

Разрешен ли разворот на указанном участке дороги?

1. Разрешен.
2. Не разрешен.
3. Разрешен только при видимости дороги более 100 м.

11

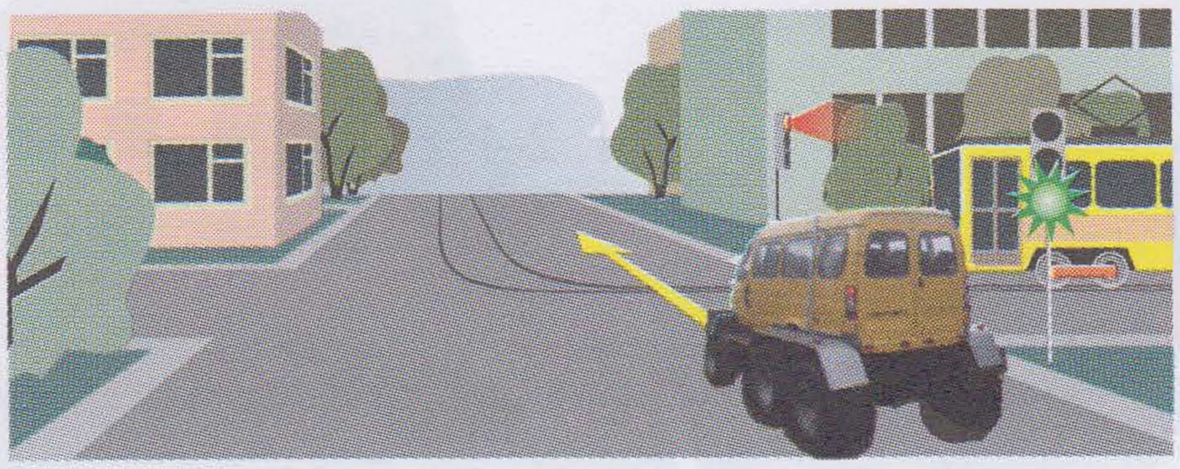

Должен ли водитель самоходной машины уступить дорогу трамваю?

1. Должен.
2. Не должен.

12

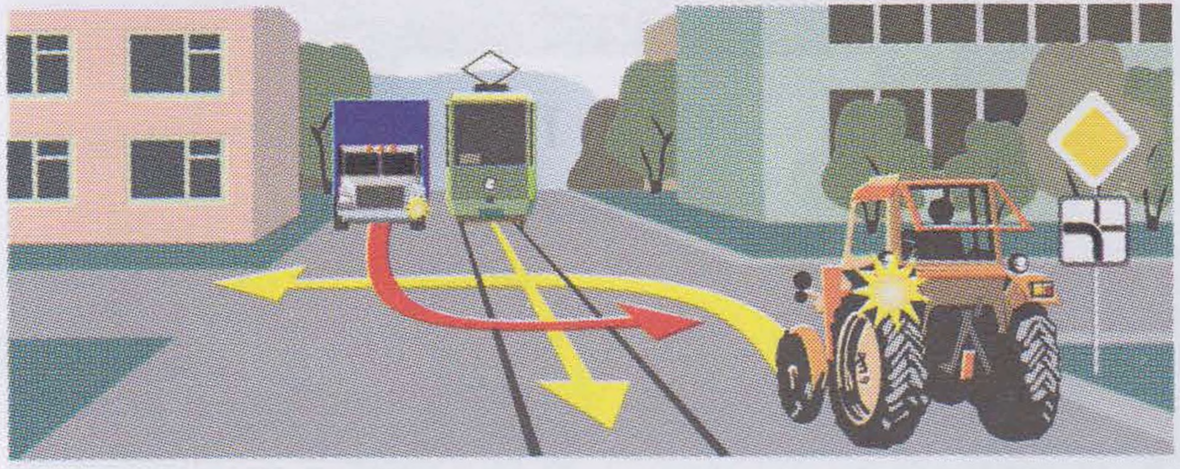

Транспортые средства проедут перекресток в следующем порядке:

1. Трактор, трамвай, грузовой автомобиль.
2. Трамвай, трактор, грузовой автомобиль.
3. Грузовой автомобиль, трактор, трамвай.

13

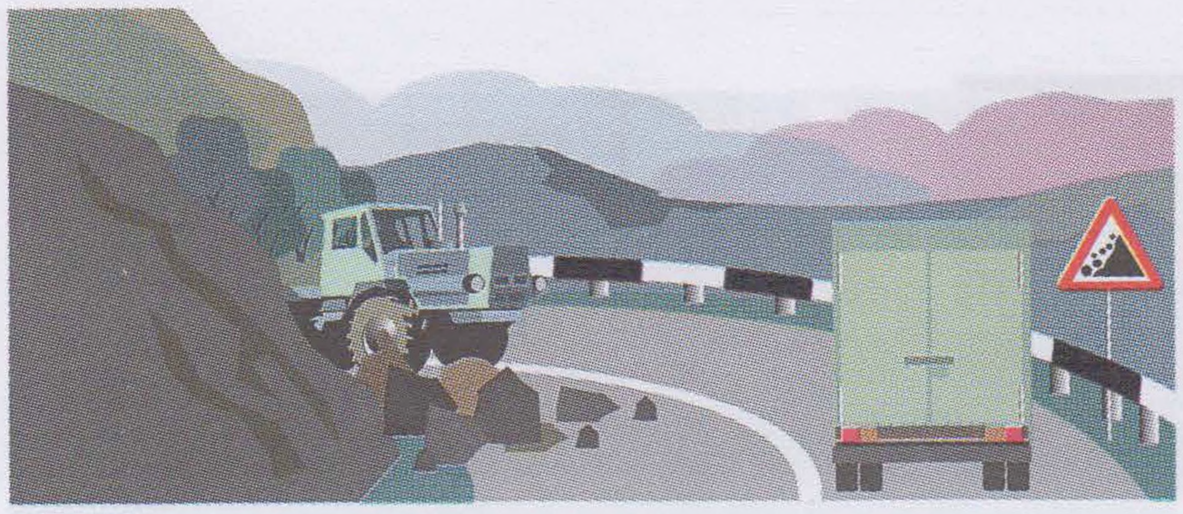

Водитель какого транспортного средства имеет преимущество при движении?

1. Трактора.
2. Грузового автомобиля.

14

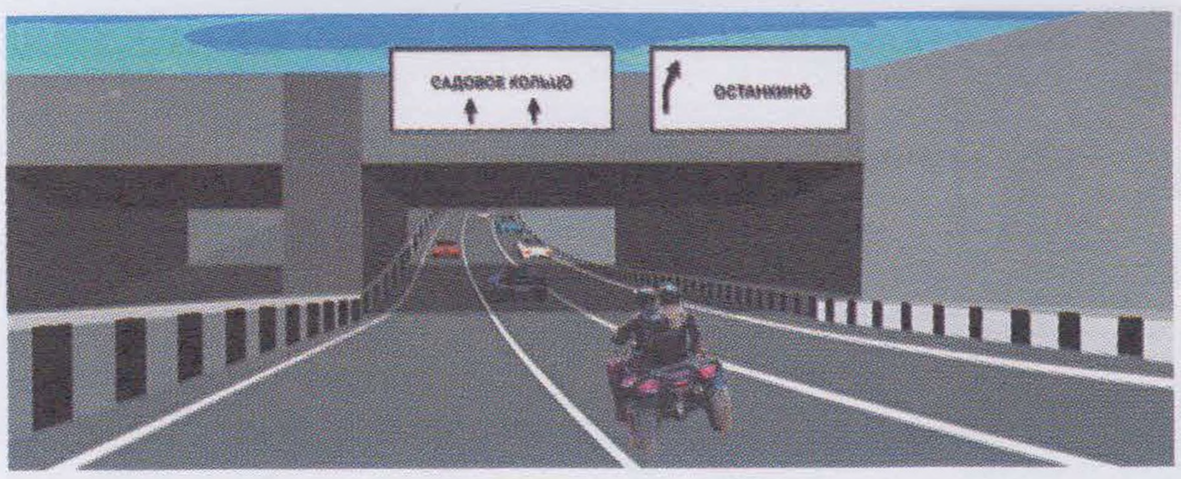

Данная вертикальная разметка:

1. Запрещает стоянку транспортных средств.
2. Запрещает остановку транспортных средств.
3. Обозначает бордюры на опасных участках дорог.

15

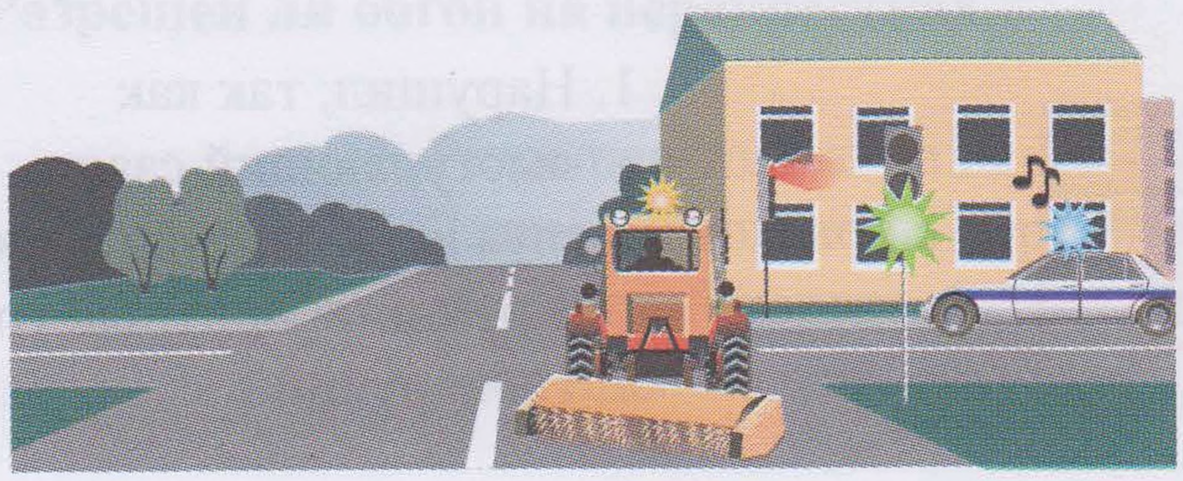

Кто из водителей имеет преимущество в движении?

1. Водитель трактора с включенным проблесковым оранжевым маячком.
2. Водитель легкового автомобиля с включенным проблесковым маячком синего цвета и специальным звуковым сигналом.

16

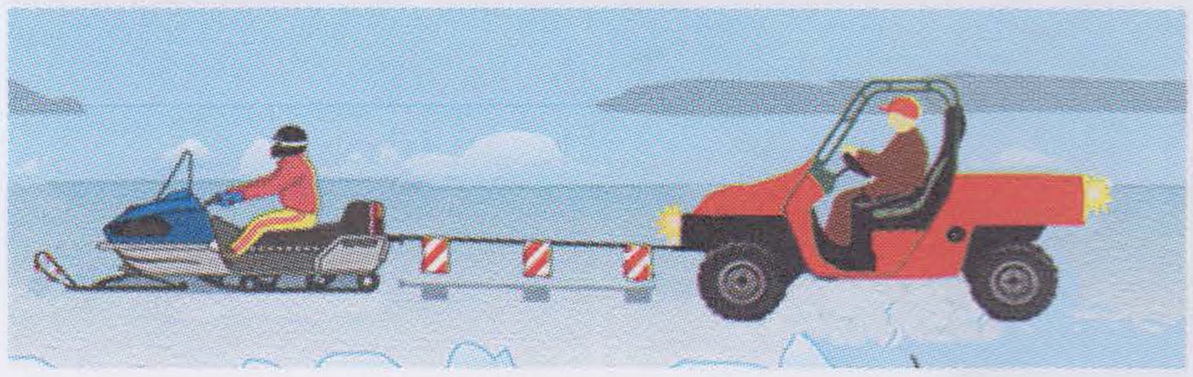

Каким должно быть расстояние между транспортными средствами при буксировке на гибкой сцепке?

1. 2-4 м.
2. 4-6 м.
3. 6-8 м.
4. Не менее 6 м.

17

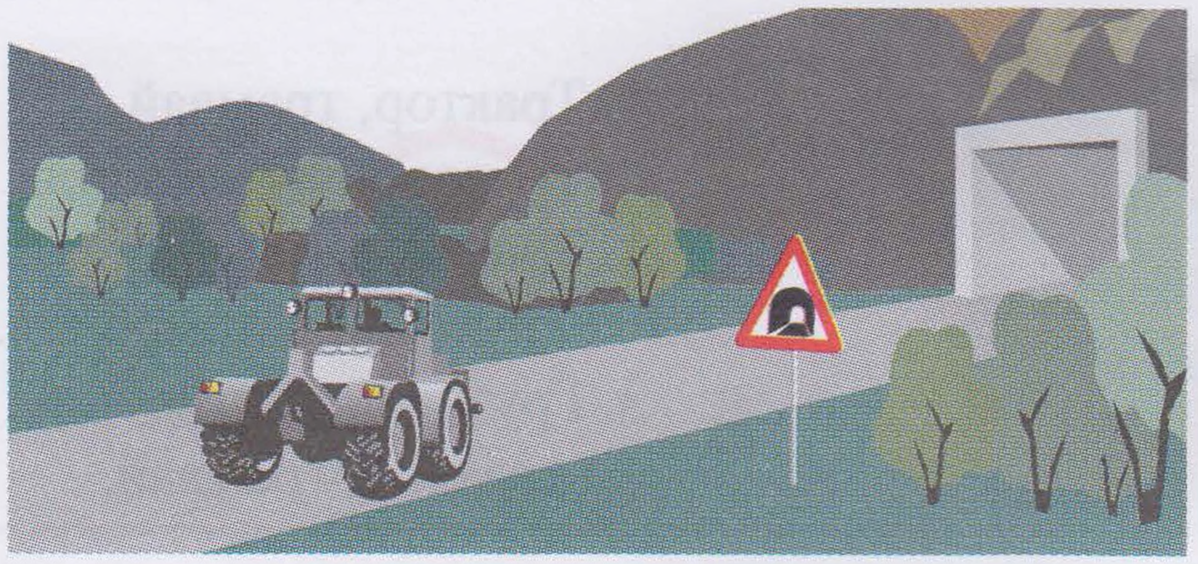

Какие внешние световые приборы должны быть включены при въезде в тоннель?

1. Габаритные огни.
2. Аварийная световая сигнализация.
3. Ближний или дальний свет фар.

18

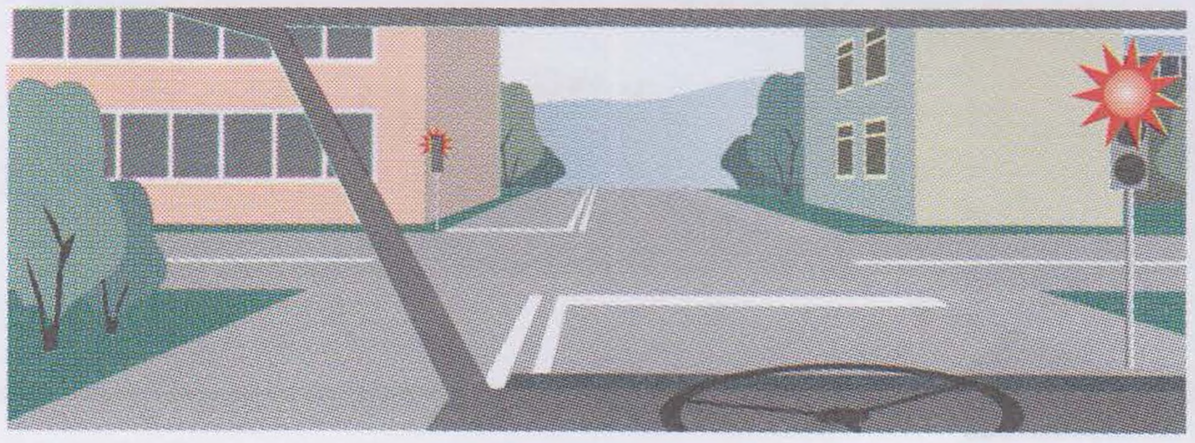

В каком месте должен остановиться водитель при запрещающем сигнале светофора?

1. Перед перекрестком.
2. Перед пересекаемой проезжей частью.
3. Перед стоп-линией.

19

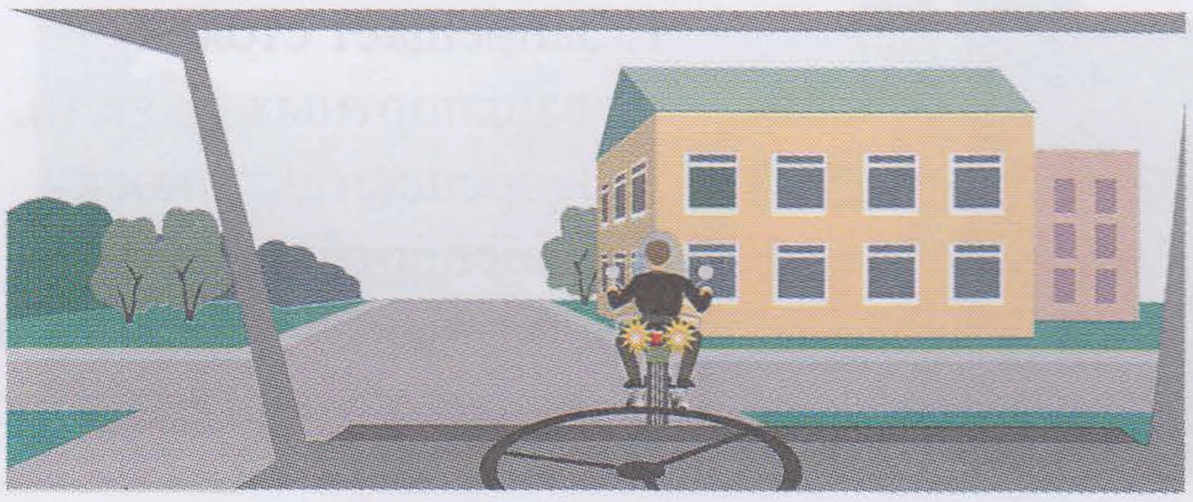

Разрешено ли Вам в данной ситуации обогнать водителя неисправного мотоцикла на перекрестке?

1. Разрешено.
2. Запрещено.

20

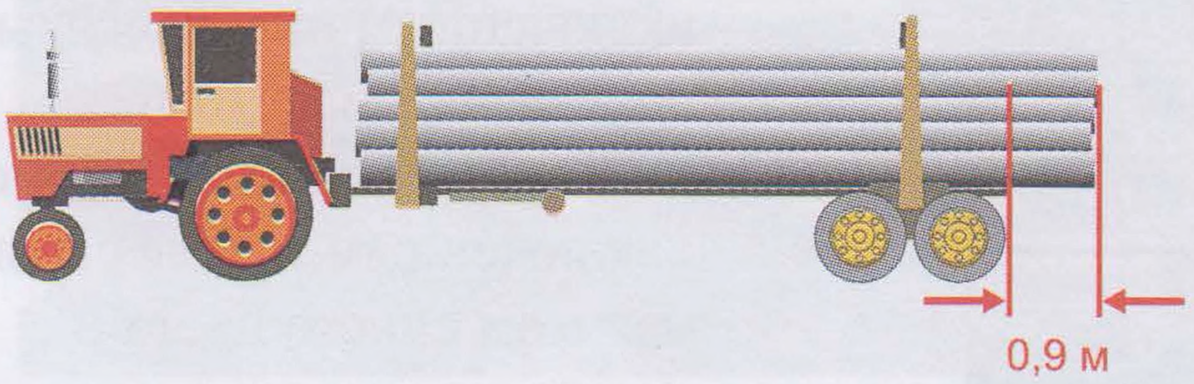

Нарушил ли водитель правила перевозки грузов?

1. Нарушил, так как выступающий сзади груз не обозначен знаком «Крупногабаритный груз».
2. Не нарушил.

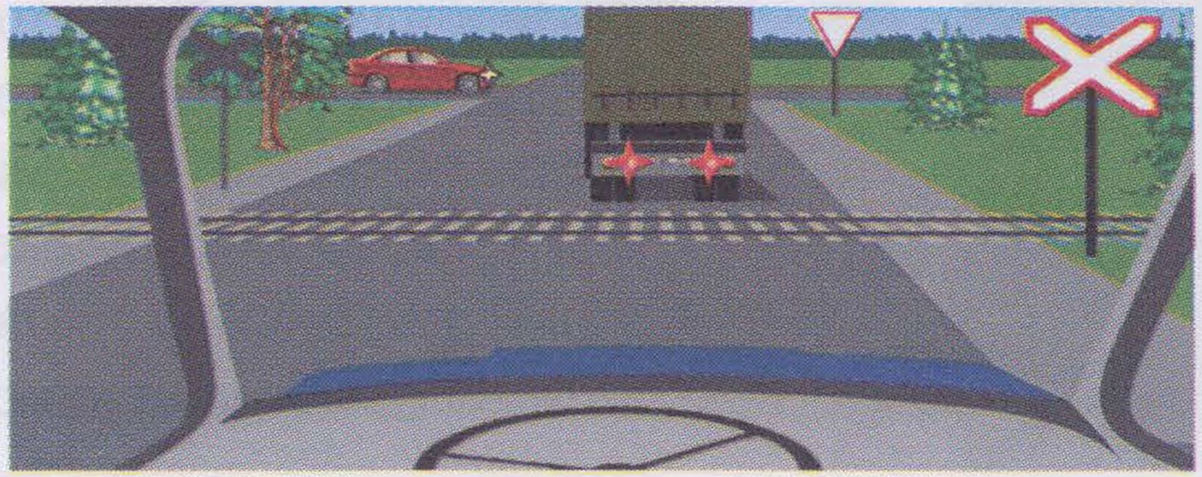

1.Разрешено.
2. Разрешено при отсутствии приближающегося поезда.
3. Запрещено.

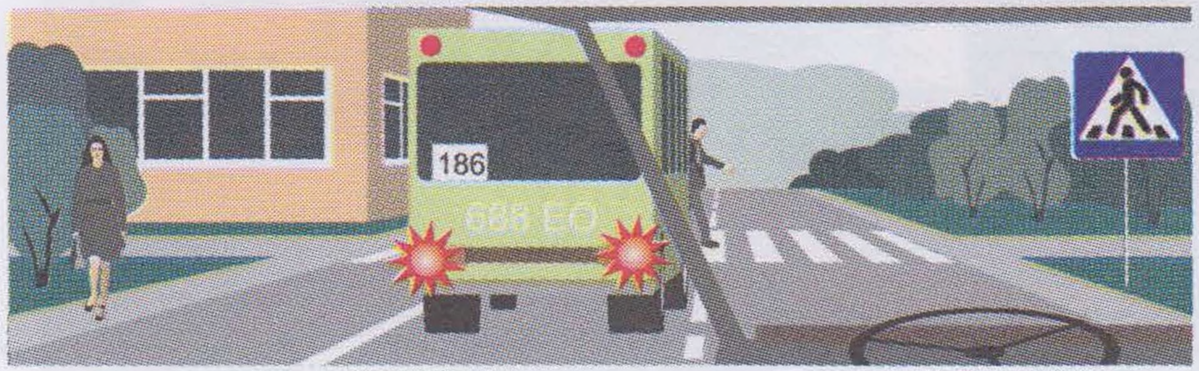

4 Как Вы должны поступить, если идущее впереди транспортное средство замедлило свой ход перед пешеходным переходом?

1. Продолжить движение с прежней скоростью.
2. Убедиться, что перед указанным транспортным средством нет пешеходов, затем продолжить движение.

5 Разрешен ли обгон на перекрестках ?

1. Разрешен только на нерегулируемых перекрестках.
2. Разрешен только на нерегулируемых перекрестках при движении по главной дороге.
3. Запрещен во всех случаях.

1 Первым проедет перекресток:

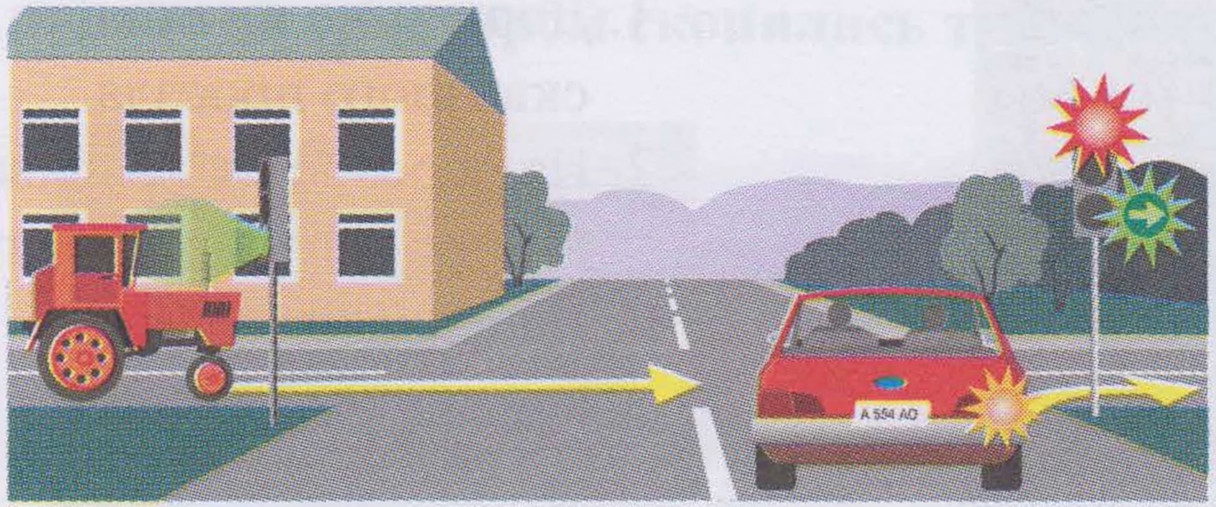

1. Легковой автомобиль.
2. Трактор.

2 Разрешена ли остановка в данном месте?

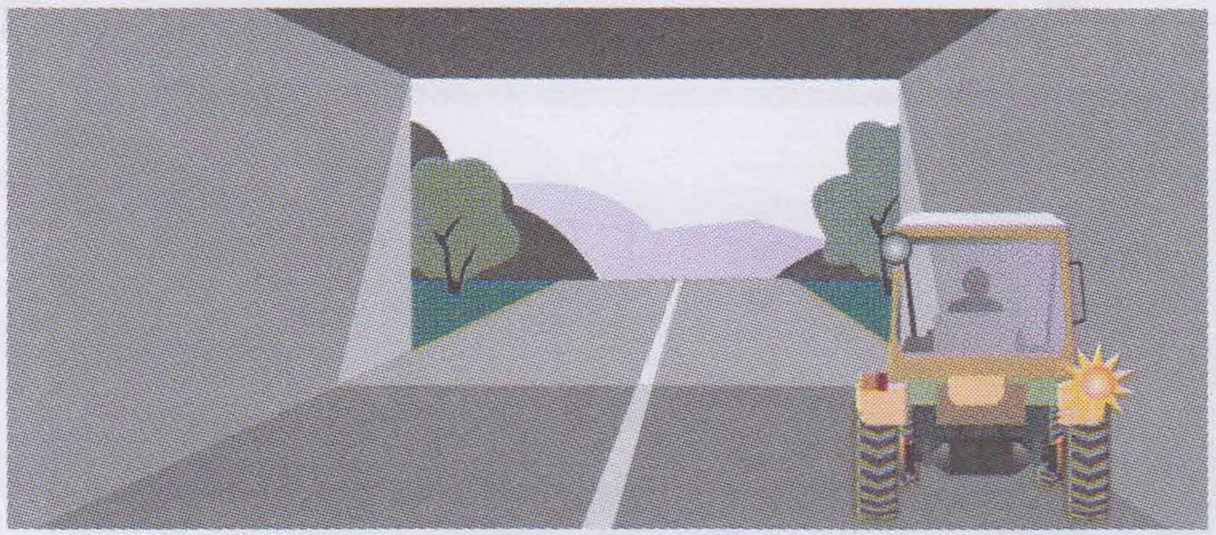

1. Разрешена.
2. Запрещена.

3 Разрешено ли продолжение движения через железнодорожный переезд?

6

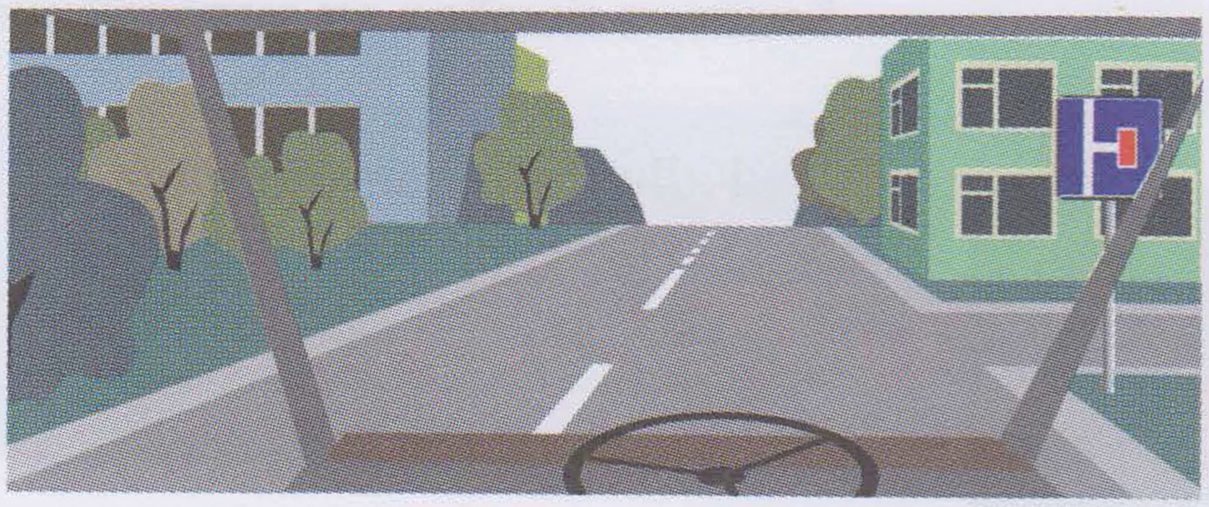

Что означает данный знак?

1. Дорогу, не имеющую сквозного проезда.
2. На перекрестке справа второстепенная дорога.
3. Направление, где движение запрещено.

7

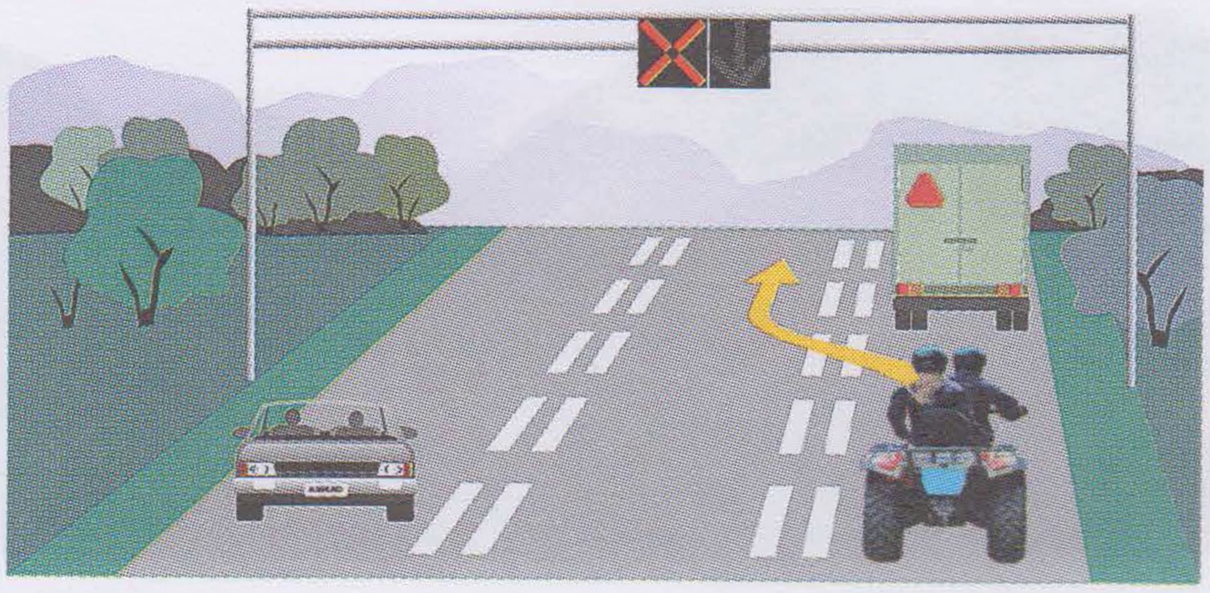

Разрешено ли водителю мотовездехода выехать на реверсивную полосу?

1. Разрешено.
2. Запрещено.

8

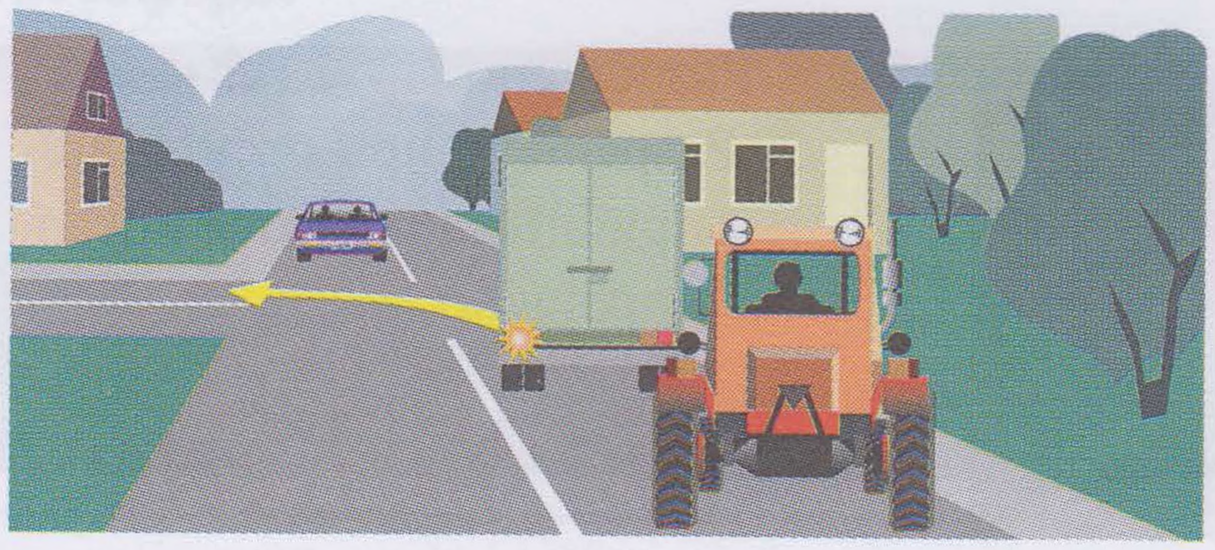

Как должен поступить водитель трактора в данной ситуации?

1. Совершить обгон грузового автомобиля с правой стороны.
2. Подождать пока грузовой автомобиль совершит маневр, затем продолжить движение.
3. Совершить обгон грузового автомобиля с левой стороны.

9

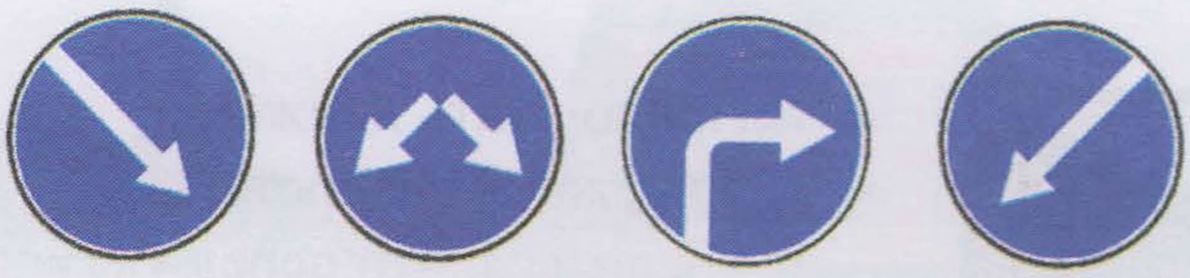

Какой знак разрешает объезд препятствия только справа?

A B C D

1. A.
2. A и B.
3. C.
4. D.

10

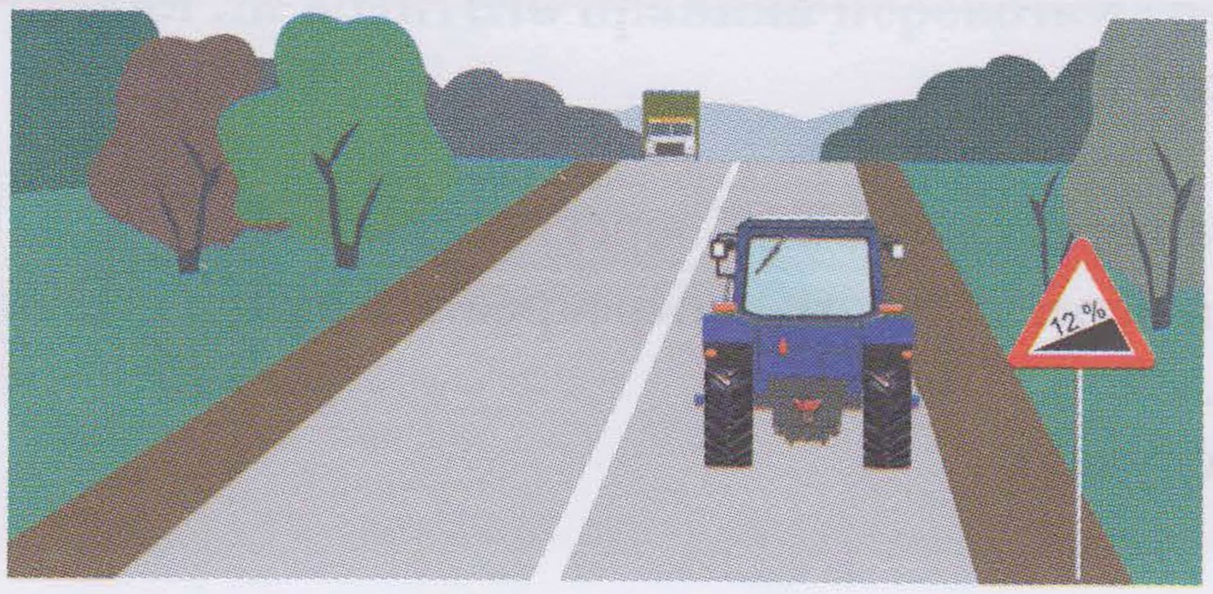

В каких местах запрещена остановка транспортных средств?

1. На обочине дороги вблизи подъема.
2. На обочине дороги при крутом спуске или подъеме.
3. На проезжей части вблизи выпуклых переломов дороги при видимости менее 100 м хотя бы в одном направлении.

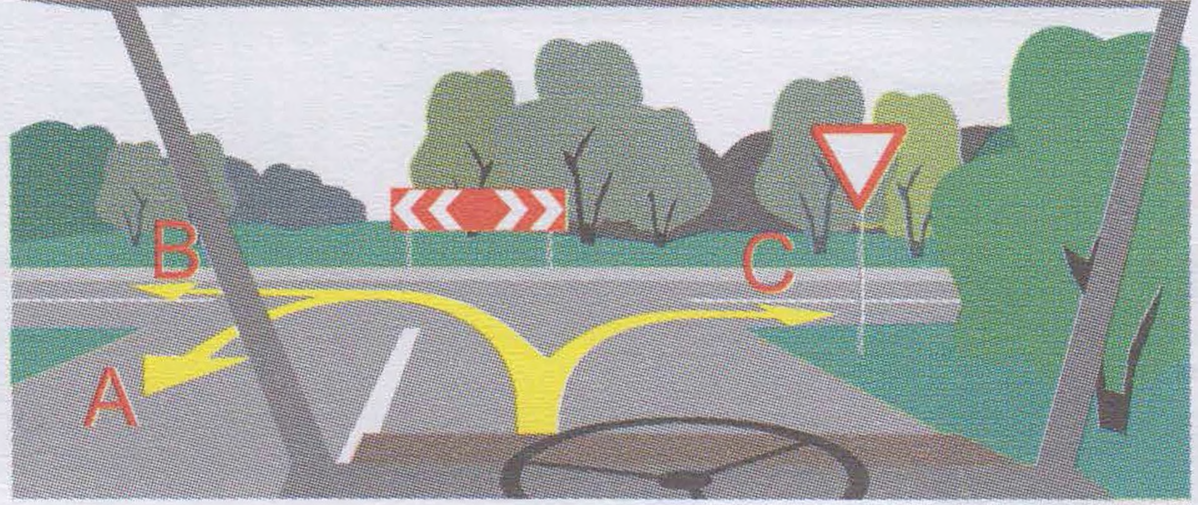

1. A.
2. B.
3. C.
4. A и B.
5. В любых.

14

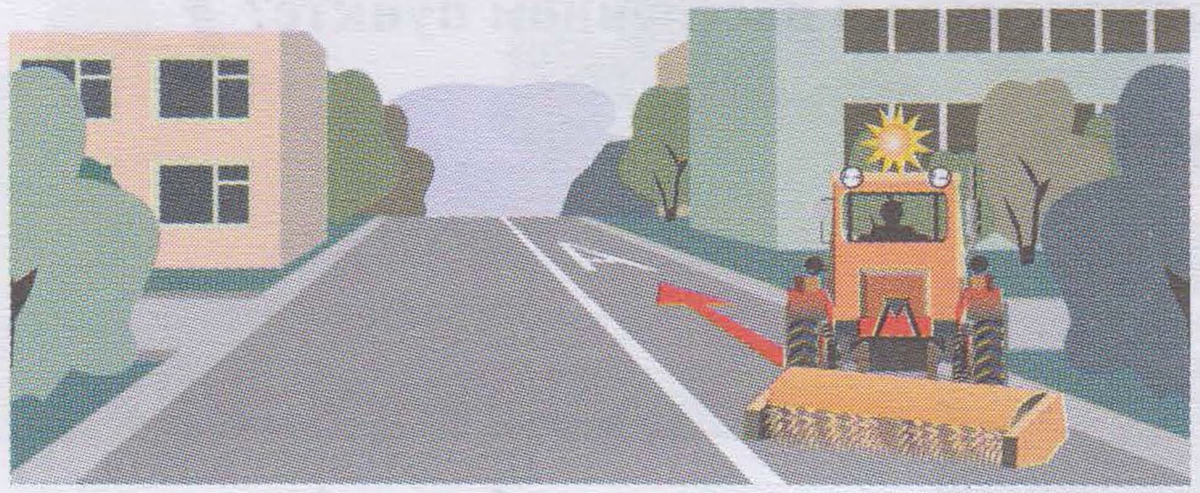

Разрешено ли водителю трактора продолжить движение по данной полосе при выполнении уборочных работ?

1. Разрешено.
2. Запрещено.

15 **Значения каких дорожных знаков отменяются сигналами светофора?**

1. Знаков приоритета.
2. Запрещающих знаков.
3. Предписывающих знаков.
4. Всех перечисленных.

11

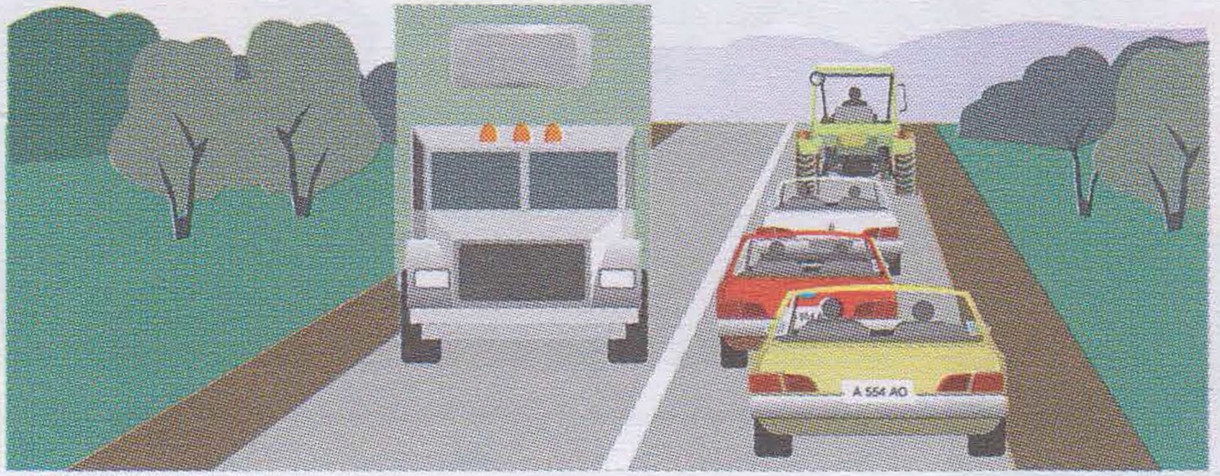

Как должен поступить водитель трактора, если при движении вне населенного пункта за трактором скопились транспортные средства?

1. Продолжить движение.
2. Принять как можно правее, а при необходимости остановиться и пропустить скопившиеся транспортные средства.

12

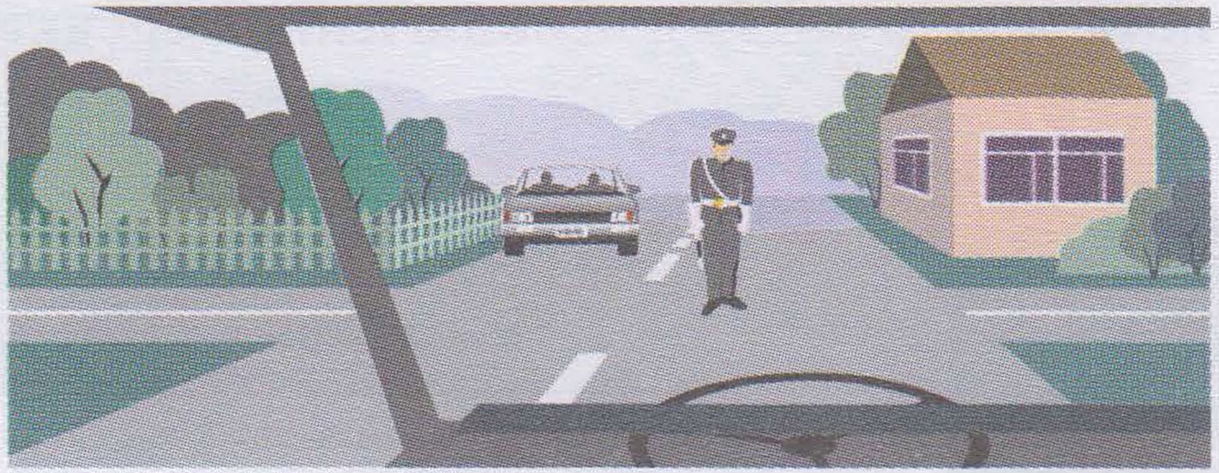

Разрешено ли продолжить движение?

1. Разрешено прямо и направо.
2. Разрешено в любом направлении.
3. Запрещено.

13 **В каких направлениях разрешено продолжить движение?**

16

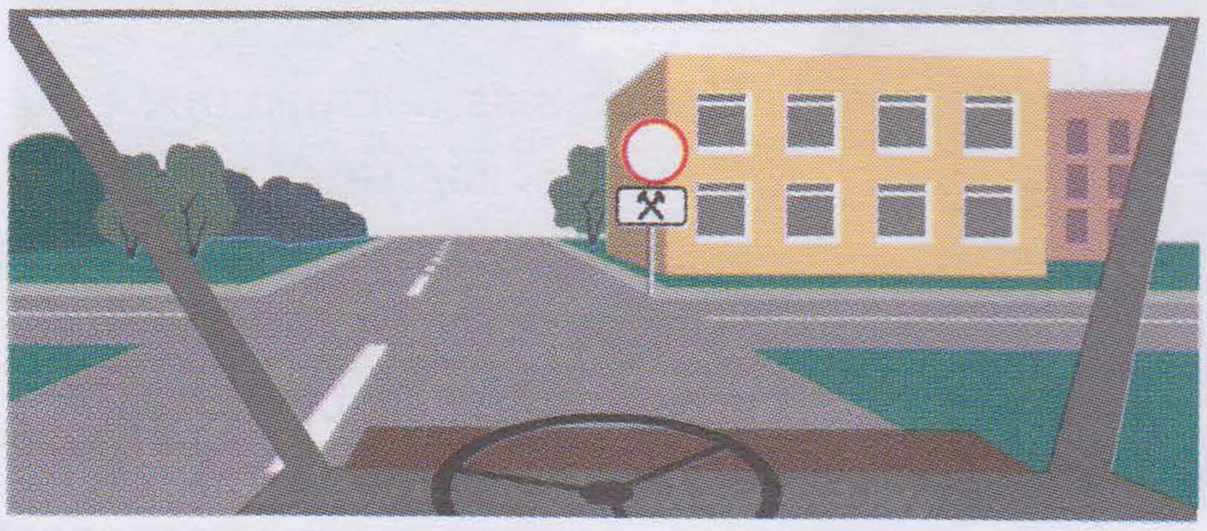

Разрешено ли продолжить движение через перекресток прямо, если Вы не живете и не работаете в зоне действия данного знака?

1. Разрешено.
2. Запрещено.
3. Разрешено в субботние, воскресные и праздничные дни.

17

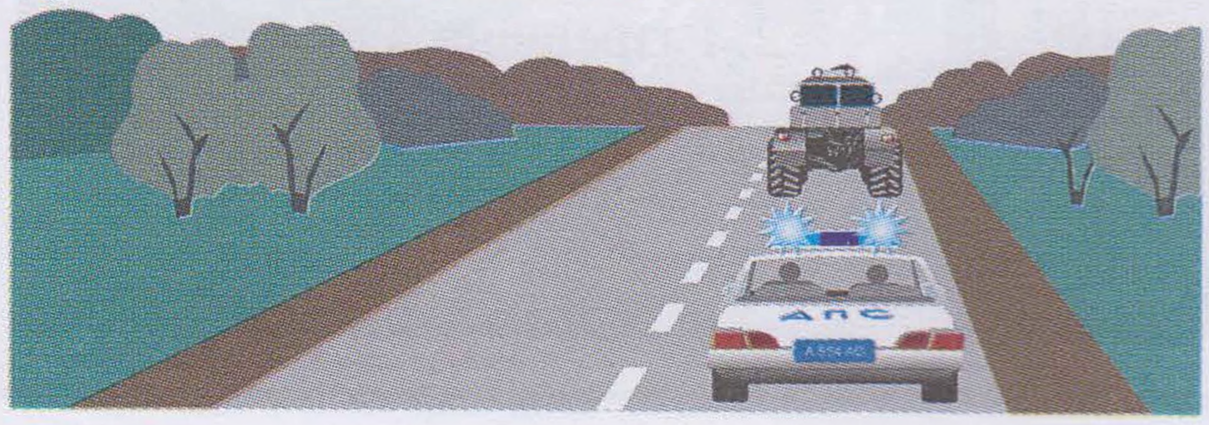

Должен ли водитель транспортного средства уступить дорогу автомобилю с включенным проблесковым маячком синего цвета и невключенной специальной звуковой сигнализацией?

1. Должен.
2. Не должен.

18

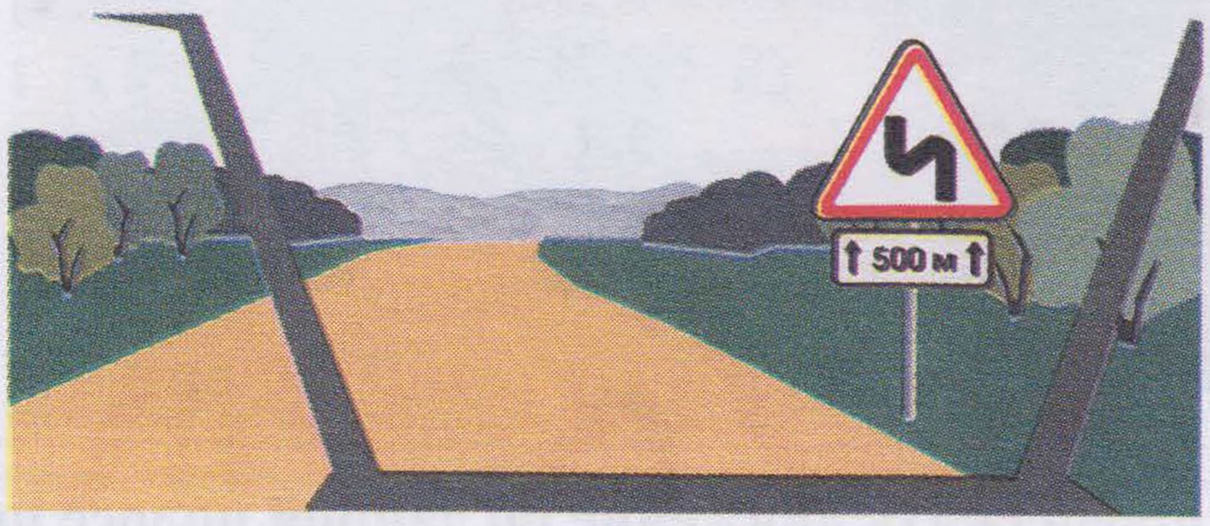

Что обозначают знаки?

1. Через 500 м – опасные повороты.
2. Через 150-300 м – участок дороги с опасными поворотами протяженностью 500 м.

19

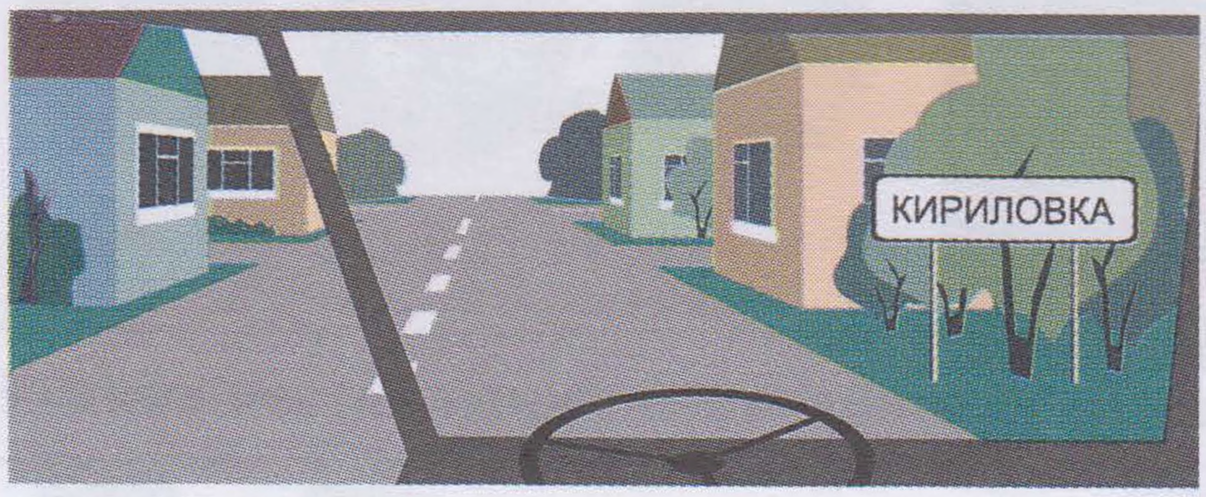

Разрешена ли Вам подача звукового сигнала в населенном пункте?

1. Разрешена.
2. Запрещена.
3. Разрешена для предотвращения ДТП.

20 **Должны ли водители движущихся транспортных средств в светлое время суток включать фары ближнего света?**

1. Не должны.
2. Должны.
3. Должны в населенных пунктах.

1

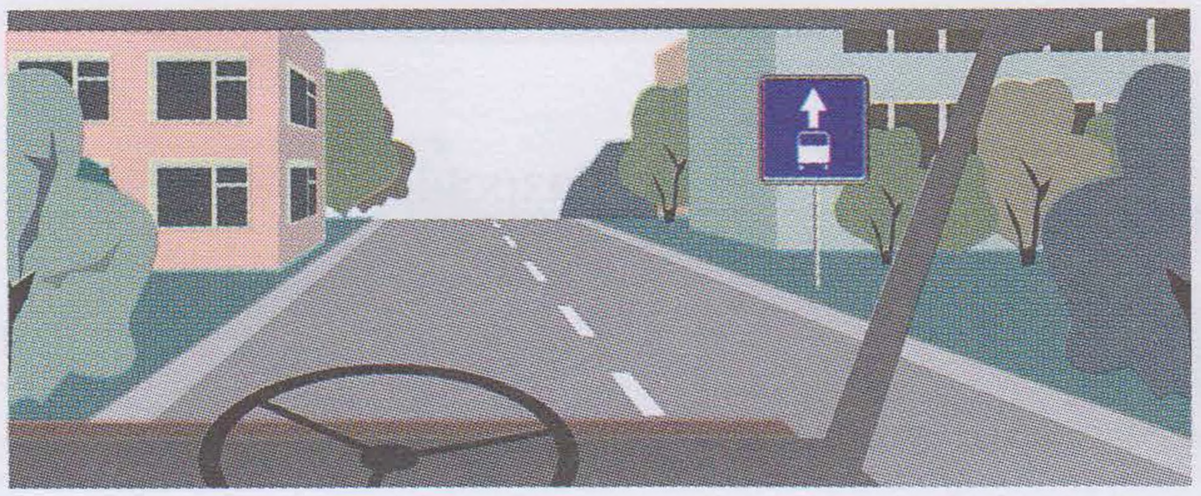

Разрешается ли останавливаться на полосе, обозначенной этим знаком?

1. Разрешается.
2. Запрещается.
3. Разрешается для посадки и высадки пассажиров, если это не создаст помех маршрутным транспортным средствам.

2

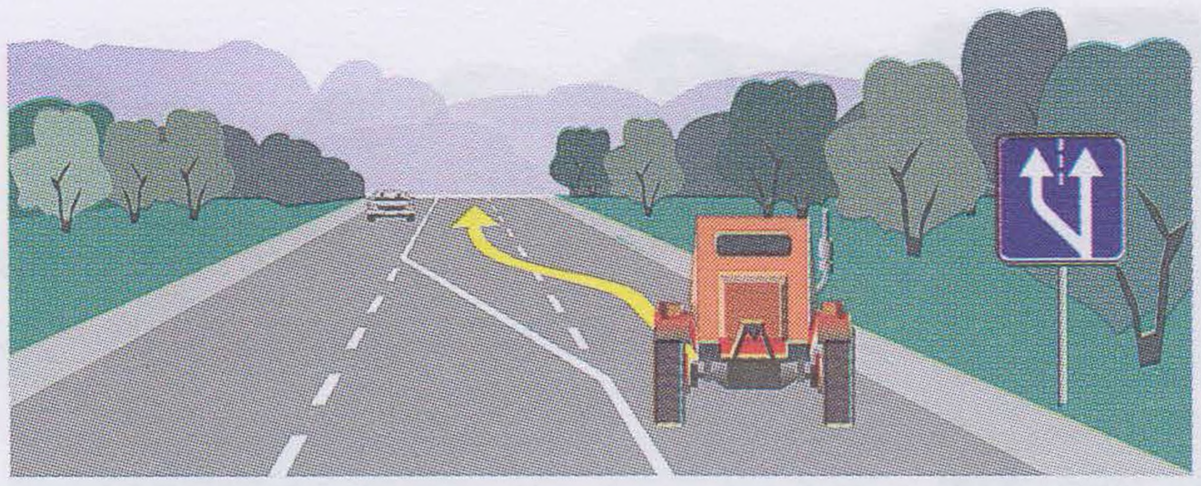

Разрешено ли Вам продолжить движение по второй полосе?

1. Разрешено.
2. Запрещено.
3. Разрешено при скорости движения более 40 км/ч.

3

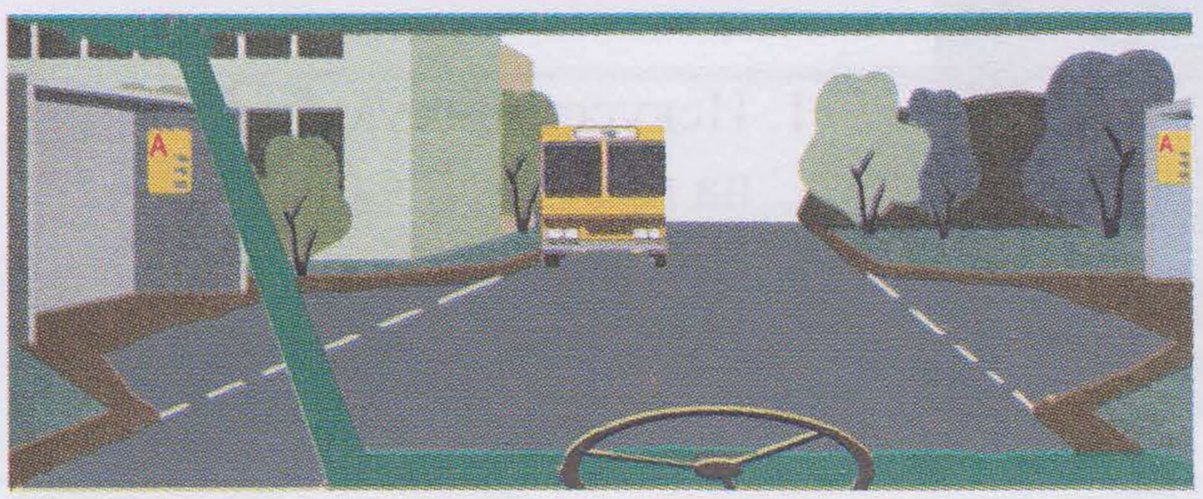

Какие маневры запрещено выполнять в местах остановок маршрутных транспортных средств?

1. Разворот.
2. Движение задним ходом.
3. Останавливаться, если при этом будут созданы помехи маршрутным транспортным средствам.
4. Все перечисленные маневры.

4

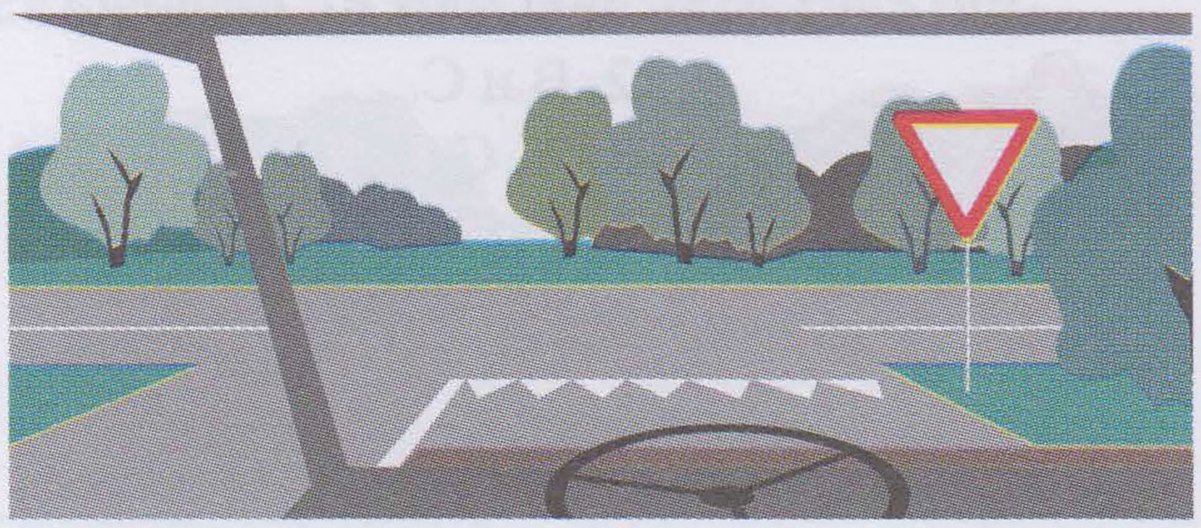

Что обозначает данная линия разметки?

1. Стоп-линия.
2. Указывает место, где водитель должен при необходимости остановиться, уступая дорогу транспортным средствам, движущимся по пересекаемой дороге.

5

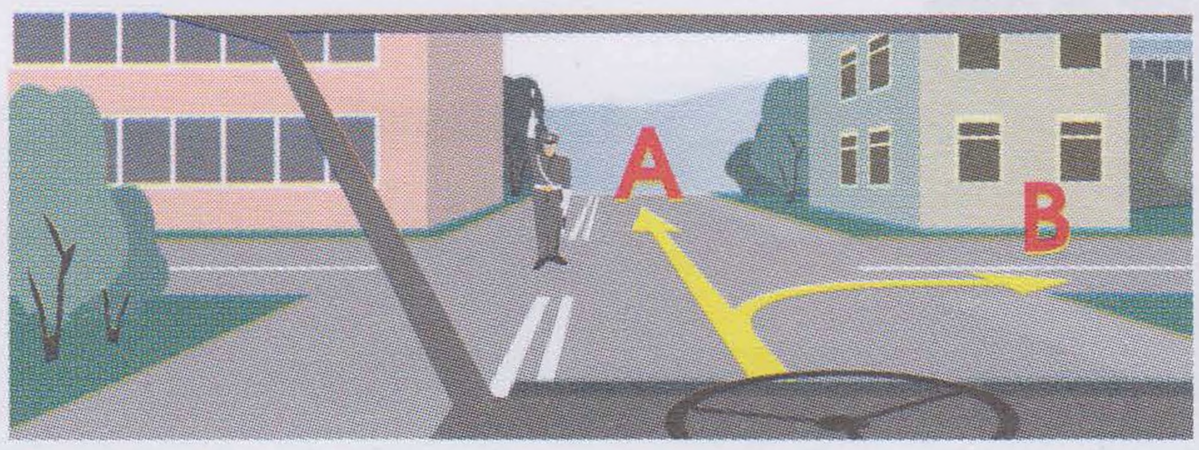

В каких направлениях разрешено продолжить движение?

1. А и В.
2. А.
3. Запрещено во всех направлениях.

6

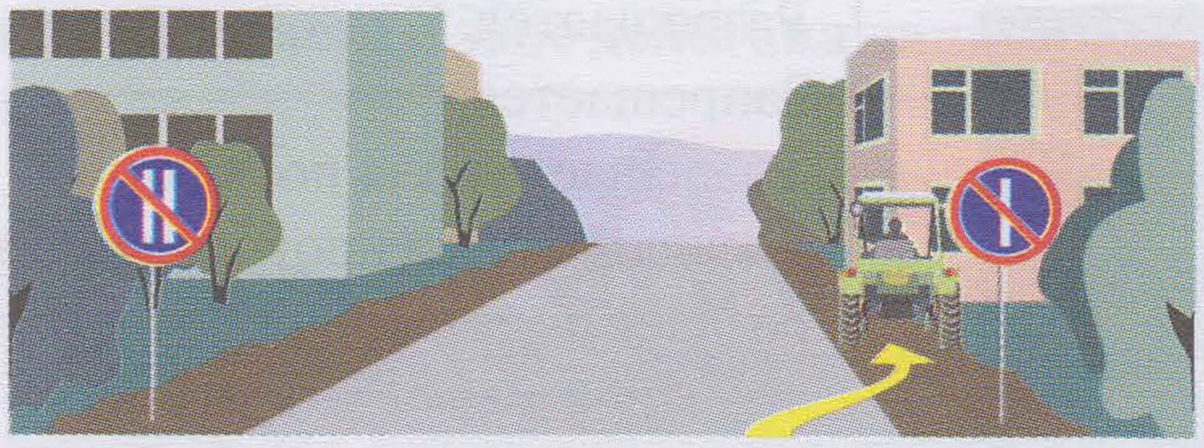

Разрешена ли стоянка в данном месте по нечетным числам?

1. Разрешена.
2. Запрещена.
3. Разрешена с 19 до 21 ч.

7

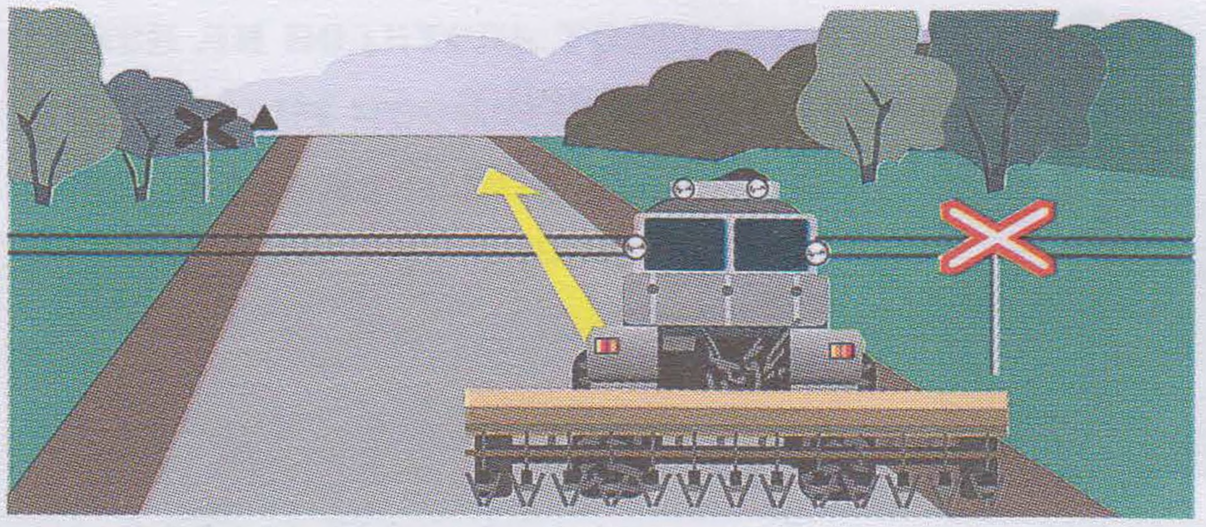

Разрешено ли водителю транспортного средства проехать через железнодорожный переезд, если навесное оборудование не фиксируется в транспортном положении?

1. Разрешено.
2. Запрещено.
3. Разрешено, если навесное оборудование не повредит переезд.

8

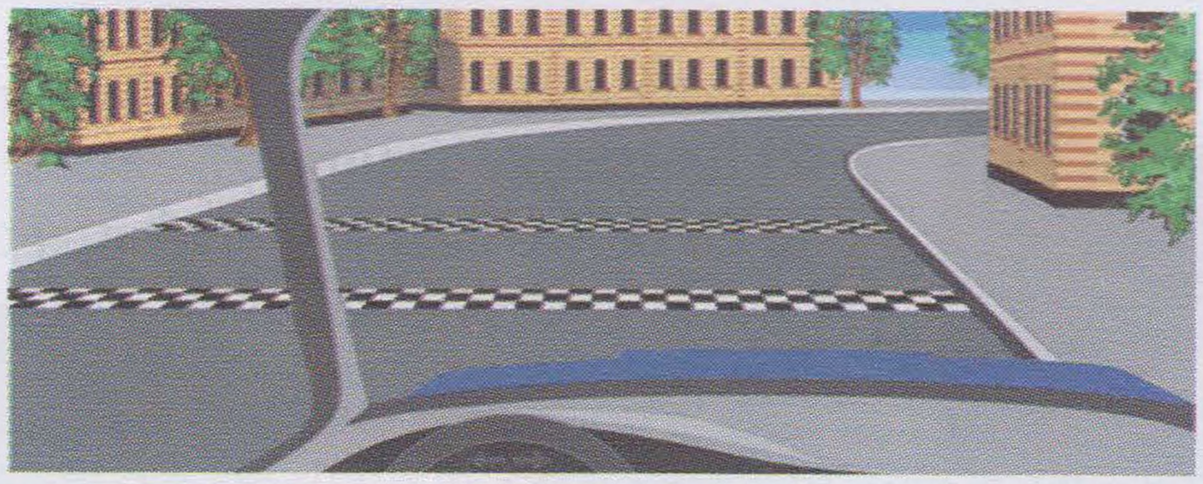

Что обозначает данная линия разметки?

1. Искусственную неровность на проезжей части.
2. Подземный пешеходный переход.
3. Велосипедную дорожку.

9

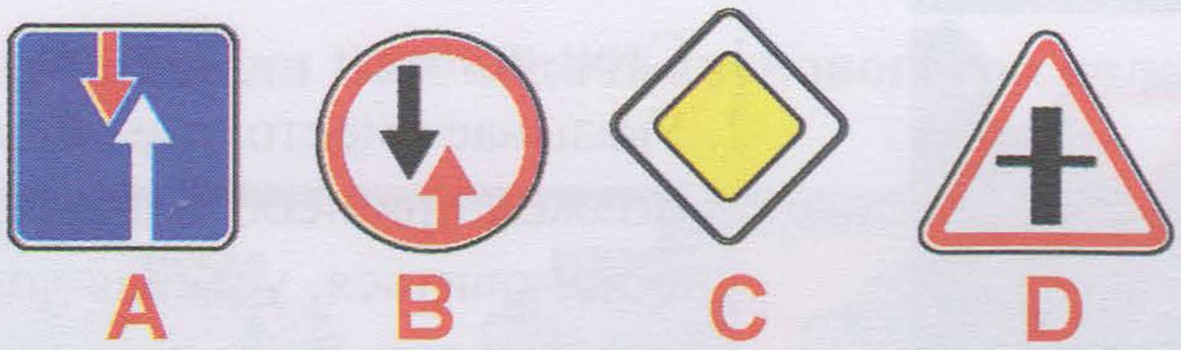

Какой из знаков предоставляет водителю преимущество перед встречным движением?

1. D.
2. B и C.
3. A, C и D.
4. A.
5. Все знаки.

10

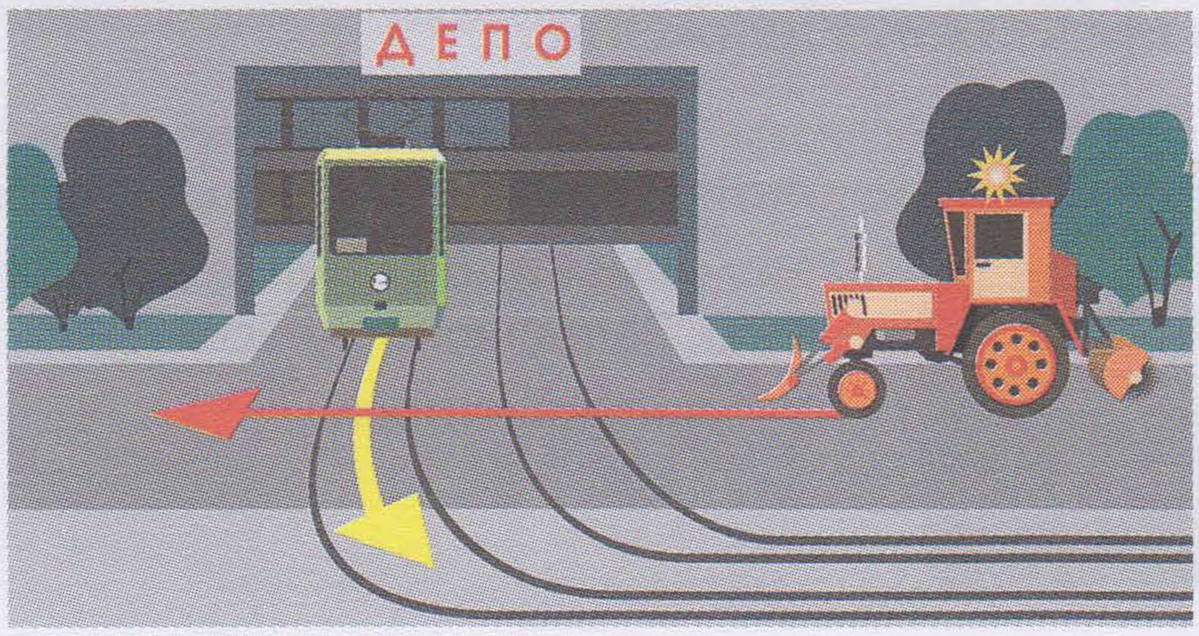

Какое транспортное средство проедет первым?

1. Трамвай.
2. Трактор.

11

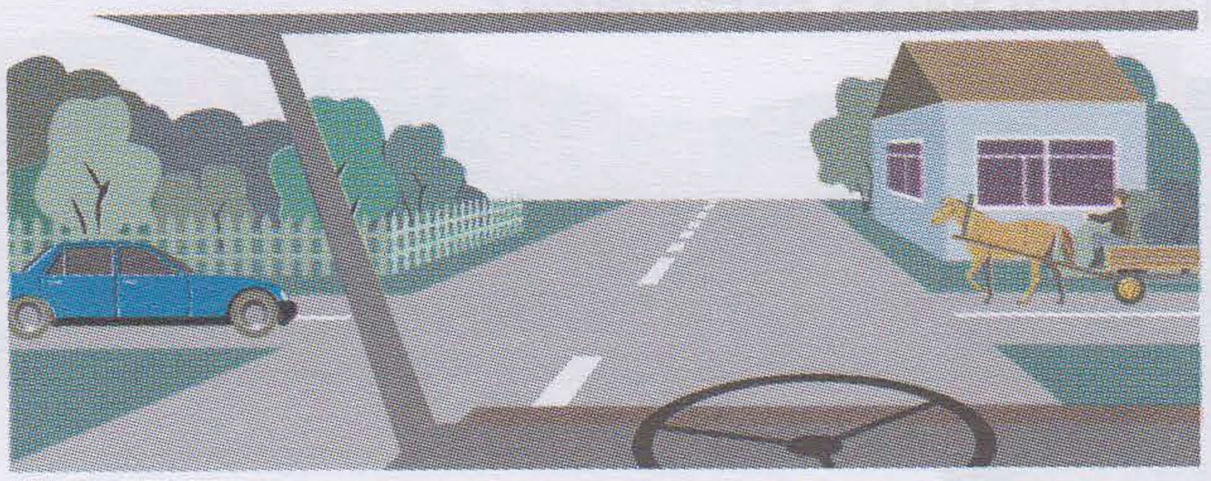

При движении прямо Вы обязаны уступить дорогу:

1. Легковому автомобию.
2. Гужевой повозке.
3. Всем транспортным средствам.

12

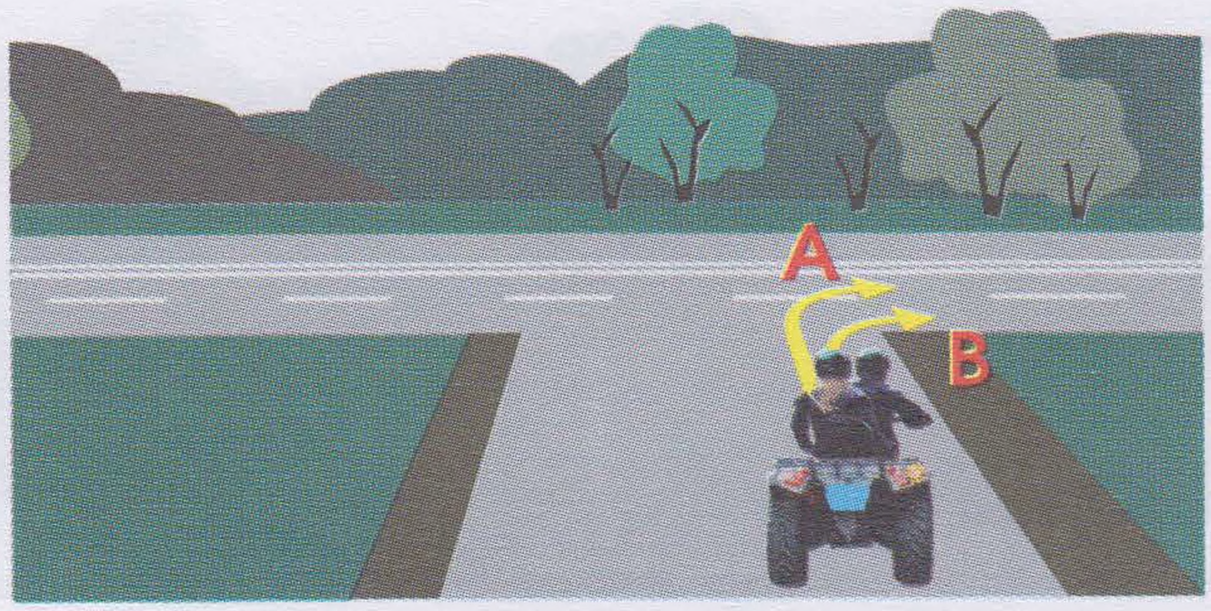

По какой траектории водитель может совершить поворот направо?

1. А.
2. В.
3. По любой.

13

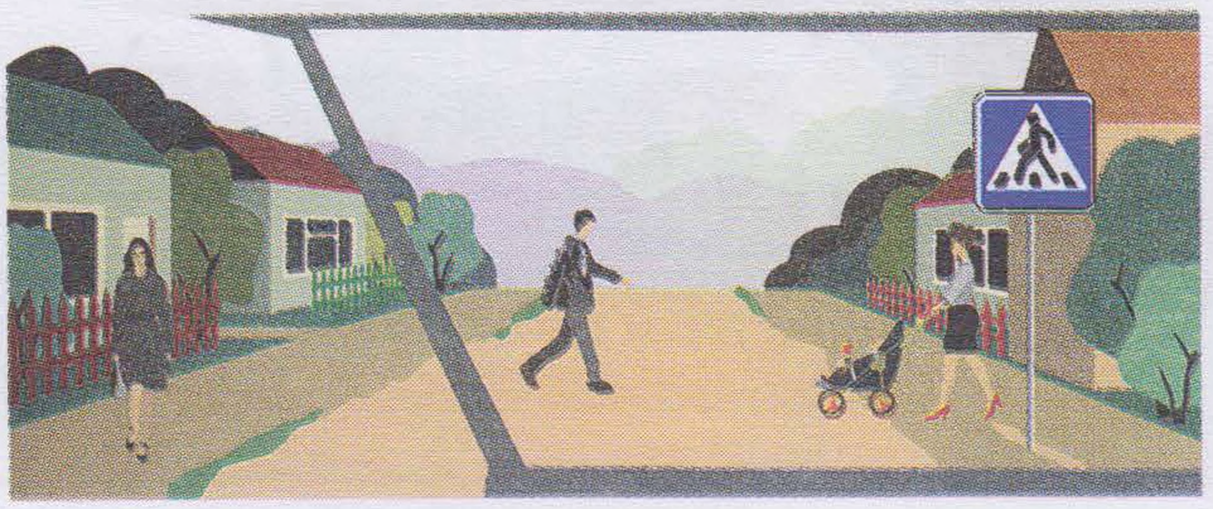

Как Вы должны поступить в данном случае?

1. Продолжить движение, посигналив пешеходам.
2. Уступить дорогу пешеходам.

14

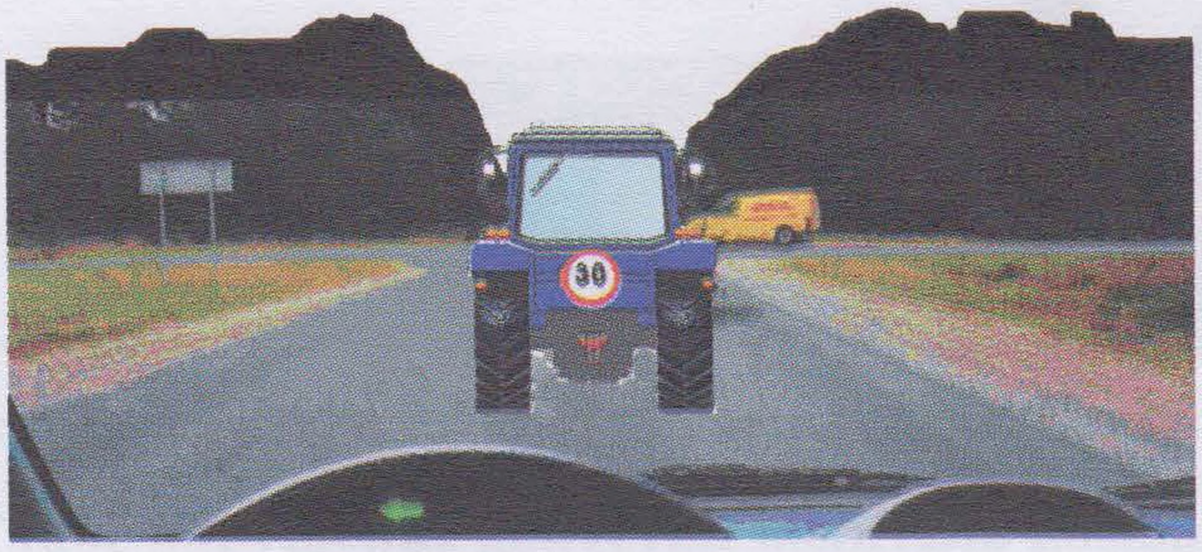

Разрешено ли Вам обогнать трактор?

1. Разрешено.
2. Запрещено.

15

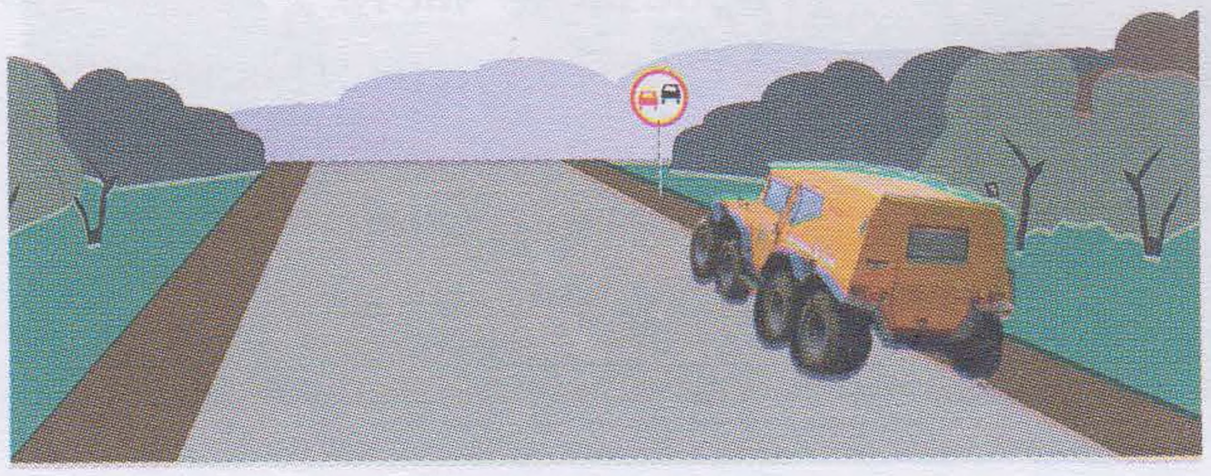

Разрешено ли водителю транспортного средства останавливаться перед знаком?

1. Разрешено.
2. Запрещено.
3. Разрешено при условии, что он не закроет знак от других водителей.

16

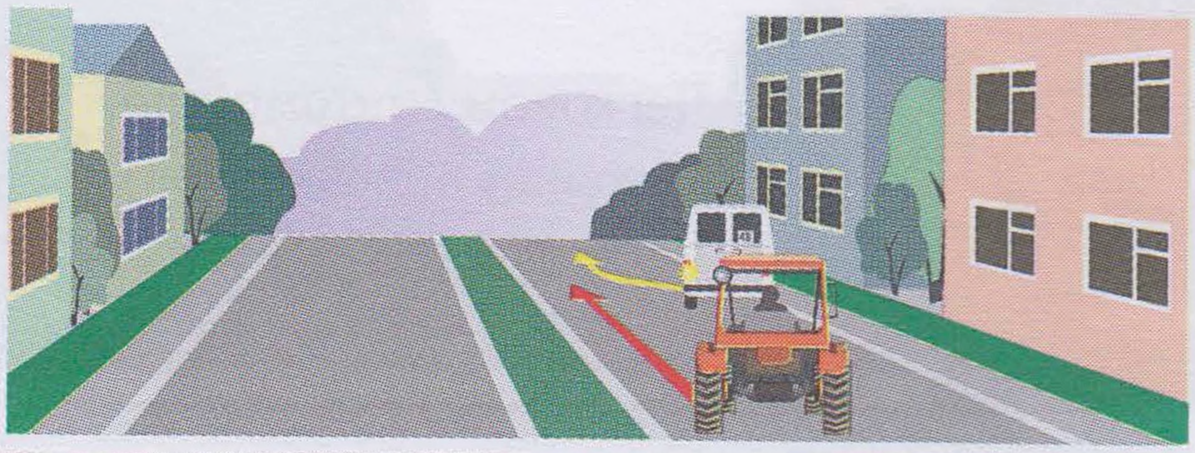

Должен ли водитель трактора уступить дорогу маршрутному такси, начинающему движение от тротуара вне обозначенного места остановки?

1. Должен.
2. Не должен.

17

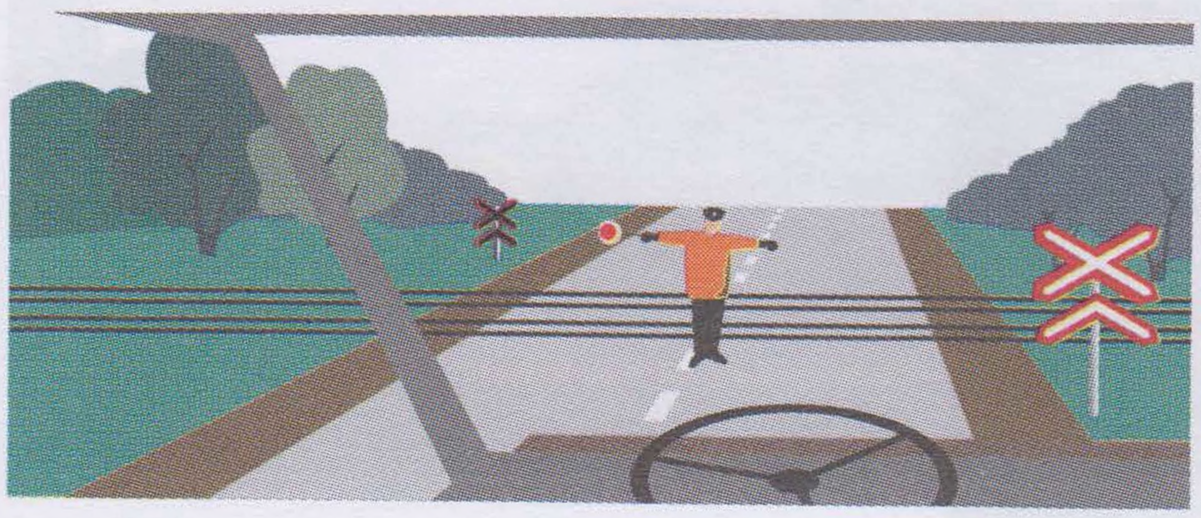

Разрешено ли Вам продолжить движение?

1. Разрешено.
2. Запрещено.

18

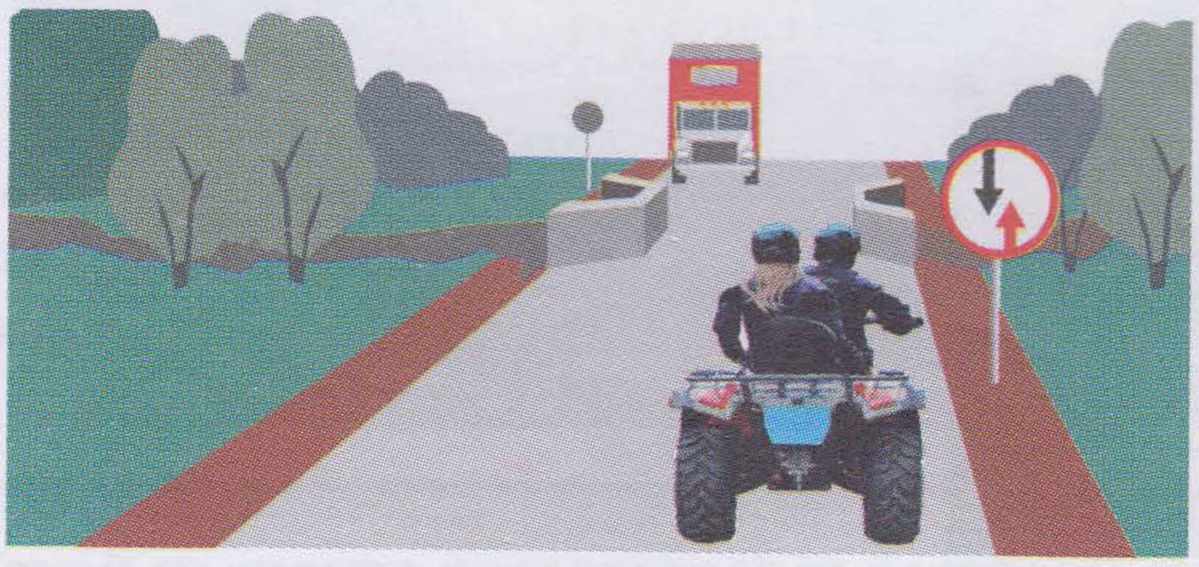

Как должен поступить в данной ситуации водитель самоходной машины?

1. Проехать первым.
2. Пропустить грузовой автомобиль.

19

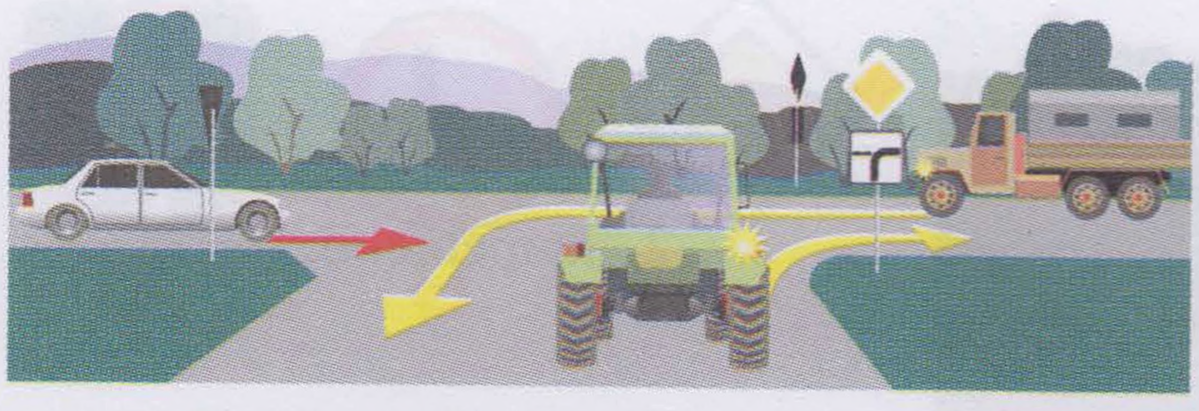

Последним перекресток проедет:

1. Легковой автомобиль.
2. Грузовой автомобиль.
3. Трактор.

20

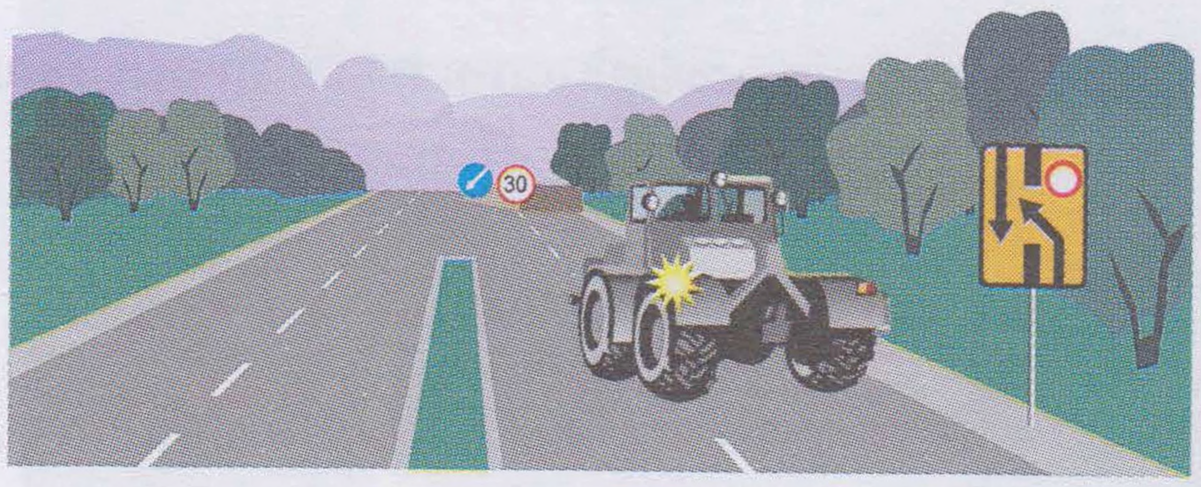

Что обозначает данный знак?

1. Предварительный указатель перестроения на другую проезжую часть.
2. Указатель перестроения на другую полосу движения.
3. Предварительный указатель перестроения на другую дорогу.